StepOne KidS

学習塾ステップワン オリジナル教材　幼児向けシリーズ

無料サンプル
ダイジェスト版

分野別くりかえし

異数発見

この教材は
「分野別くりかえし　異数発見」から
一部を抜き出したものです。

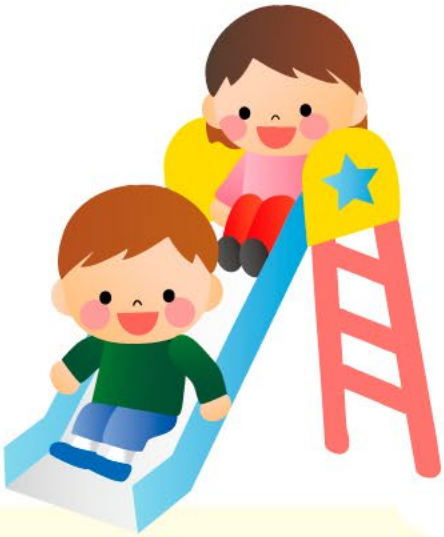

・教材の購入はこちら・

のびラボ！

https://www.nobilabo.com

ステップワン
StepOne

※当教材データの複製、配布、譲渡、転売等を禁じます。
※当教材の記載内容の一切について無断転載や複写、引用等を禁じます。

ⓒ2023 Step One All Rights Reserved.

問題 1

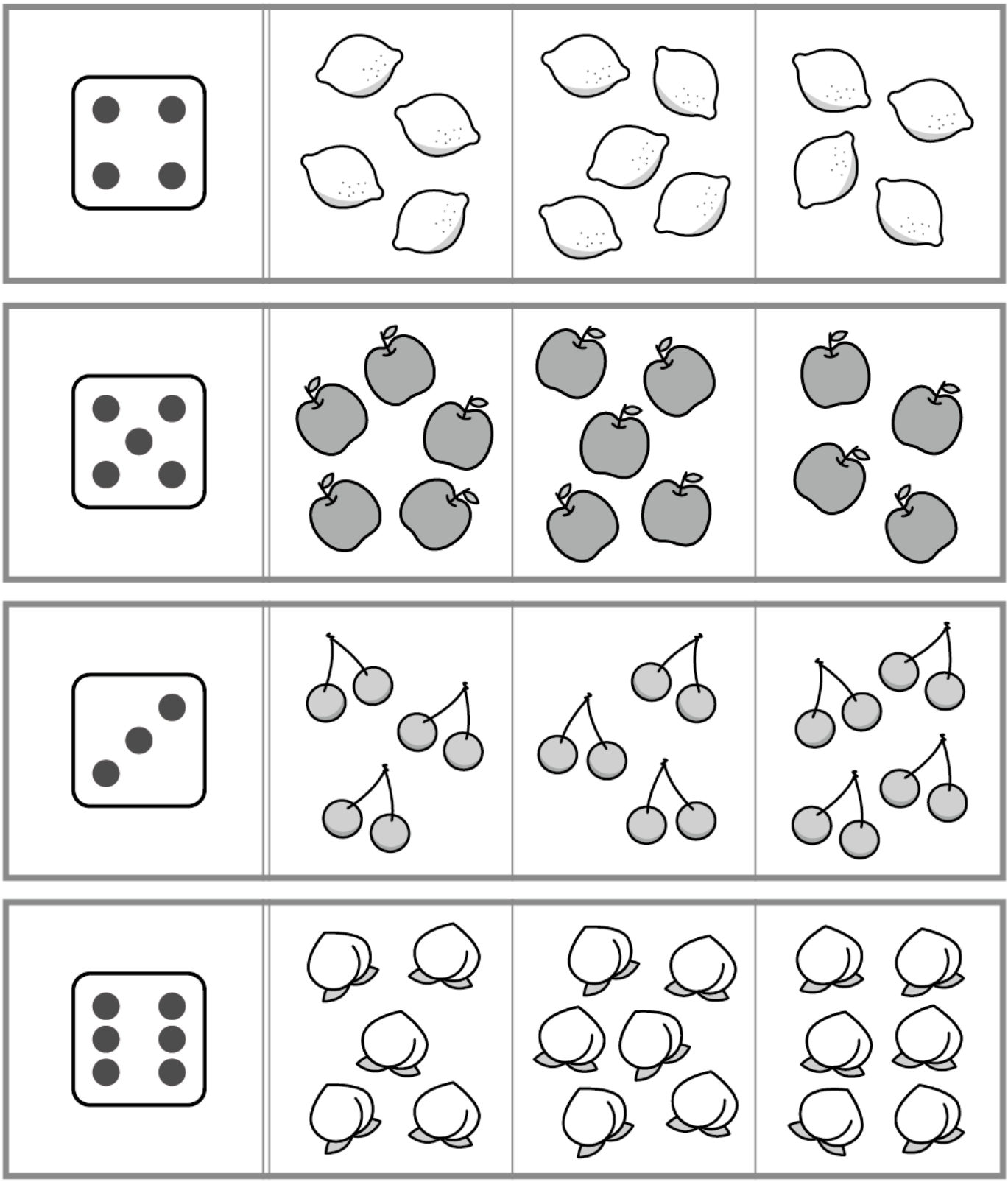

分野別くりかえし
異数発見・SAMPLE

左はしにあるさいころの目の数と、ちがう数の絵はどれですか。
右から見つけて絵の上に◯をかきましょう。

問題 2

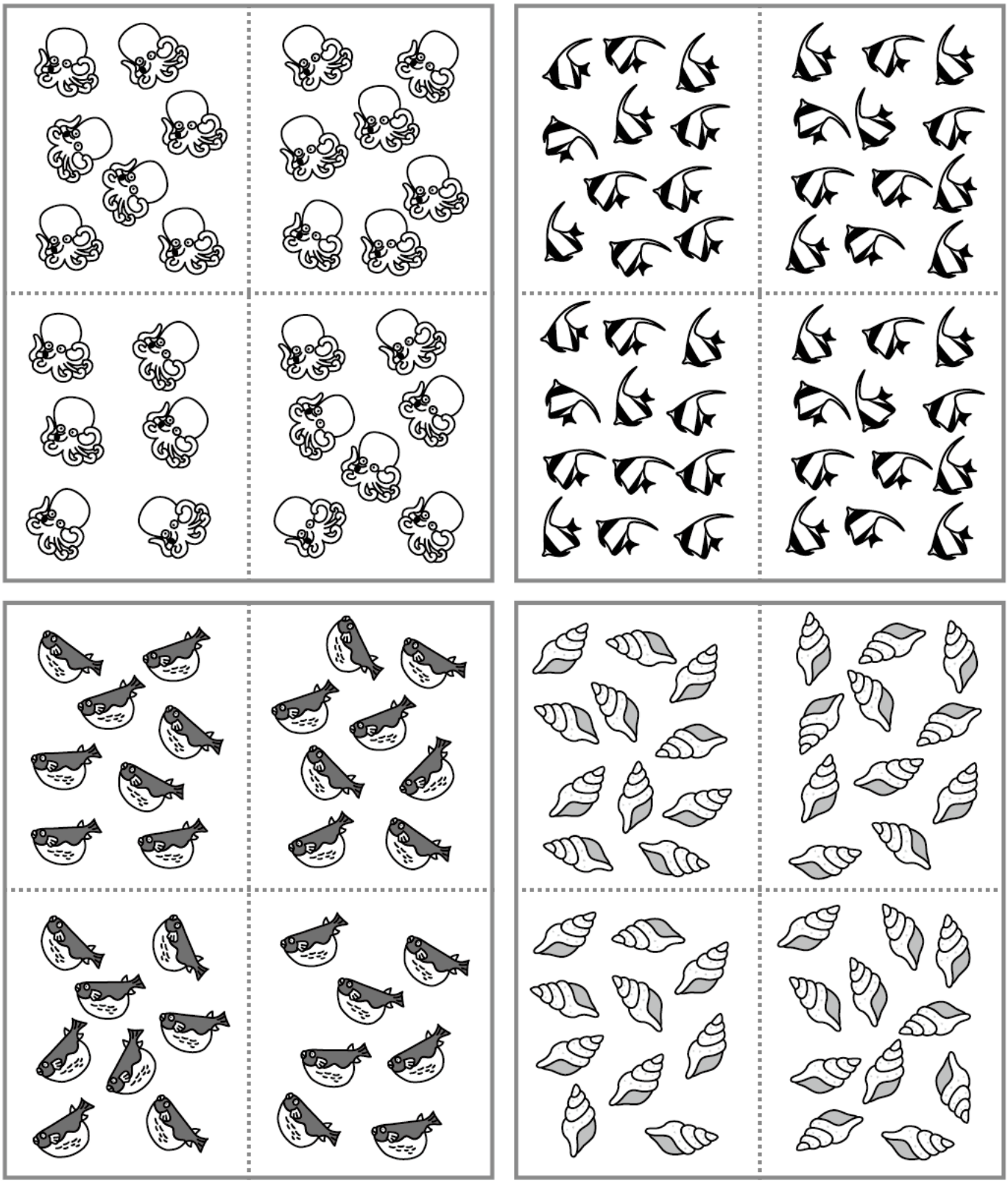

分野別くりかえし
異数発見・SAMPLE

同じ生き物が描かれた４つの絵のうち、ひとつだけ数がちがう絵があります。
それぞれ見つけて、絵の上に◯をかきましょう。

問題 3

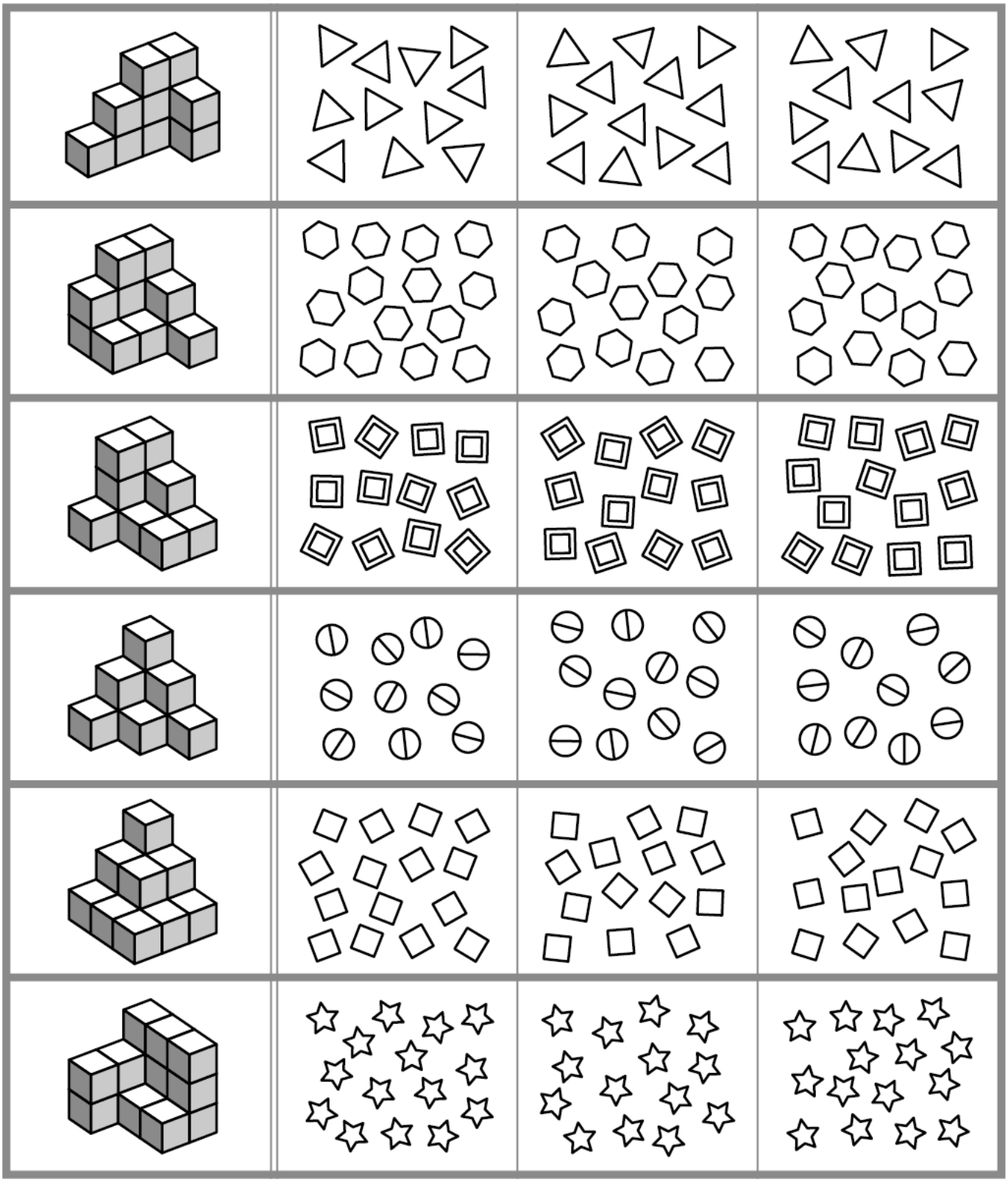

分野別くりかえし
異数発見・SAMPLE

左はしにある積み木の数と、ちがう数の絵はどれですか。
右から見つけて、絵の上に◯をかきましょう。

問題 1

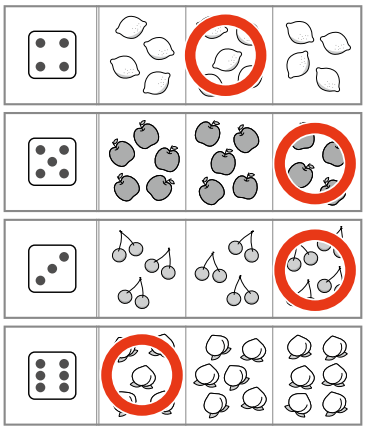

問題 2

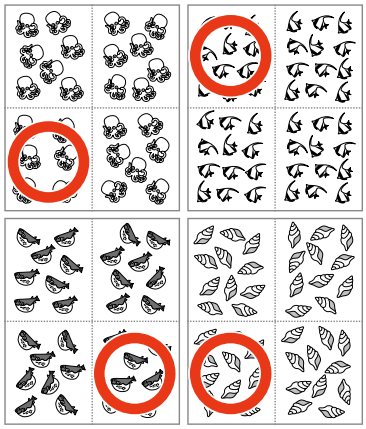

問題 3

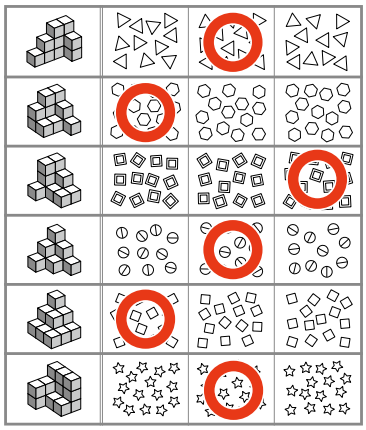

※解答例は簡略表記のため、
わかりやすく大きめに表記しています。

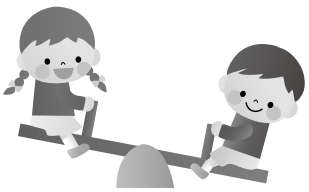

もっとやろう!
製品版のご購入はこちら
のびラボ!
https://www.nobilabo.com