StepOne KidS

学習塾ステップワン オリジナル教材 幼児向けシリーズ

無料サンプル
ダイジェスト版

分野別くりかえし

重さくらべ

この教材は
「分野別くりかえし　重さくらべ」シリーズから
一部を抜き出したものです。

［収録教材］

- 問題 1 ～ 3 …… Step.1
- 問題 4 ～ 6 …… Step.2
- 問題 7 ～ 9 …… Step.3

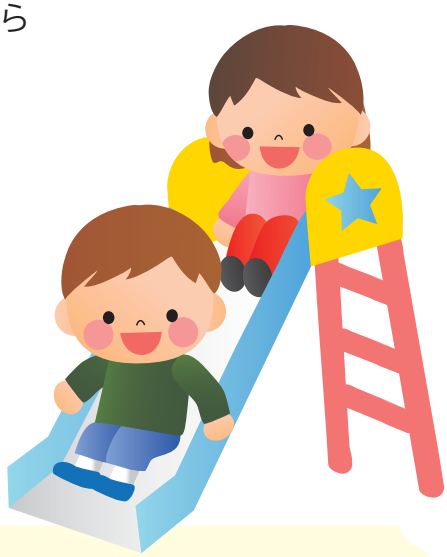

・教材の購入はこちら・

のびラボ！

http://nobilabo.com

ステップワン
StepOne

※当教材データの複製、配布、譲渡、転売等を禁じます。
※当教材の記載内容の一切について無断転載や複写、引用等を禁じます。
©2013 Step One All Rights Reserved.

問題 1

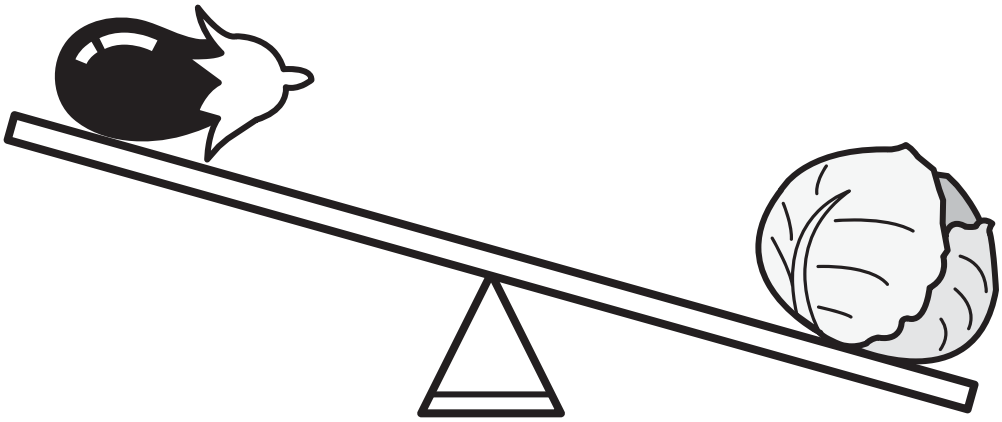

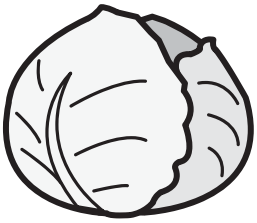

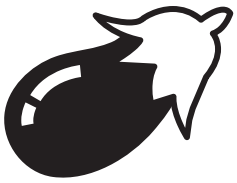

［分野別くりかえし］
重さくらべシリーズ・SAMPLE

シーソーで重(おも)さくらべをしました。
軽(かる)いほうを選(えら)んで、下(した)の絵(え)に×をつけましょう。

問題 2

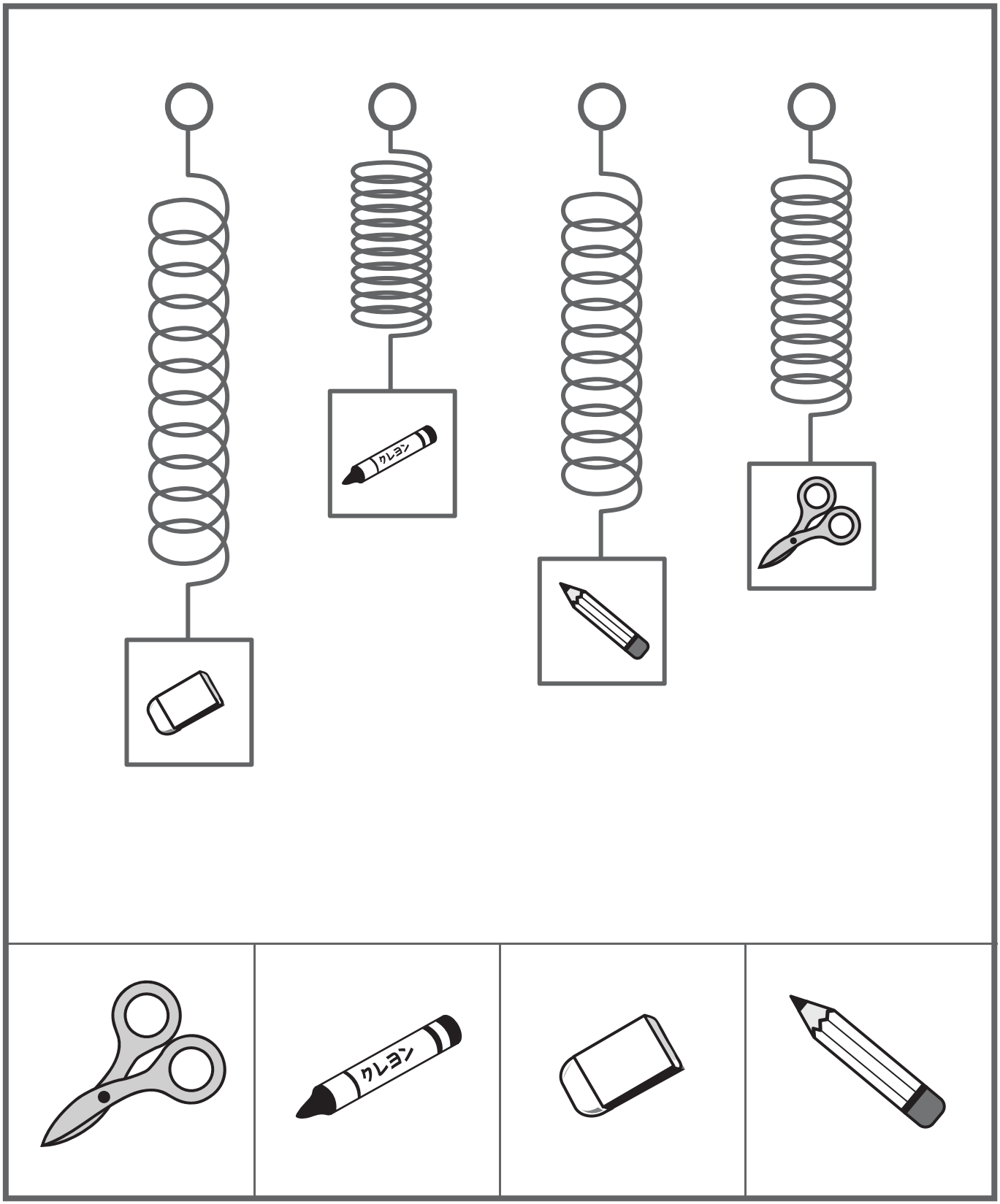

［分野別くりかえし］
重さくらべシリーズ・SAMPLE

ばねを使って重さくらべをしました。
下の絵のうち、いちばん重いものには△を、
いちばん軽いものには×をつけましょう。

問題 3

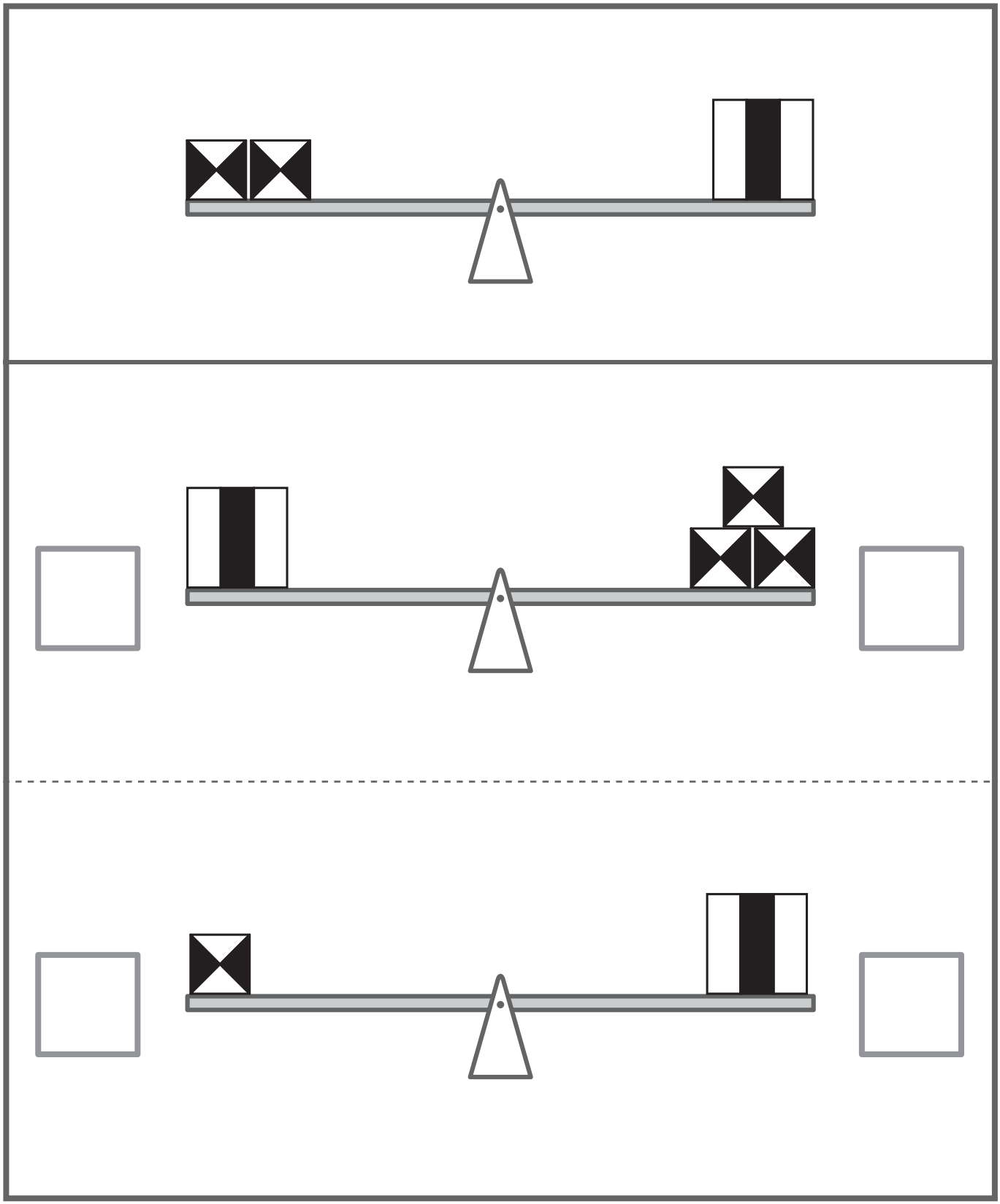

［分野別くりかえし］
重さくらべシリーズ・SAMPLE

上のシーソーはつり合っています。
では下のシーソーのようにすると、どちらにかたむきますか。
かたむくほうを選んで、□の中に○をつけましょう。

問題 4

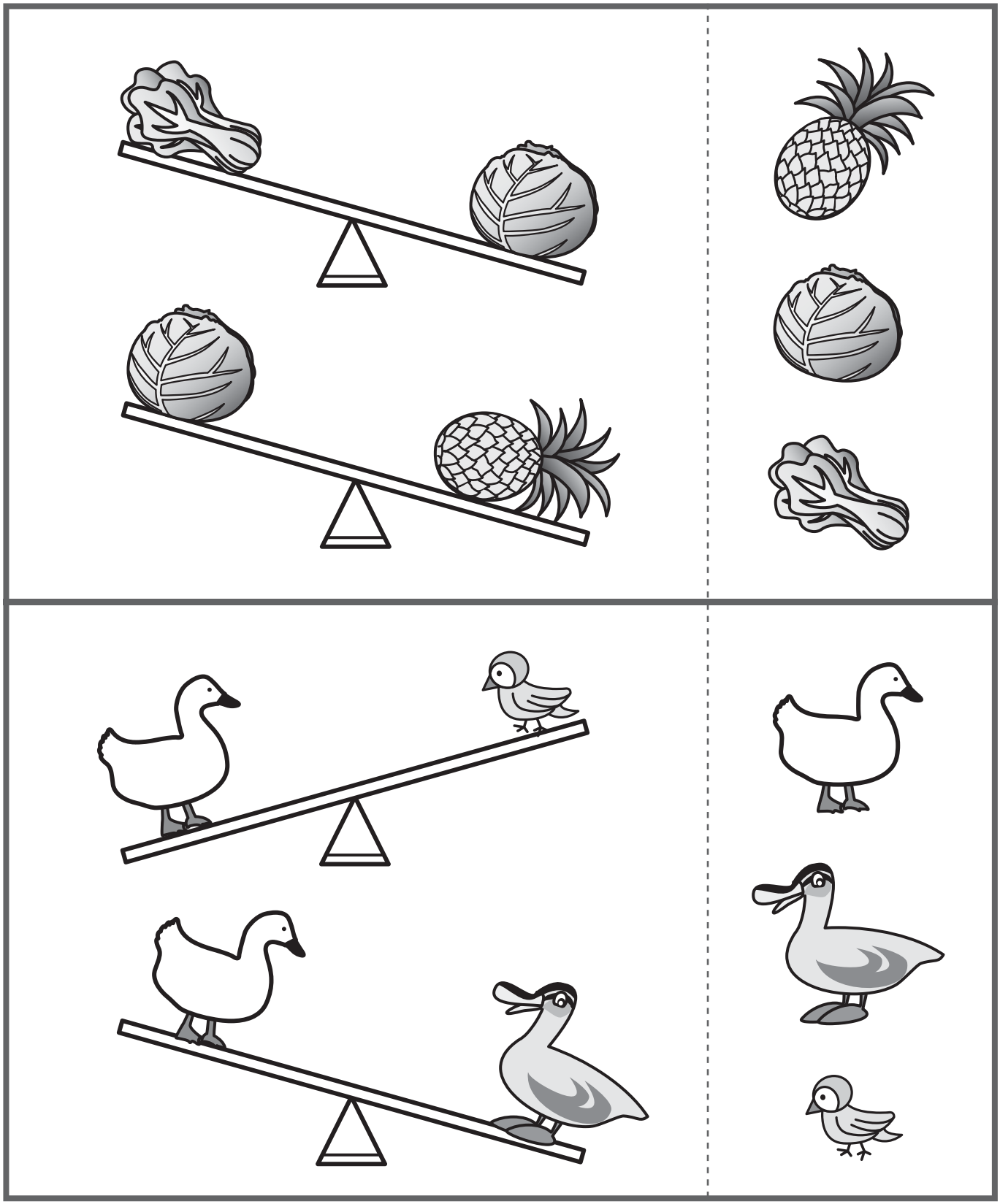

［分野別くりかえし］
重さくらべシリーズ・SAMPLE

シーソーで重さくらべをしています。右の絵に、
いちばん重いものには○を、いちばん軽いものには△をつけましょう。

問題 5

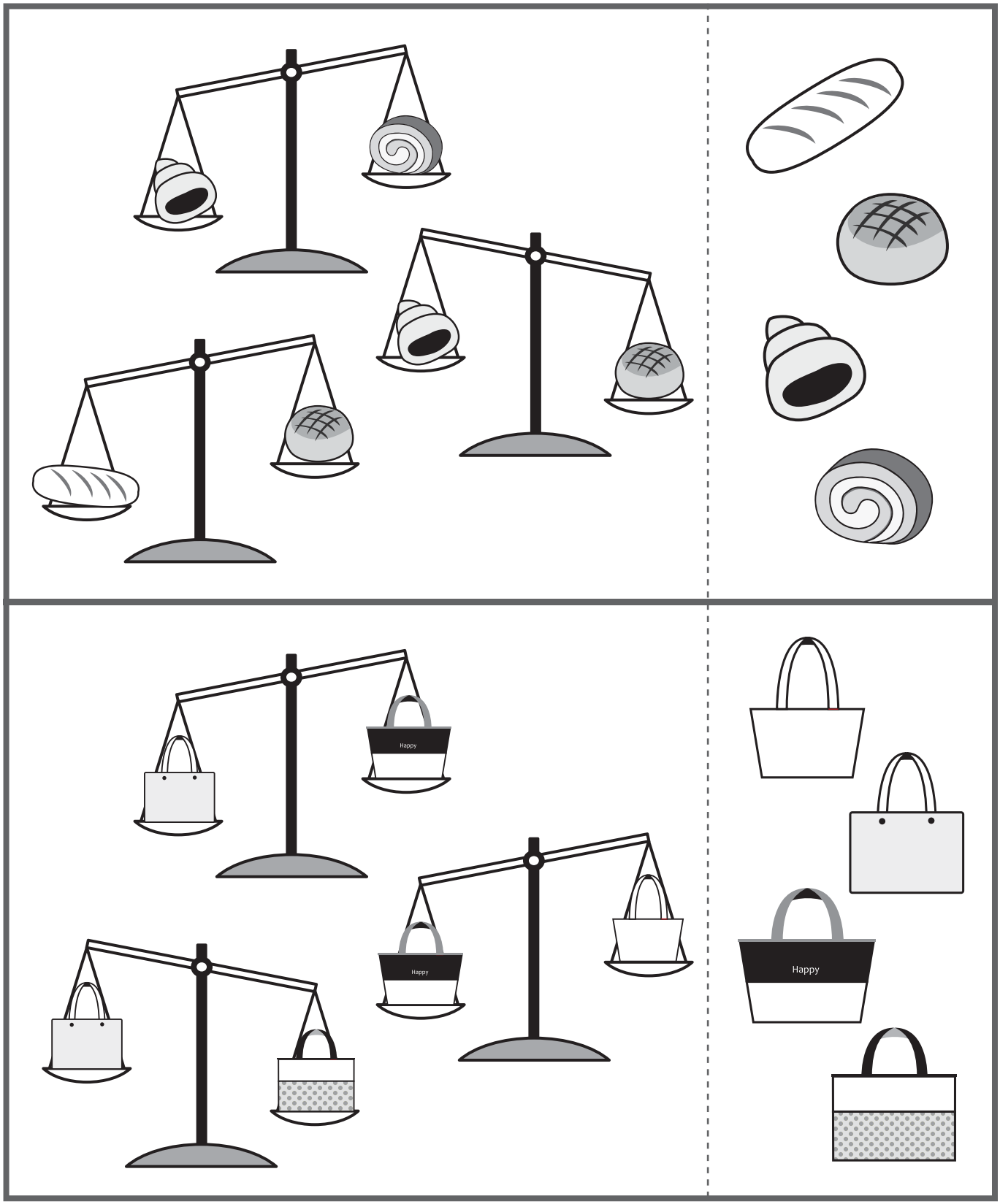

［分野別くりかえし］
重さくらべシリーズ・SAMPLE

てんびんで重さくらべをしています。
いちばん重いものをみつけて、右の絵に○をつけましょう。

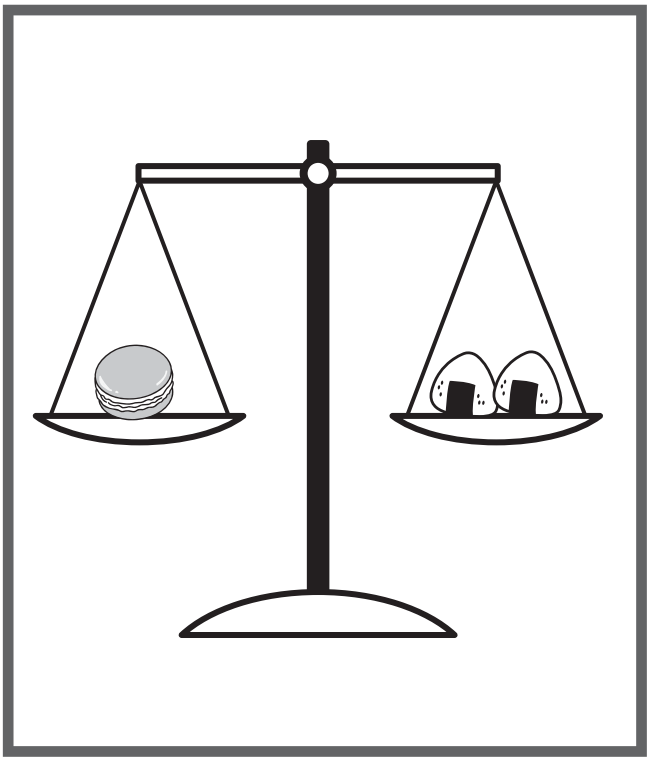

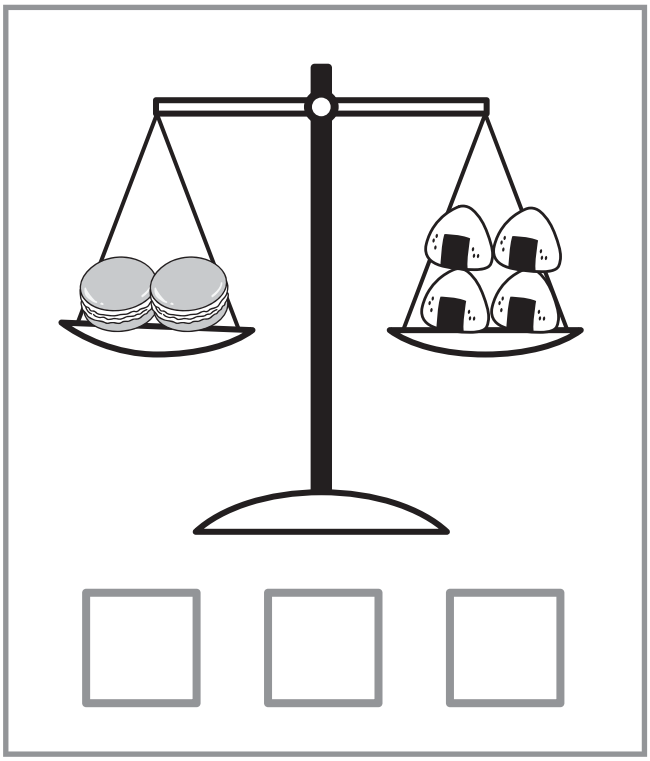

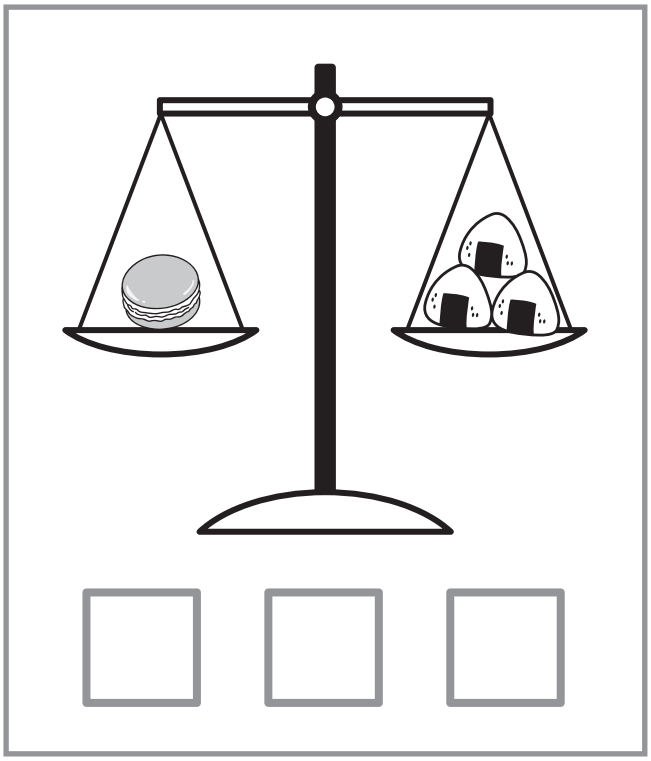

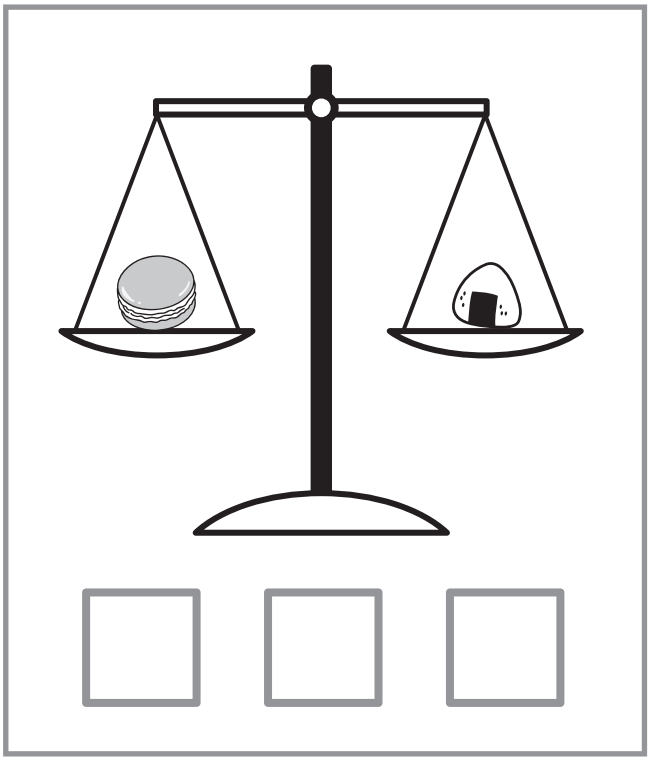

左上のてんびんはつり合っています。

では、ほかのてんびんはどちらにかたむきますか。

かたむくほうに○をつけましょう。つり合うときは、まんなかに○をつけましょう。

問題 7

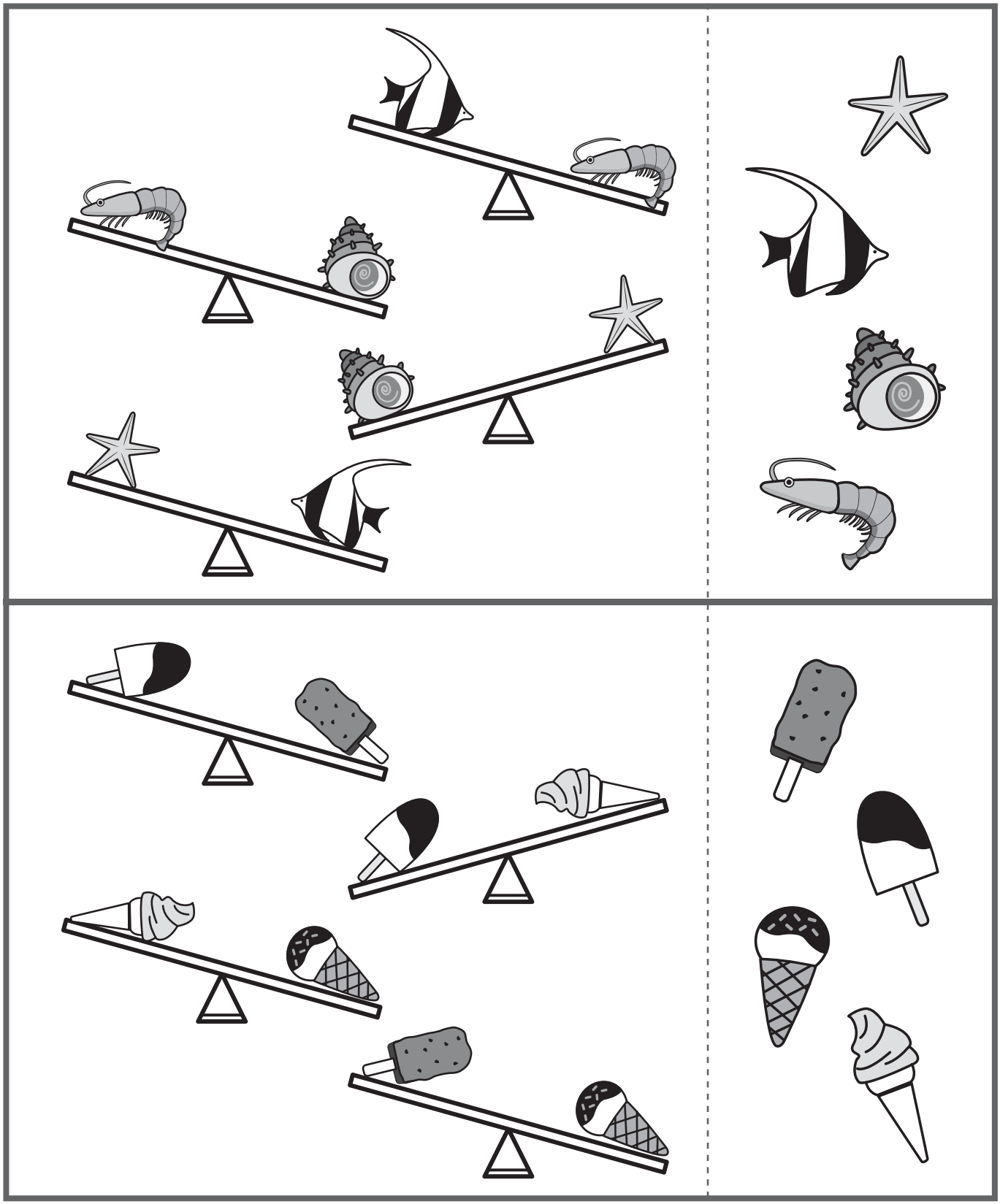

［分野別くりかえし］
重さくらべシリーズ・SAMPLE

シーソーで重さくらべをしています。右の絵に、
いちばん重いものには○を、いちばん軽いものには×をつけましょう。

問題 8

［分野別くりかえし］
重さくらべシリーズ・SAMPLE

左の絵のように、シーソーがかたむきました。

• 正しいかたむきかたをしているシーソーを選んで○をつけましょう。

•• いちばん重いものには△を、いちばん軽いものには×をつけましょう。

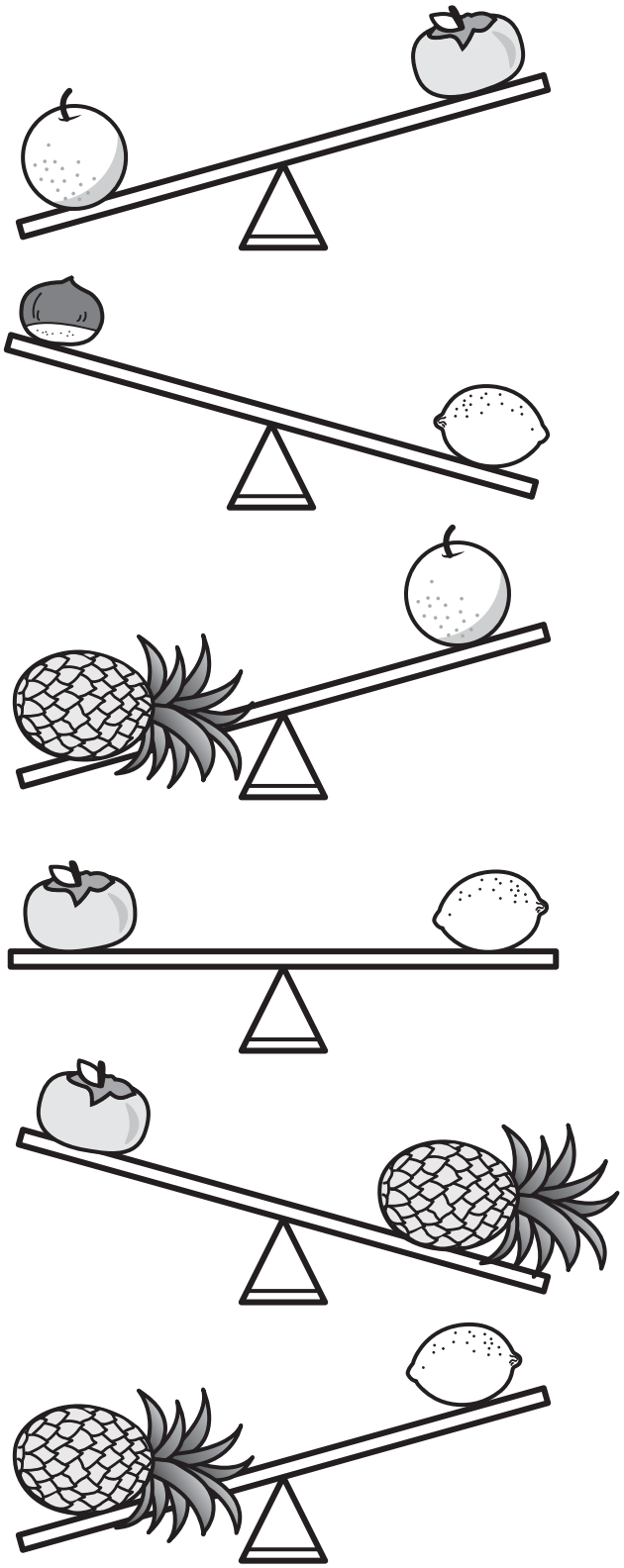

•

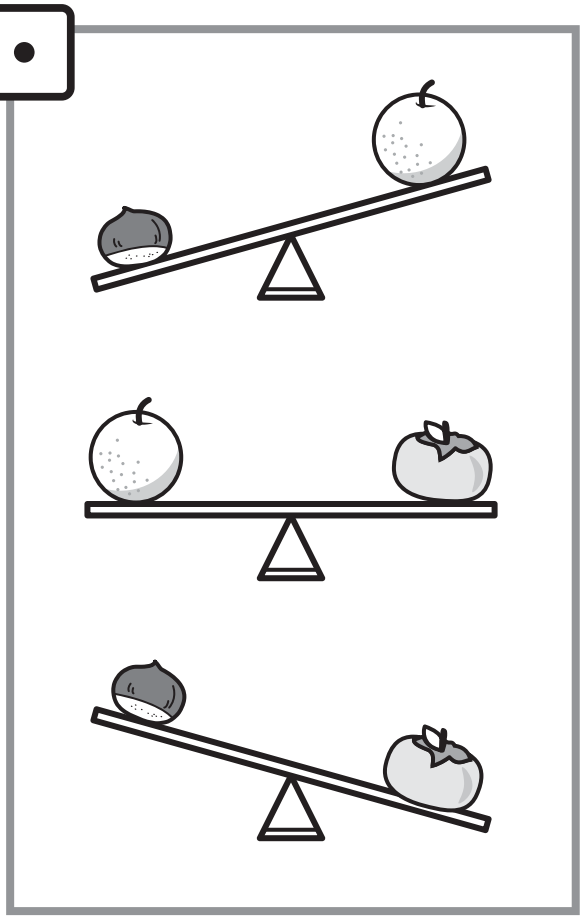

••

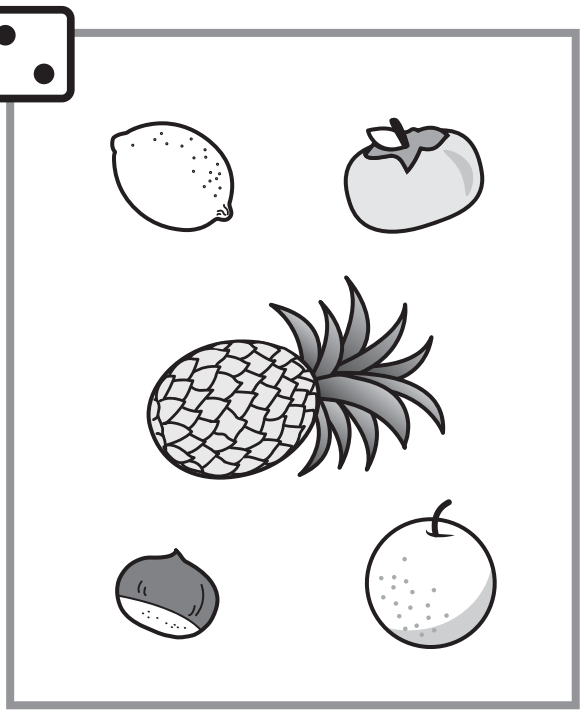

問題 9

［分野別くりかえし］
重さくらべシリーズ・SAMPLE

上のシーソーはつり合っています。では、下のシーソーをそれぞれつり合わせるには、□に、下のものを あといくつ のせればよいでしょうか。その数だけ右の枠に○をかきましょう。

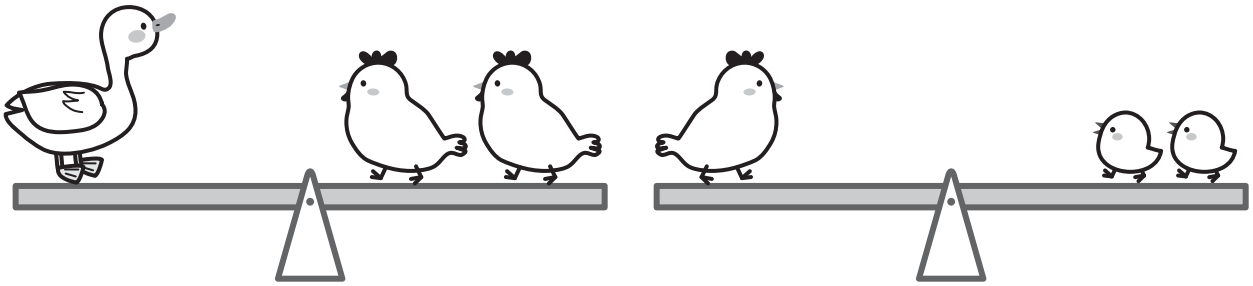

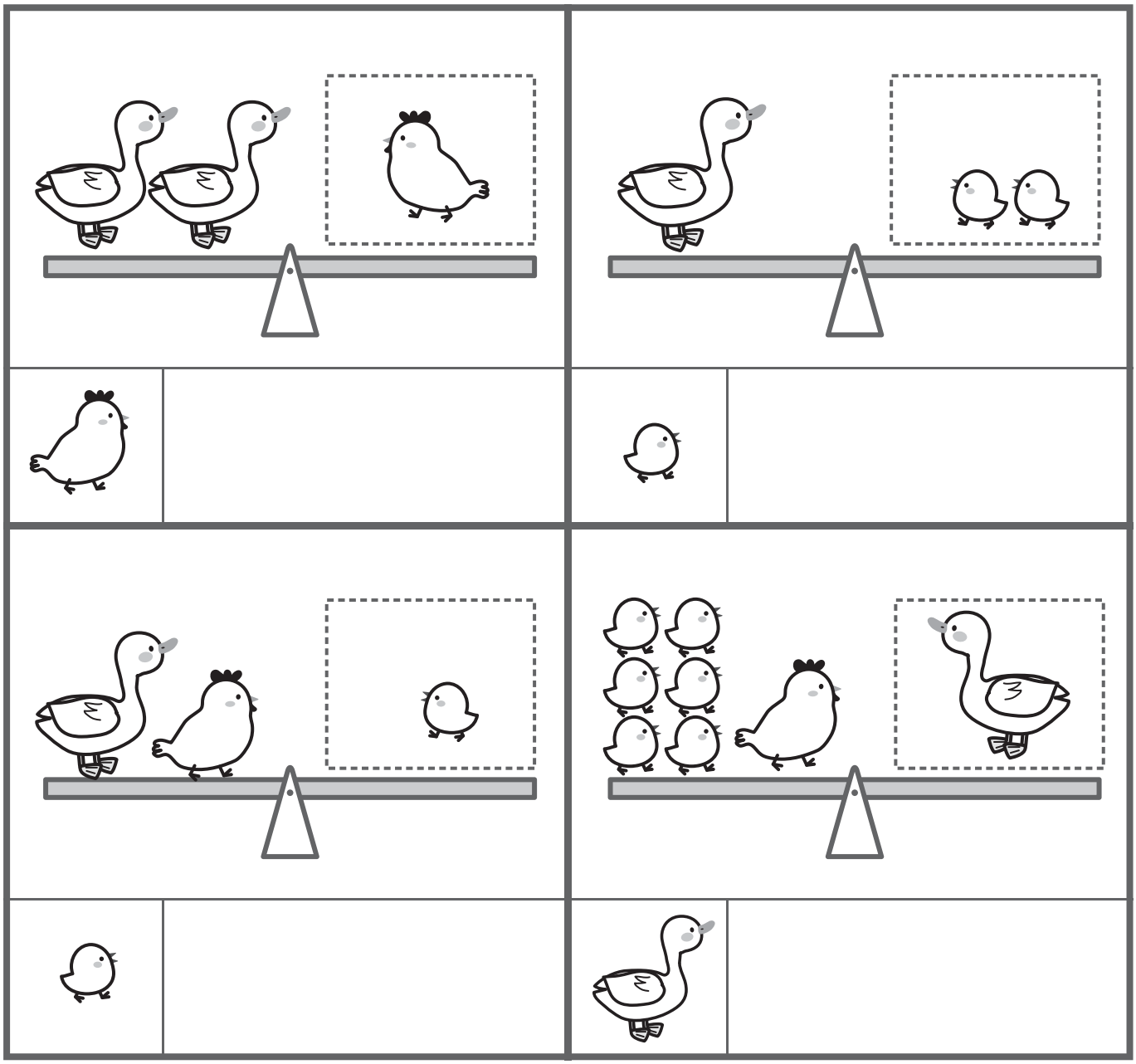

1

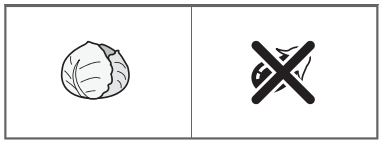

2

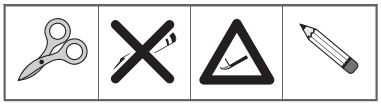

3

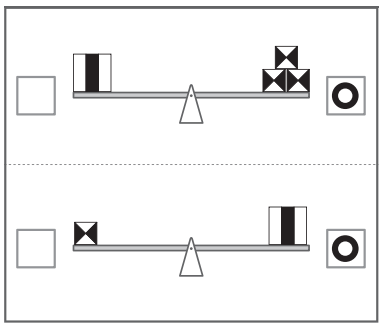

4

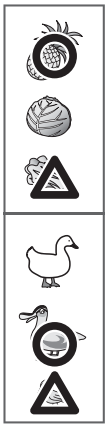

5

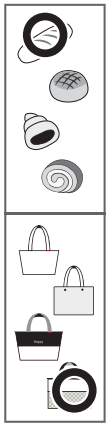

6

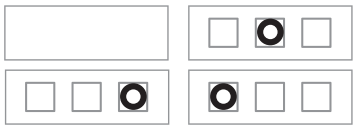

7

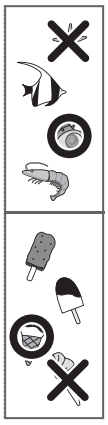

8

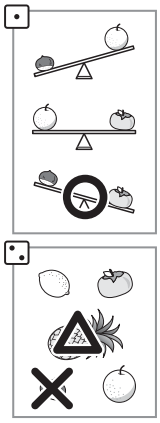

9

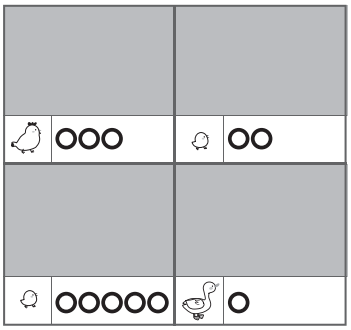

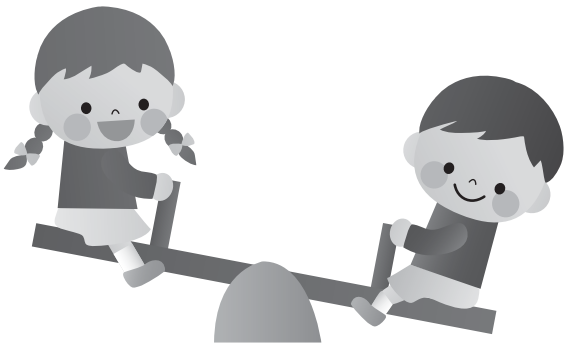