StepOne KidS

学習塾ステップワン オリジナル教材 幼児向けシリーズ

無料サンプル
ダイジェスト版

分野別くりかえし

折り紙展開

この教材は
「分野別くりかえし　折り紙展開」シリーズから
一部を抜き出したものです。

［収録教材］

- 問題 1 ～ 5　… Step.1
- 問題 6 ～ 10　… Step.2
- 問題 11 ～ 15 … Step.3

※解答つき

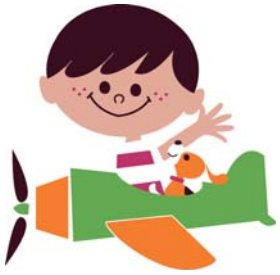

・教材の購入はこちら・

のびラボ！

http://nobilabo.com

ステップワン
StepOne

※当教材データの複製、配布、譲渡、転売等を禁じます。
※当教材の記載内容の一切について無断転載や複写、引用等を禁じます。
©2012 Step One All Rights Reserved.

問題 1

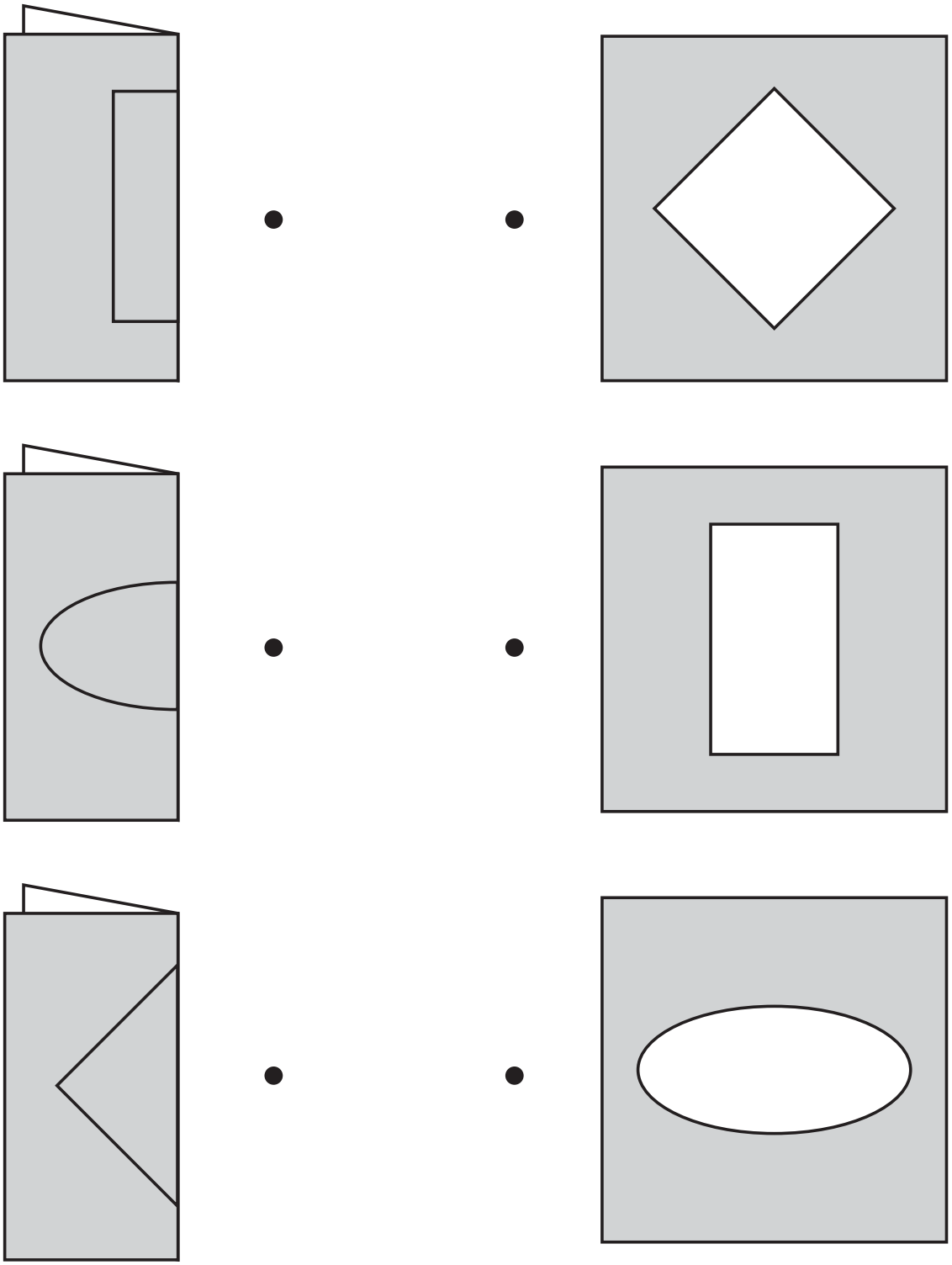

2つ折りにした折り紙を、左のような形にそれぞれ切り抜きました。
折り紙を開くと、どのようになっていますか。
右から選び、それぞれ線で結びましょう。

問題 2

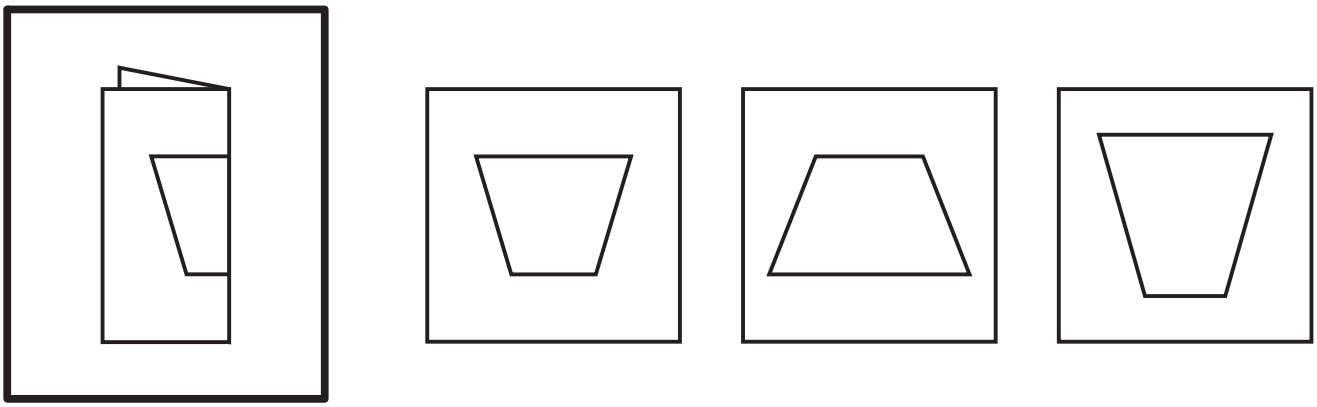

模様が描かれている折り紙を 2 つ折りにしました。
折ったときに、左の図のようになるのは、右の 3 枚のうちどれですか。
その折り紙に○をつけましょう。

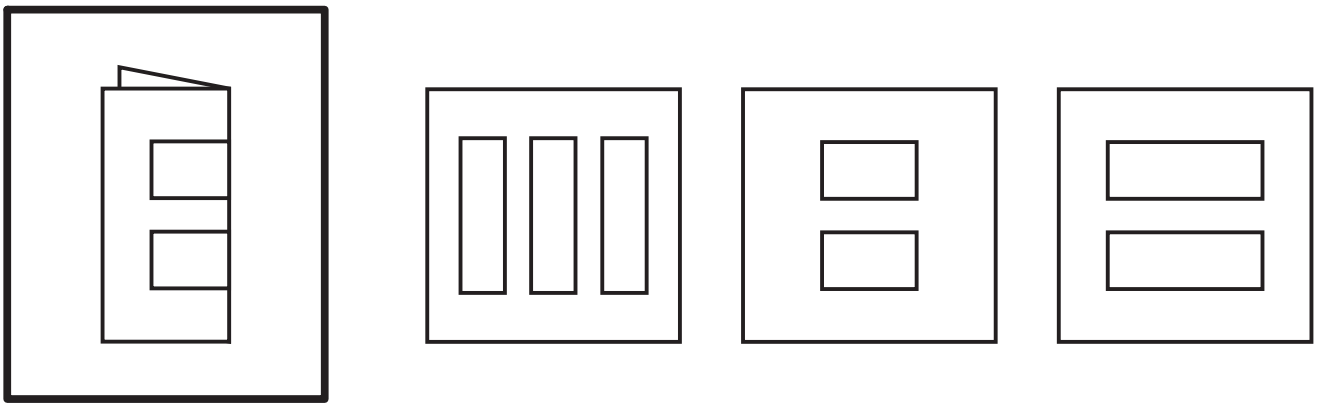

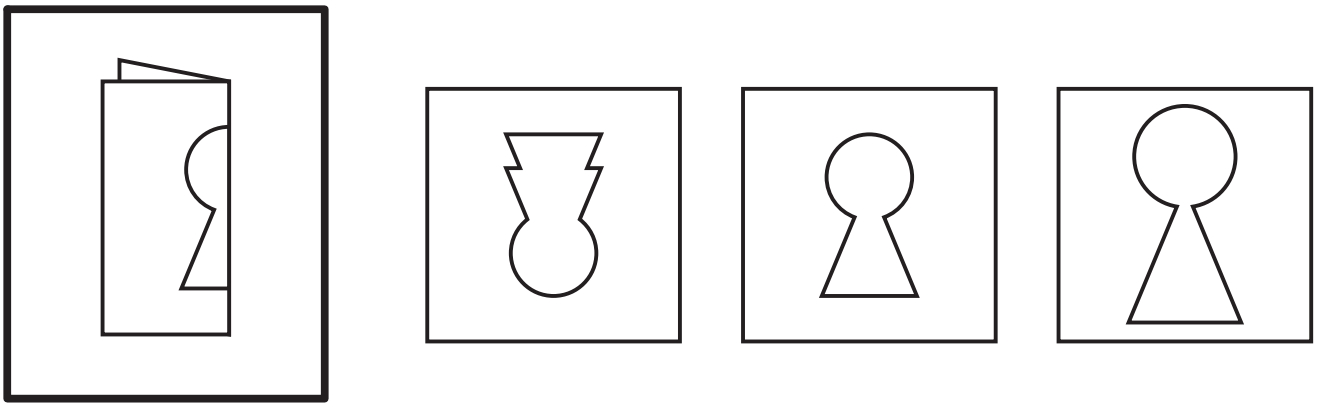

問題 3

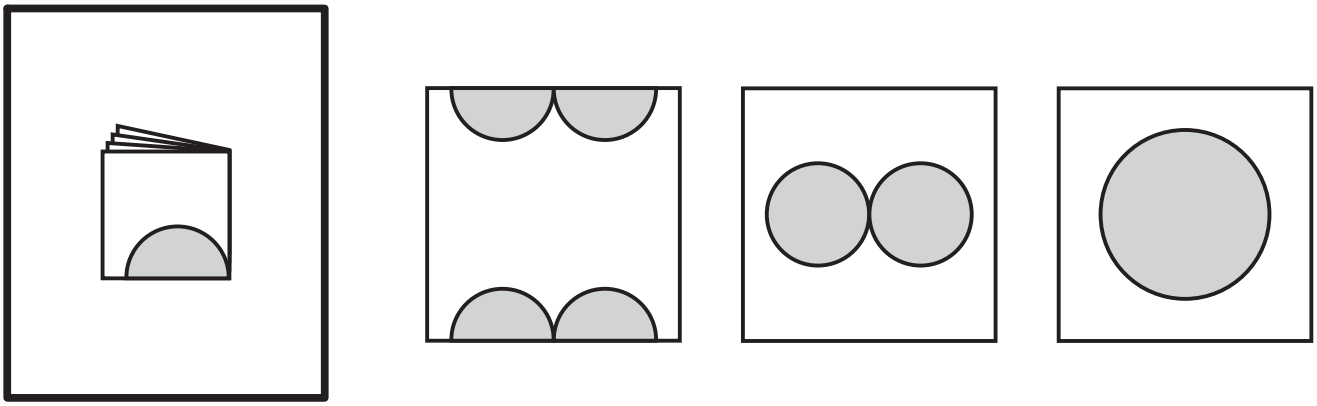

模様が描かれている折り紙を 4 つ折りにしました。
折ったときに、左の図のようになるのは、右の 3 枚のうちどれですか。
その折り紙に○をつけましょう。

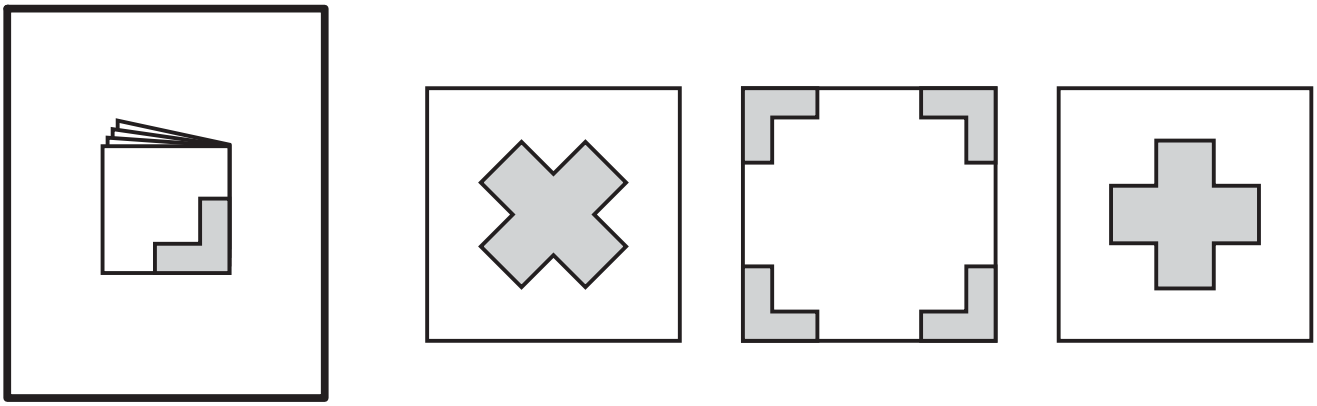

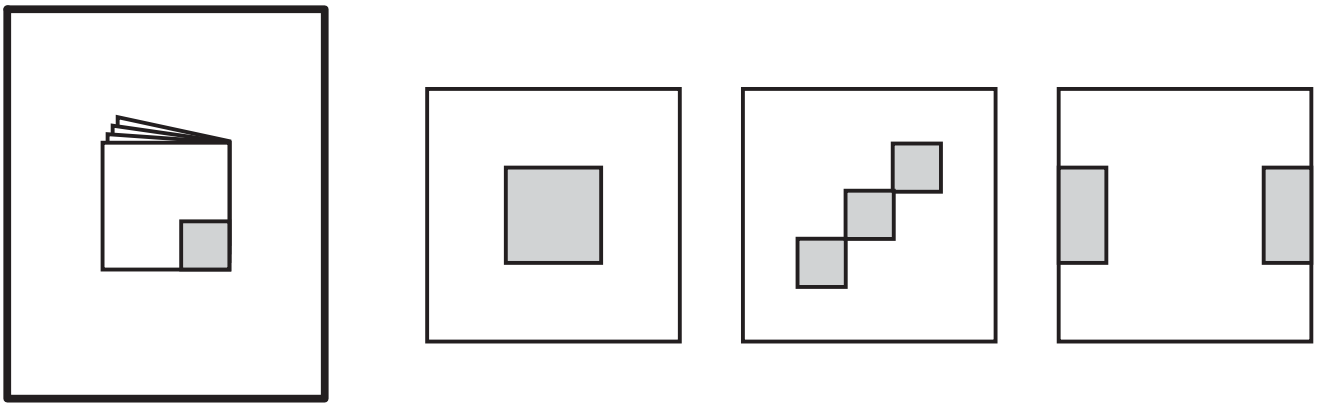

問題 4

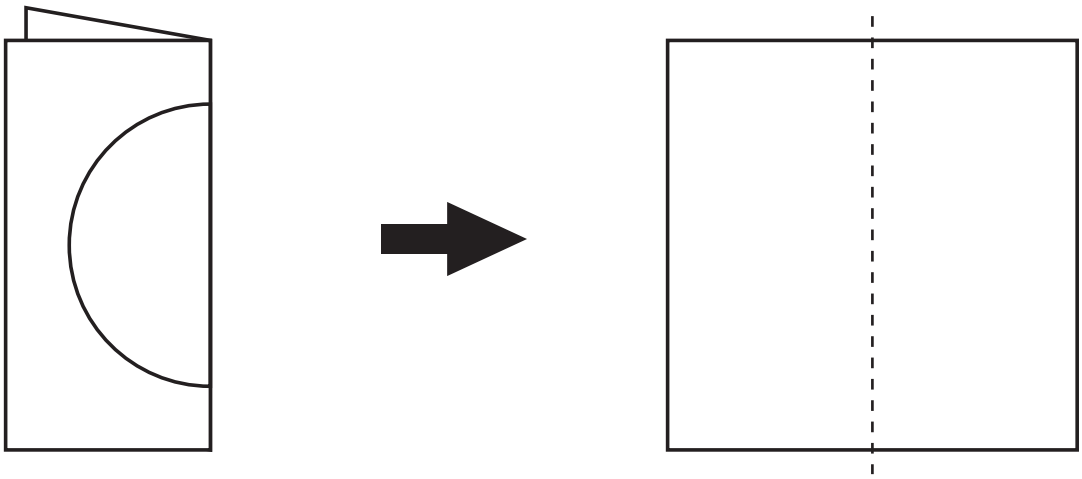

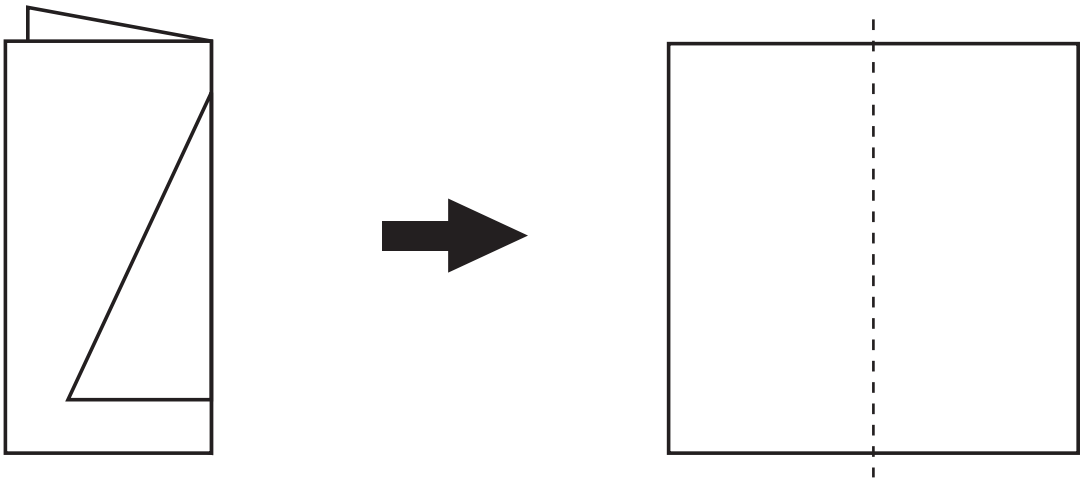

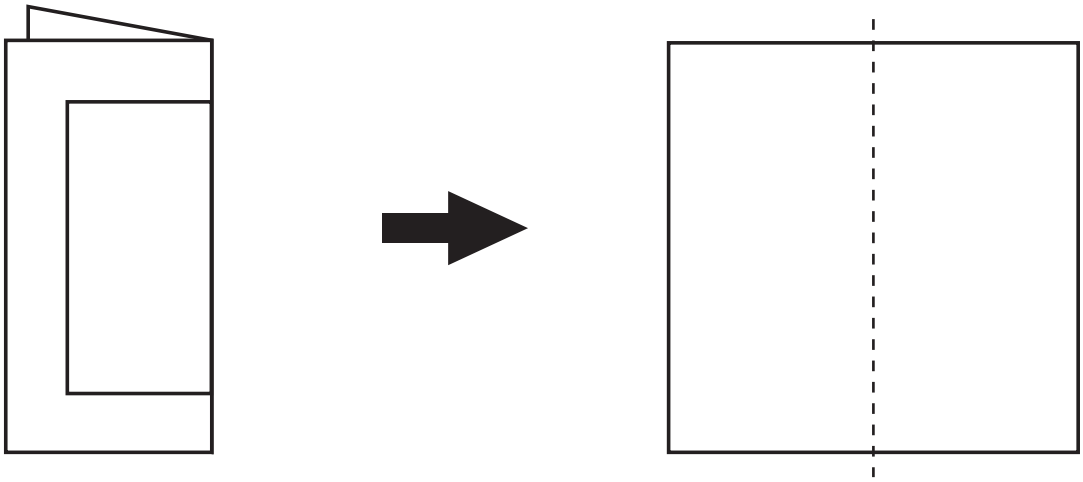

2つ折りにした折り紙を、左のような形に切り抜きました。
折り紙を開くと、どのようになっていますか。
右の紙に描きましょう。

問題 5

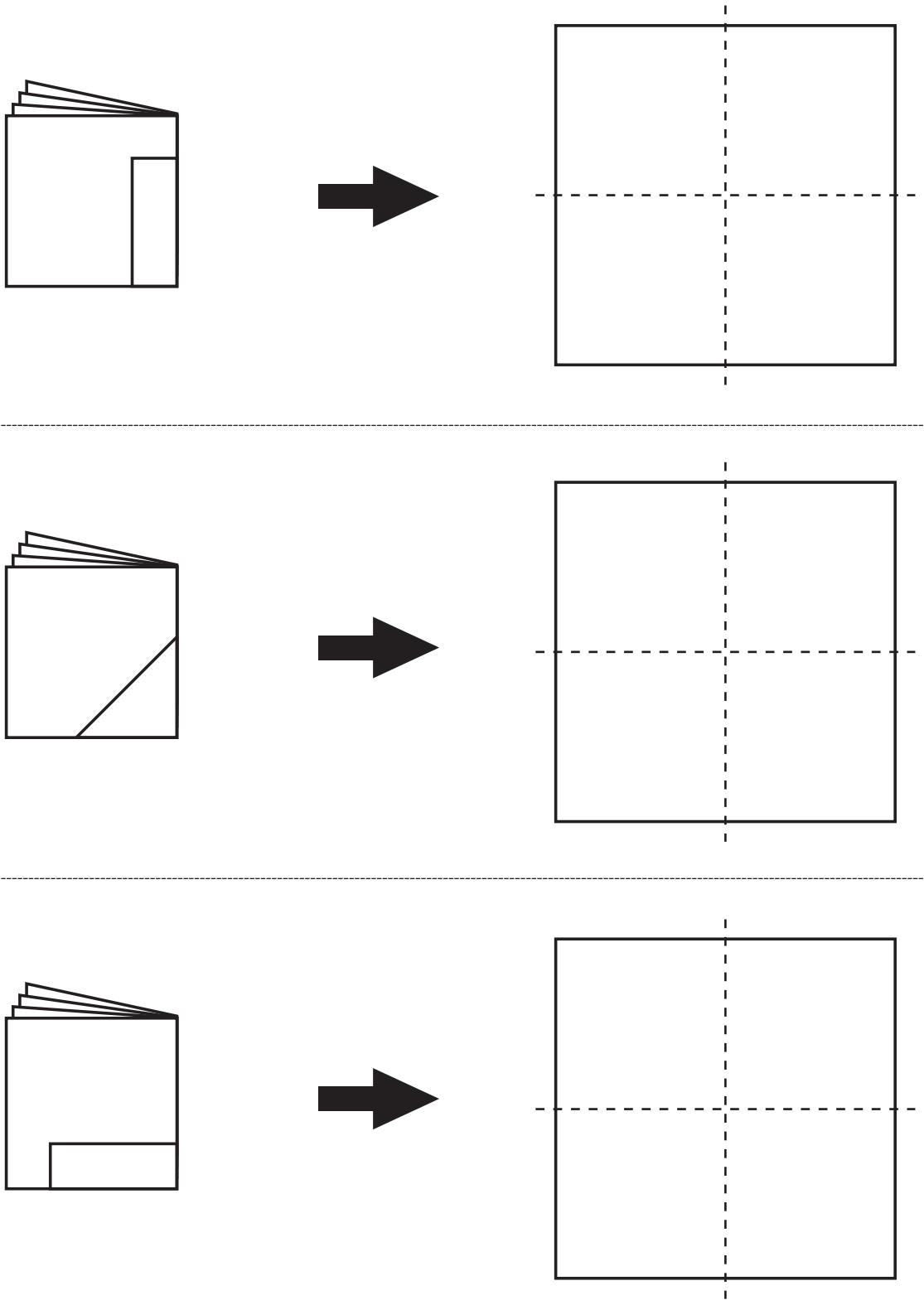

4つ折りにした折り紙を、左のような形に切り抜きました。
折り紙を開くと、どのようになっていますか。
右の紙に描きましょう。

問題 6

模様が描かれている折り紙を 2 つ折りにしました。
折ったときに、左の図のようになるのは、右の 4 枚のうちどれですか。
その折り紙に○をつけましょう。

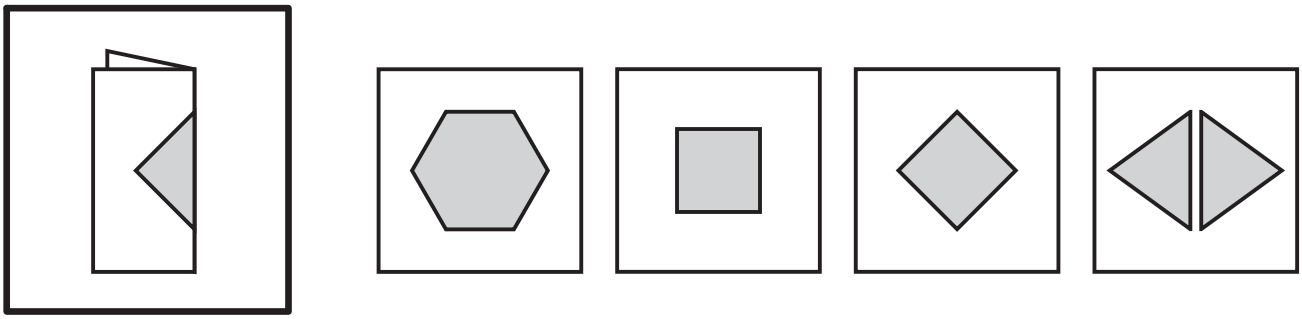

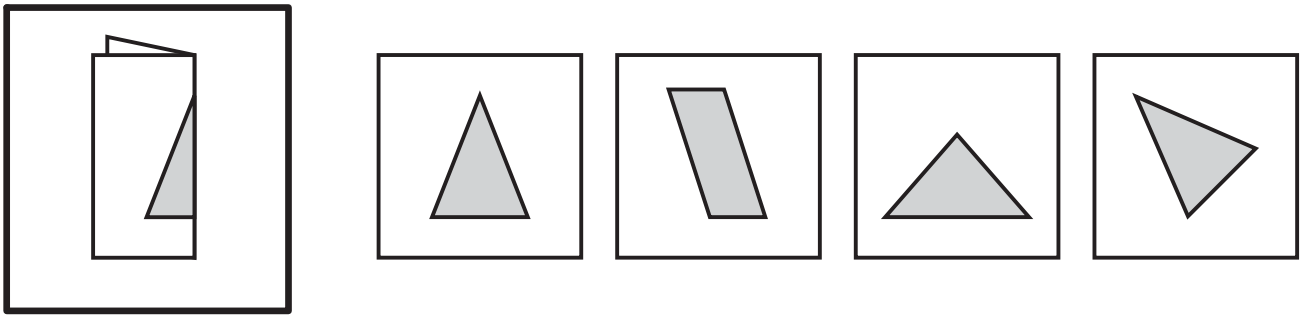

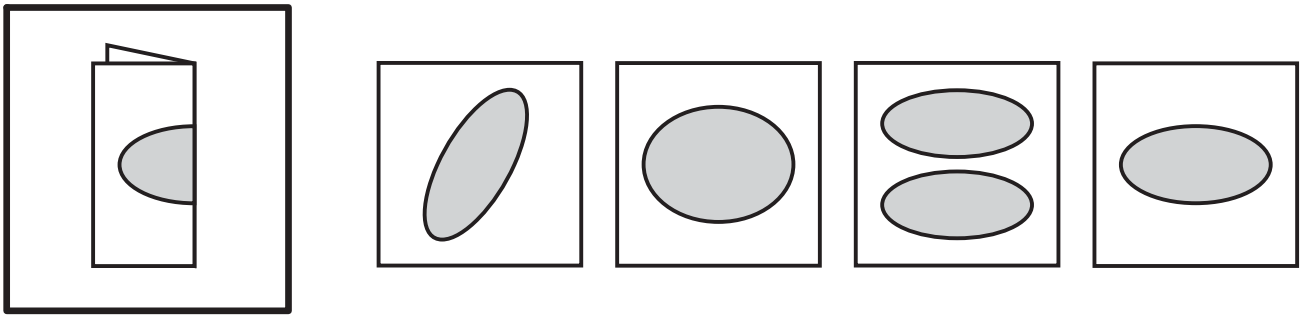

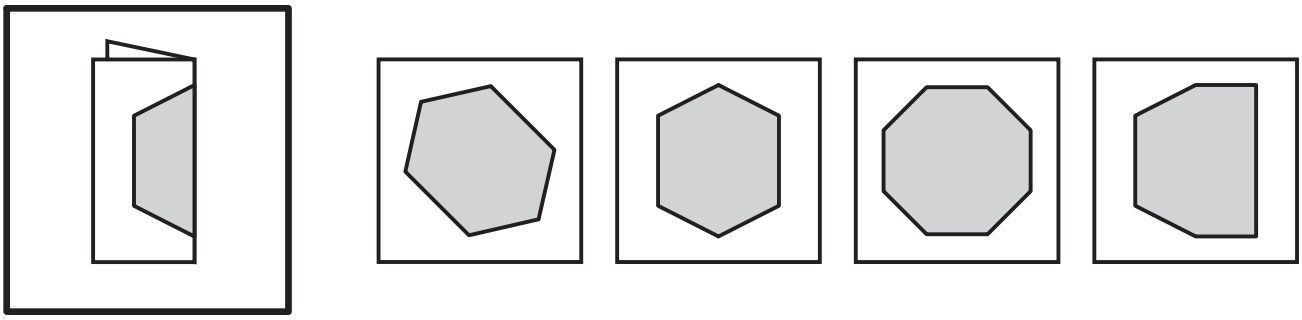

問題 7

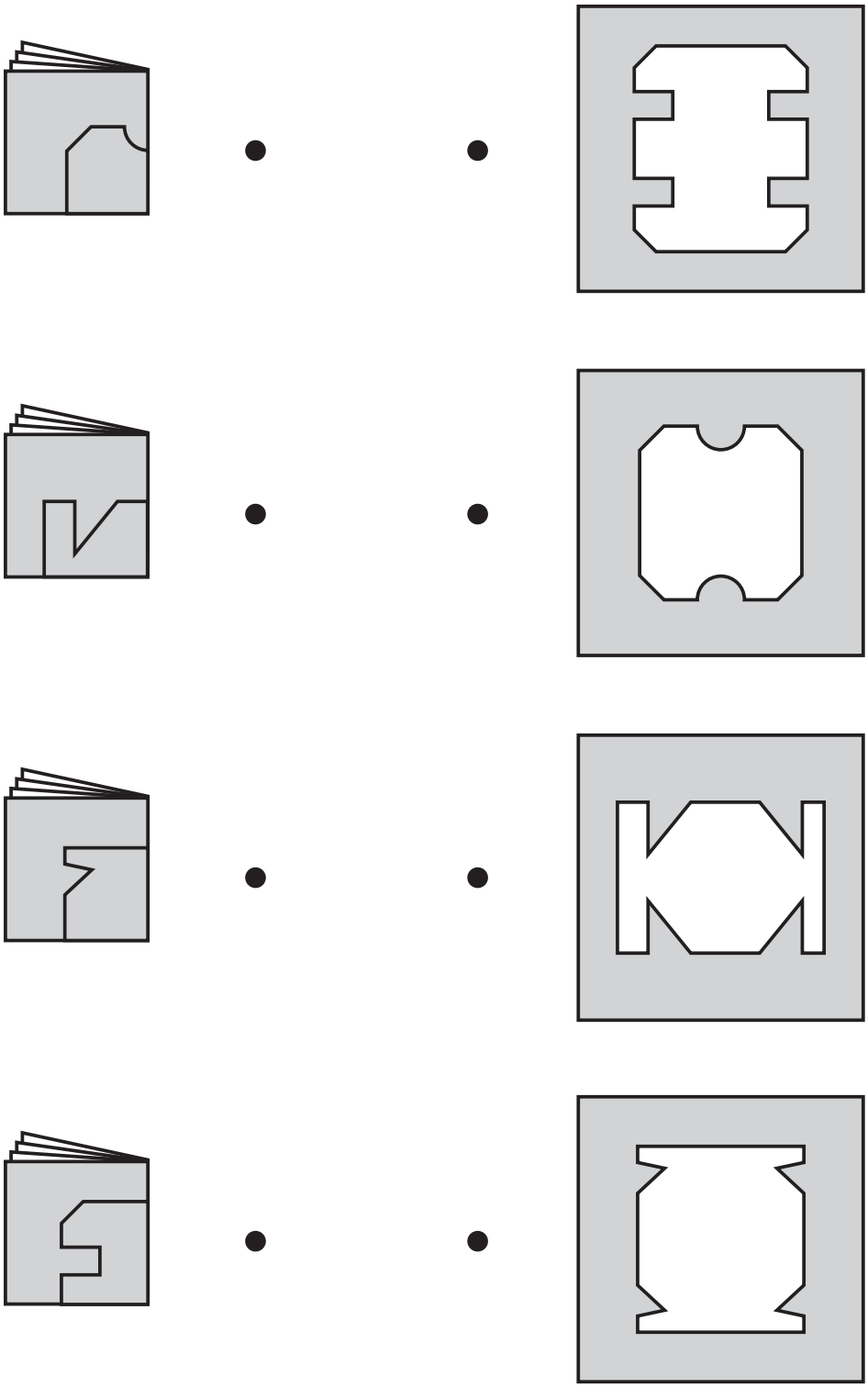

4つ折りにした折り紙を、左のような形にそれぞれ切り抜きました。
折り紙を開くと、どのようになっていますか。
右から選び、それぞれ線で結びましょう。

問題 8

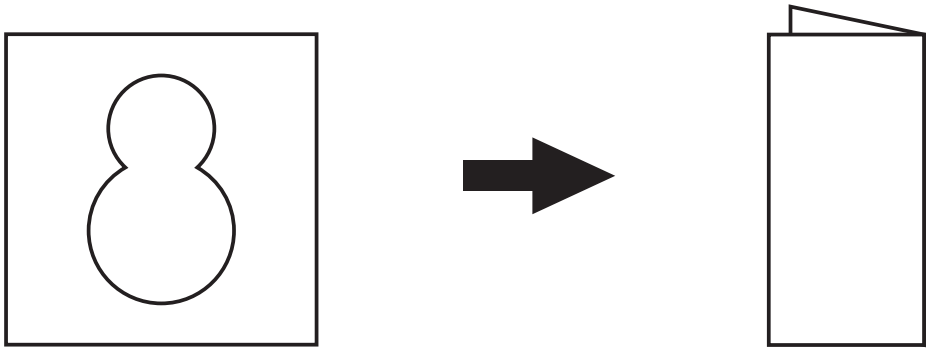

左のような形に切り抜くには、
2つ折りにした折り紙を、どのように切ればいいですか。
右の折り紙に、その形をかきましょう。

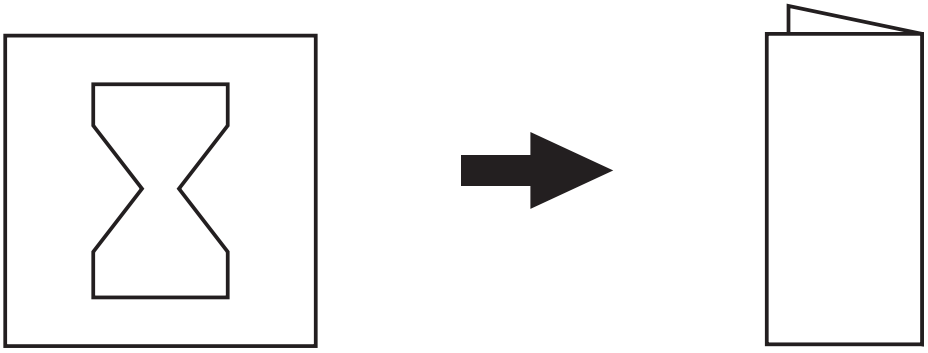

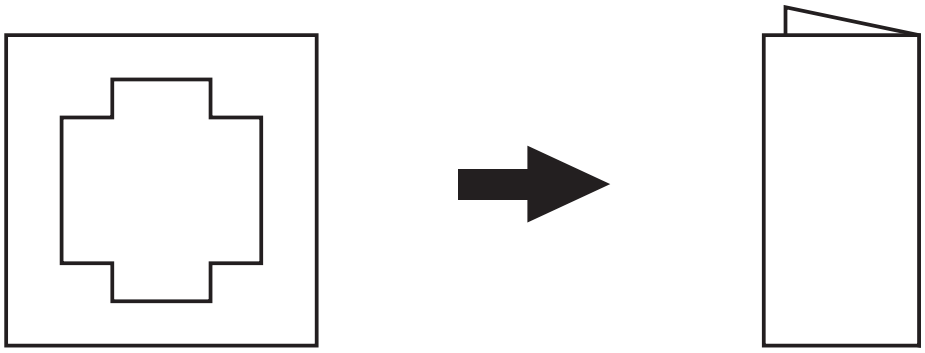

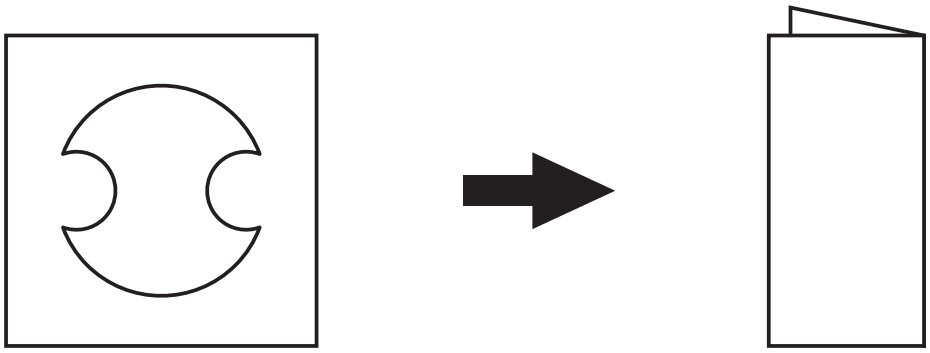

問題 9

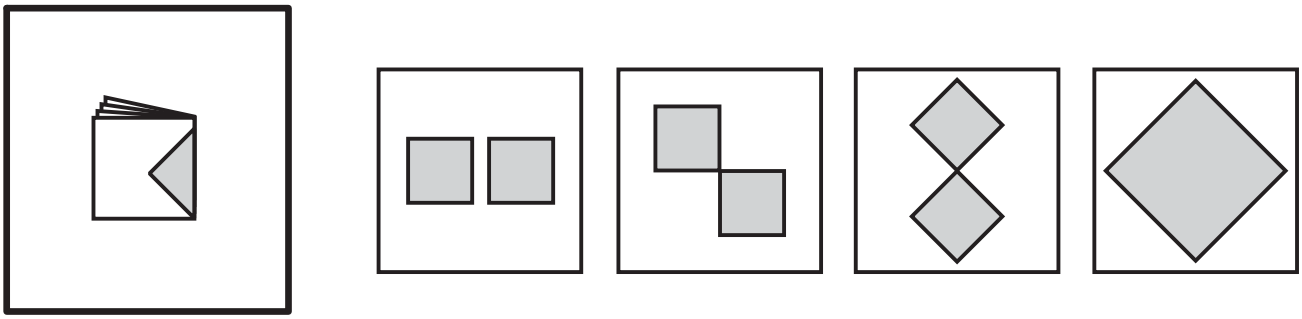

模様が描かれている折り紙を 4 つ折りにしました。
折ったときに、左の図のようになるのは、右の 4 枚のうちどれですか。
その折り紙に○をつけましょう。

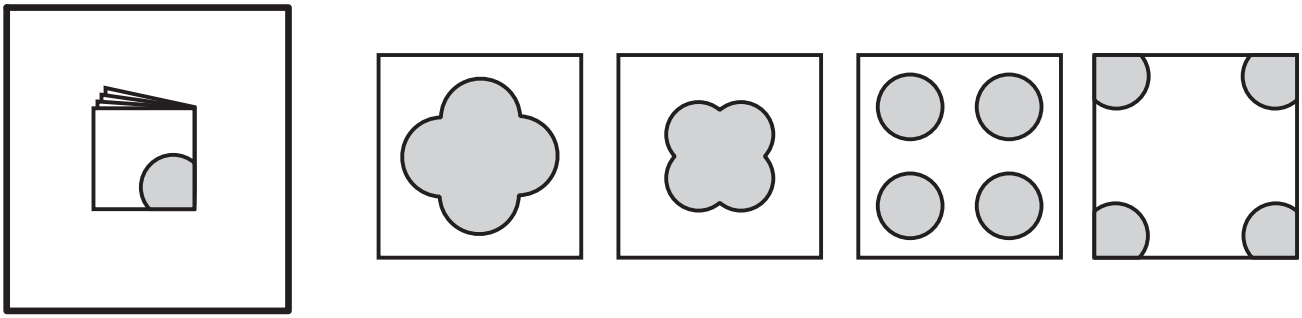

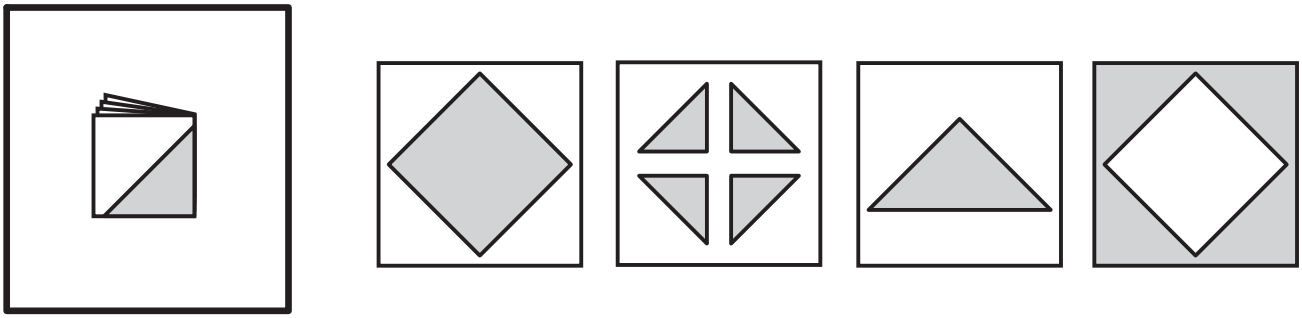

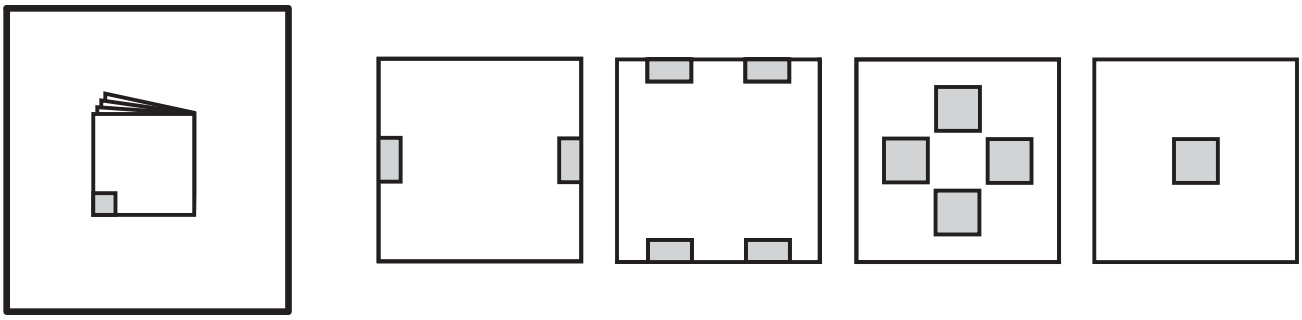

問題 10

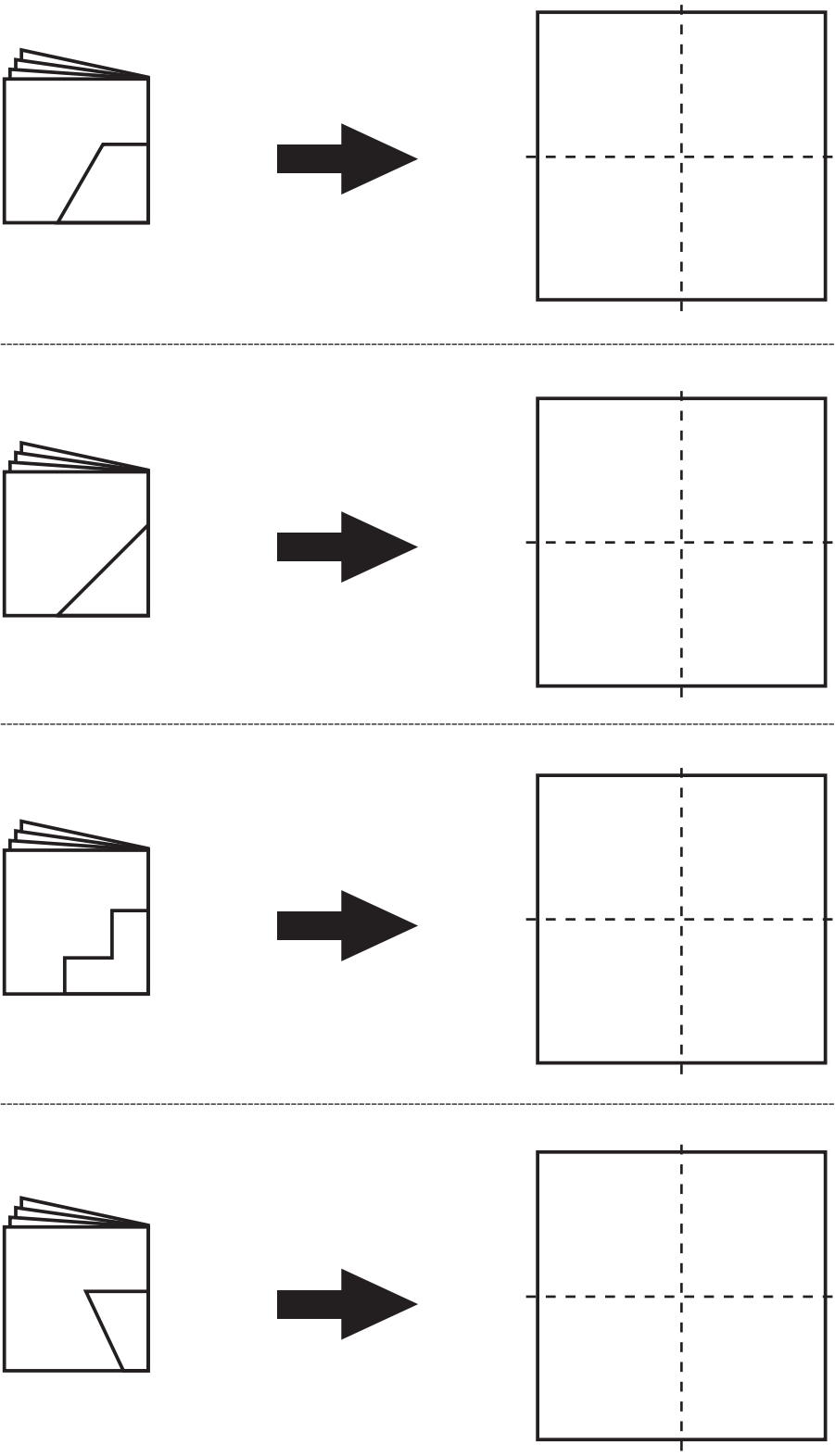

4つ折りにした折り紙を、左のような形に切り抜きました。
折り紙を開くと、どのようになっていますか。
右の紙に描きましょう。

問題 11

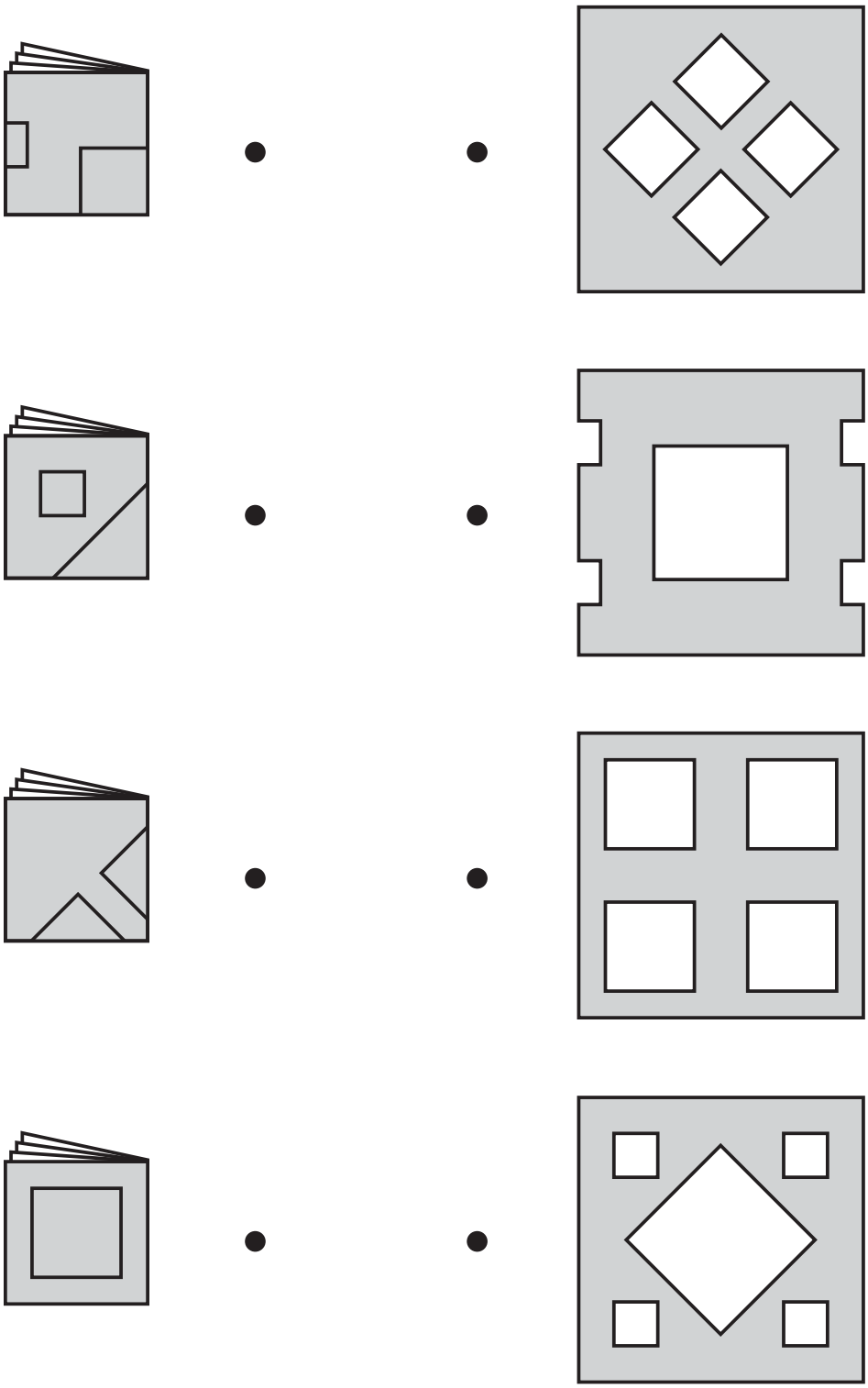

4つ折りにした折り紙を、左のような形にそれぞれ切り抜きました。
折り紙を開くと、どのようになっていますか。
右から選び、それぞれ線で結びましょう。

問題 12

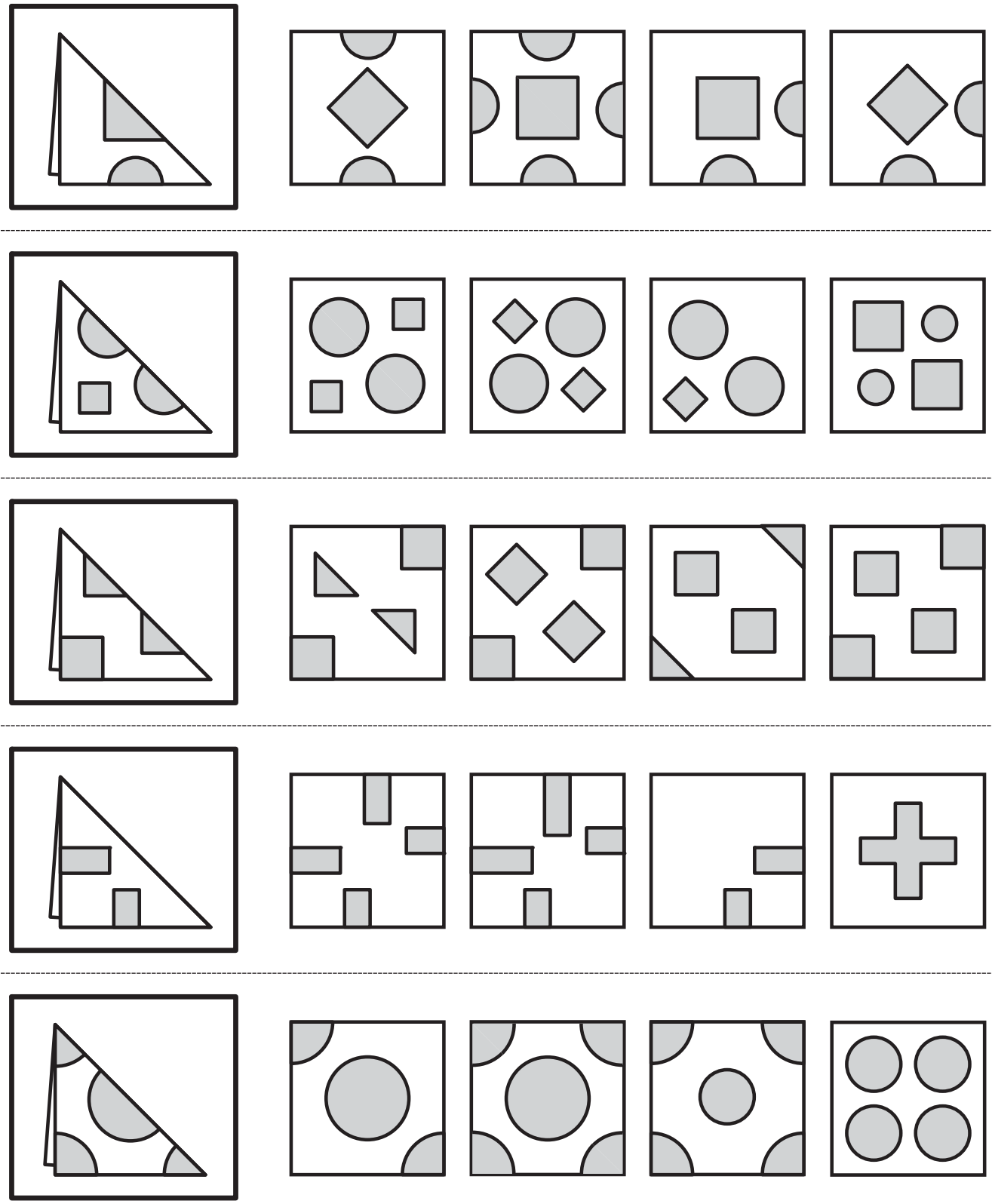

模様が描かれている折り紙を 2 つ折りにしました。
折ったときに、左の図のようになるのは、右の 4 枚のうちどれですか。
その折り紙に○をつけましょう。

問題 13

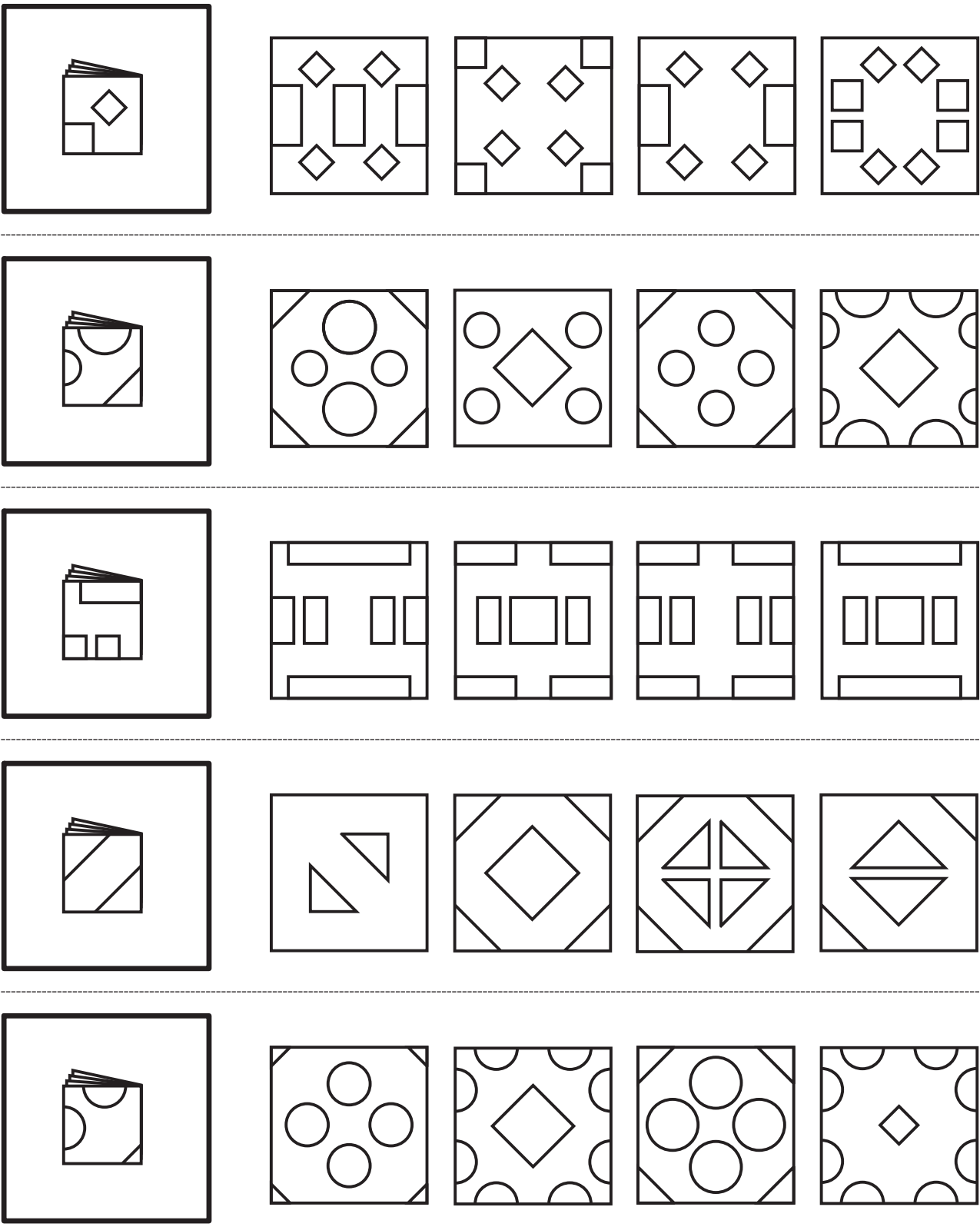

模様が描かれている折り紙を 4 つ折りにしました。
折ったときに、左の図のようになるのは、右の 4 枚のうちどれですか。
その折り紙に○をつけましょう。

問題 14

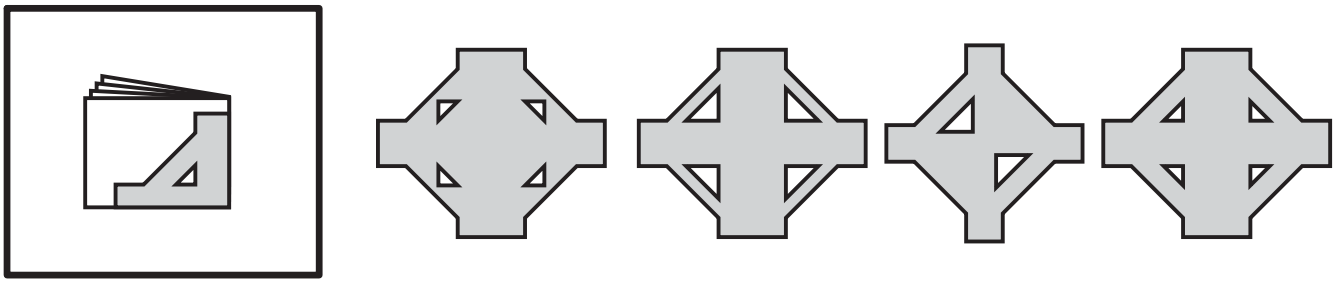

4つ折りにした折り紙を、左のような形に切り抜きました。
開くと、どのような形ができますか。
右から正しいものを選んで○をつけましょう。

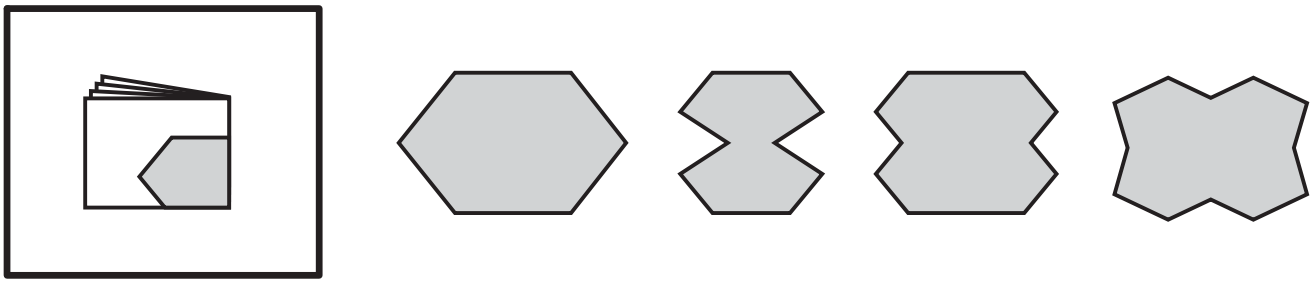

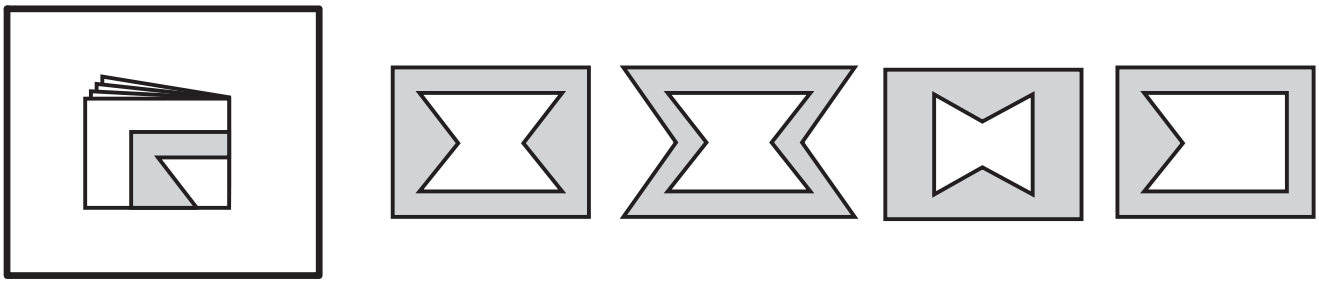

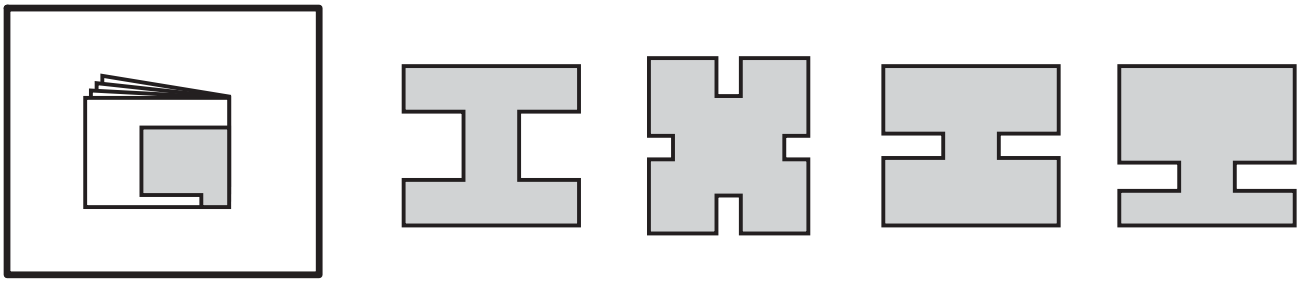

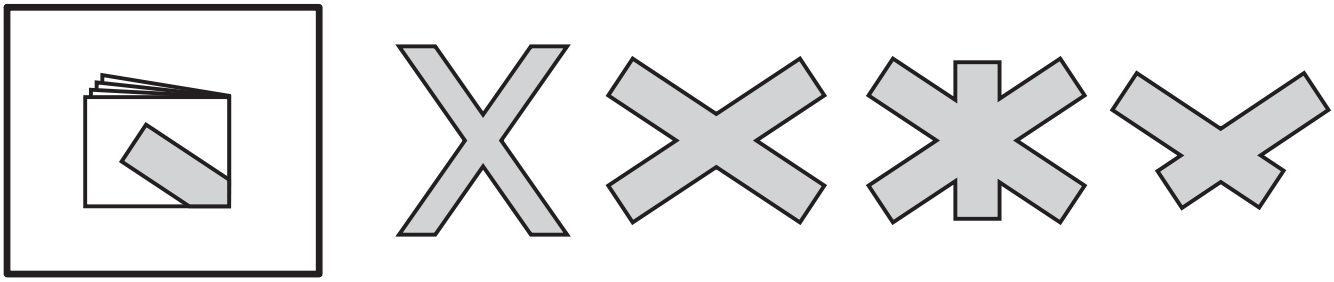

問題 15

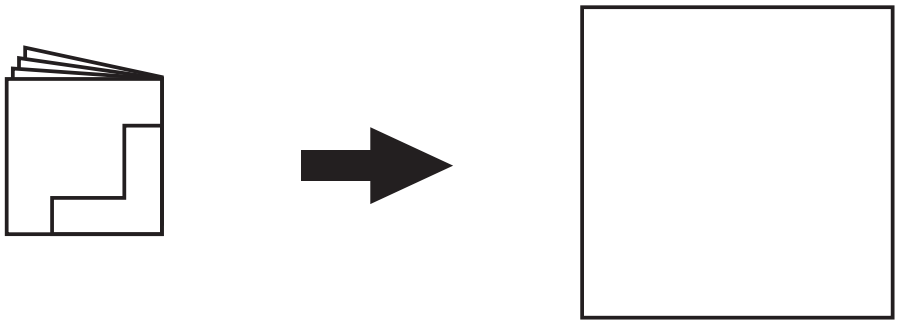

4つ折りにした折り紙を、左のような形に切り抜きました。
折り紙を開くと、どのようになっていますか。
右の紙に描きましょう。

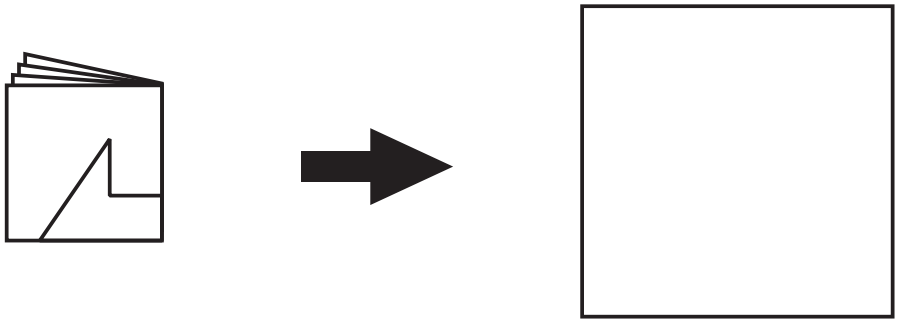

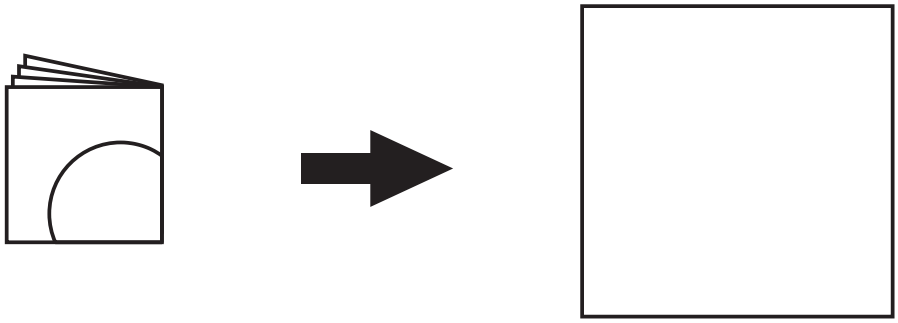

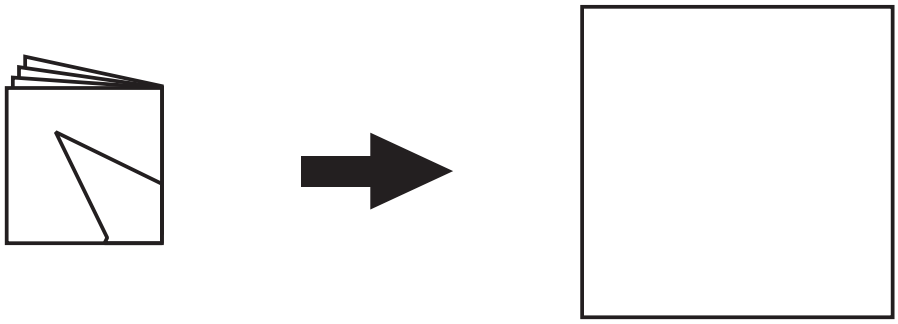

解答

問題 1

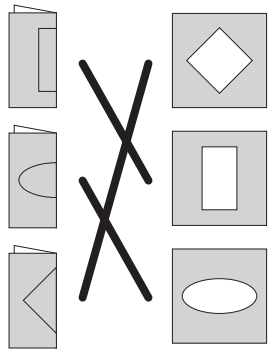

問題 2

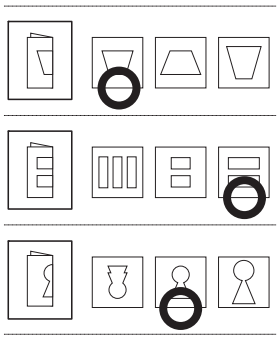

問題 3

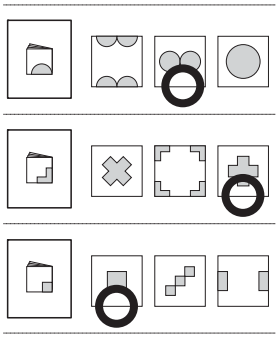

問題 4

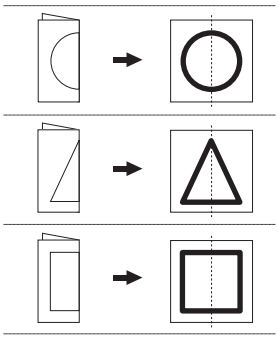

問題 5

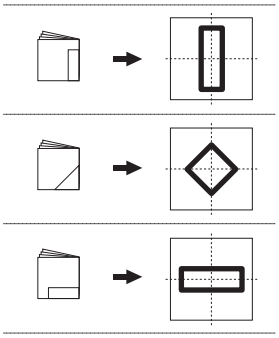

問題 6

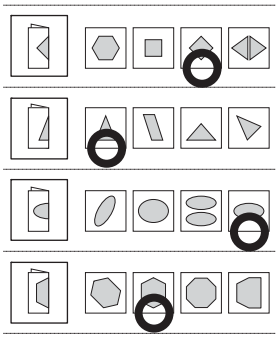

問題 7

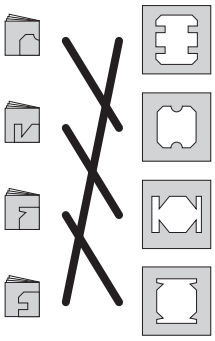

問題 8

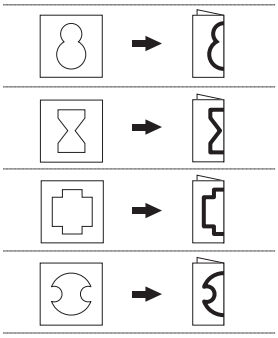

問題 9

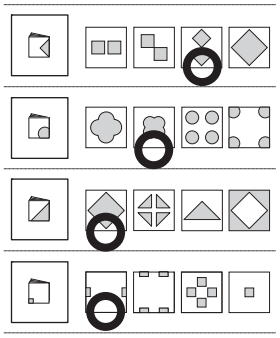

問題 10

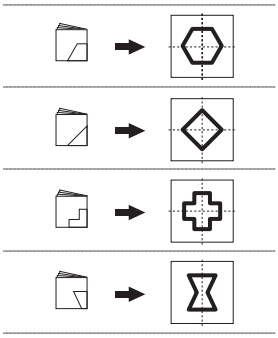

問題 11

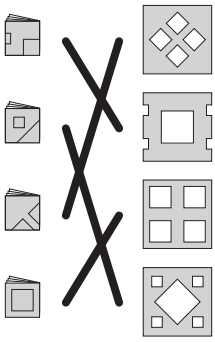

問題 12

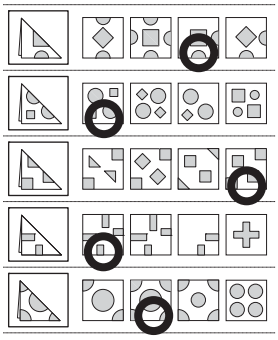

問題 13

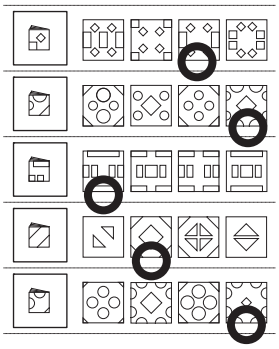

問題 14

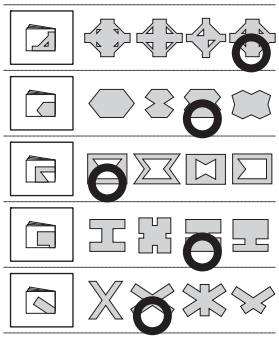

問題 15

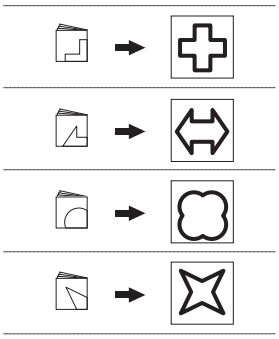

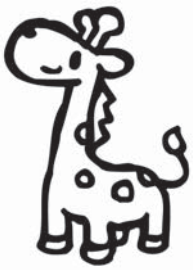