StepOne KidS

学習塾ステップワン オリジナル教材 幼児向けシリーズ

無料サンプル
ダイジェスト版

分野別くりかえし

さいころの展開図

この教材は
「分野別くりかえし　さいころの展開図」から
一部を抜き出したものです。

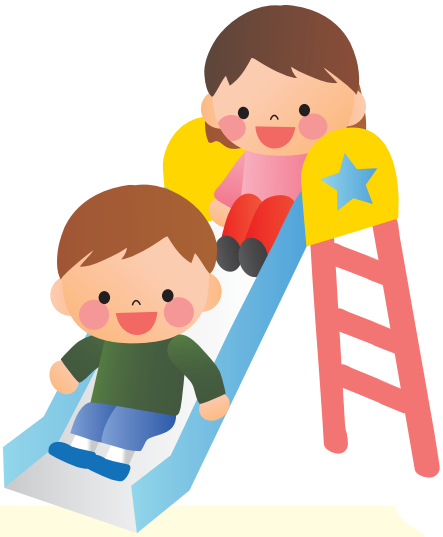

・教材の購入はこちら・

のびラボ！

http://nobilabo.com

ステップワン StepOne

※当教材データの複製、配布、譲渡、転売等を禁じます。
※当教材の記載内容の一切について無断転載や複写、引用等を禁じます。

ⓒ2015 Step One All Rights Reserved.

さいころの展開図一覧

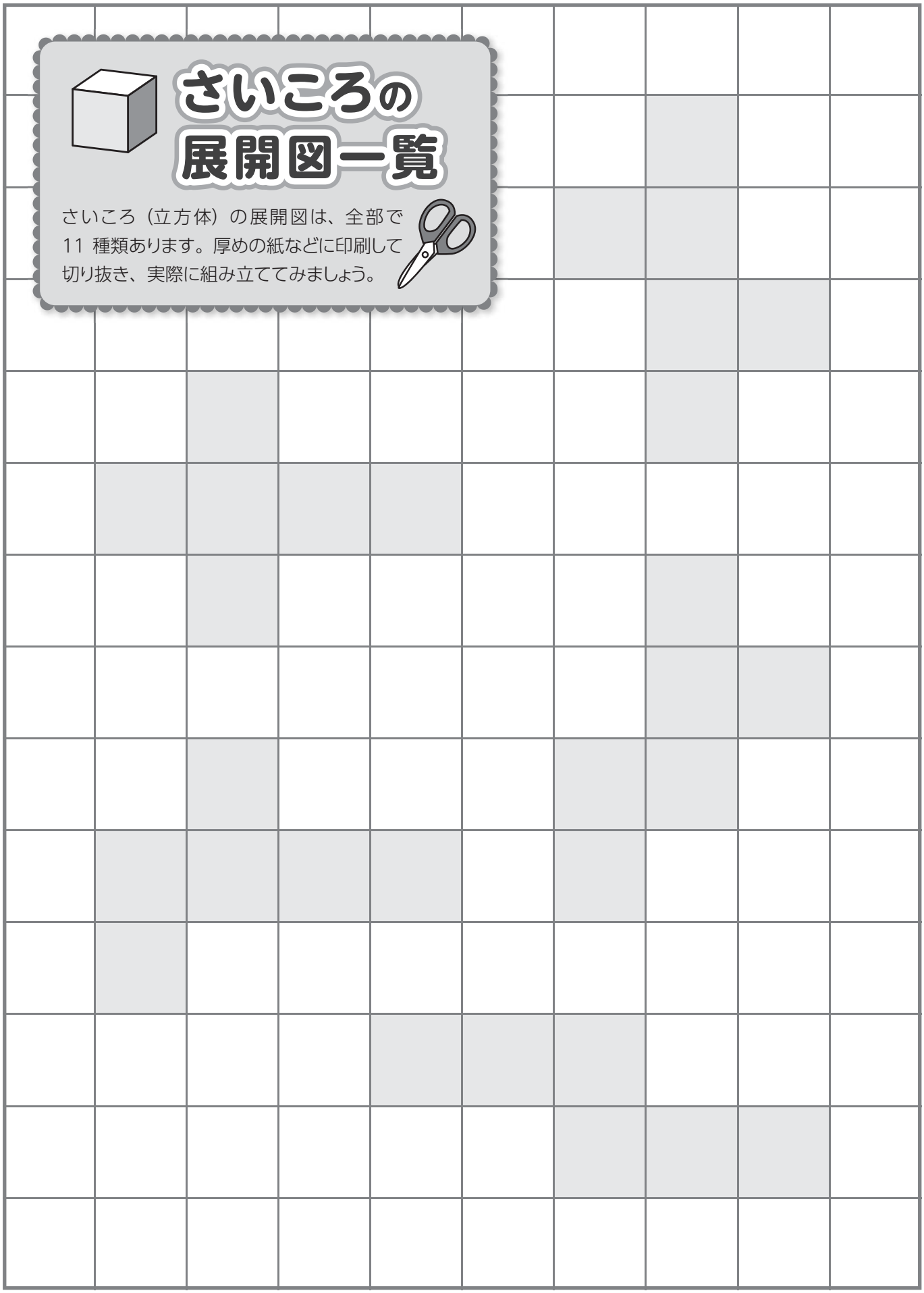

さいころ（立方体）の展開図は、全部で11 種類あります。厚めの紙などに印刷して切り抜き、実際に組み立ててみましょう。

付録：はじめに (2)

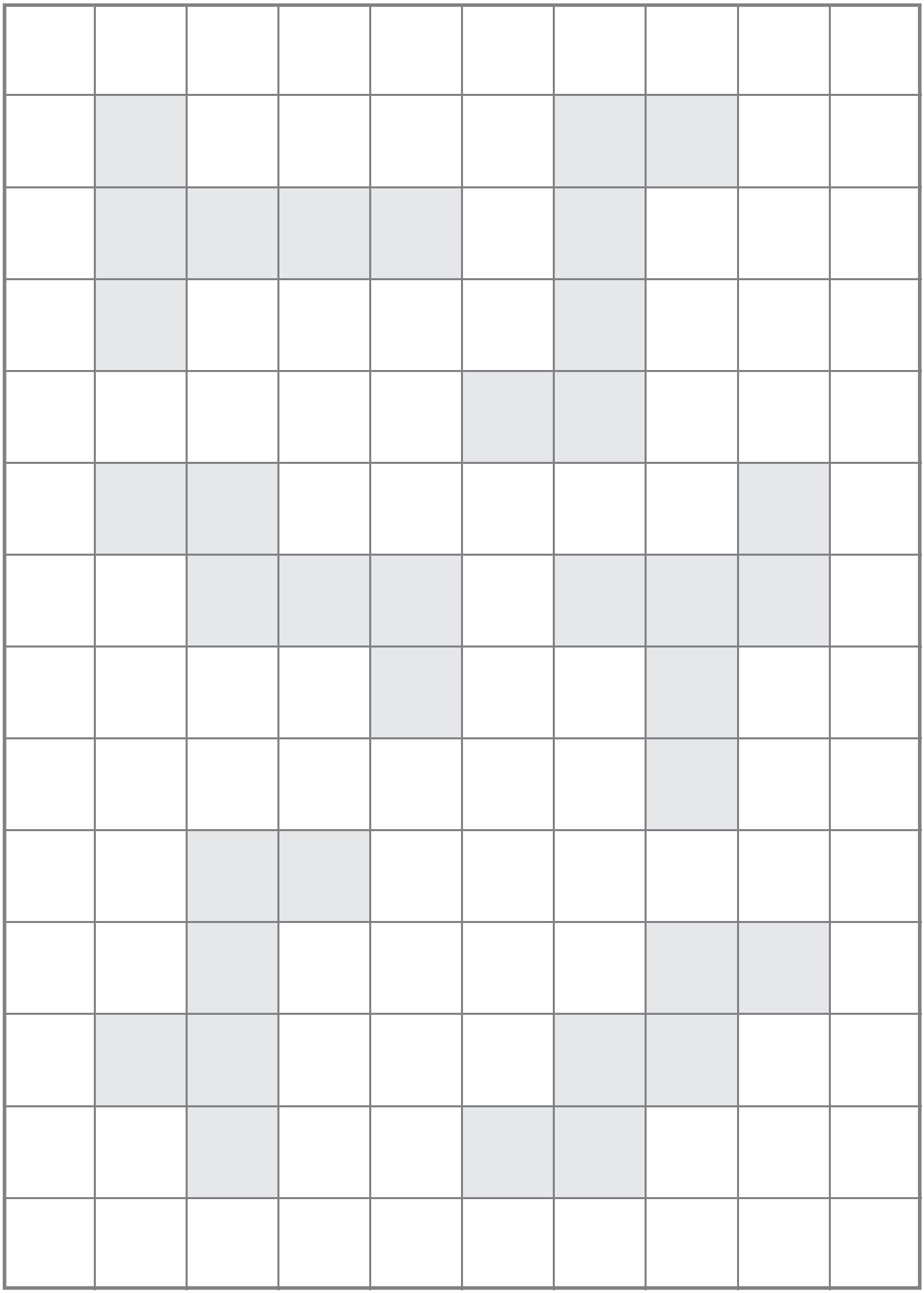

問題 1

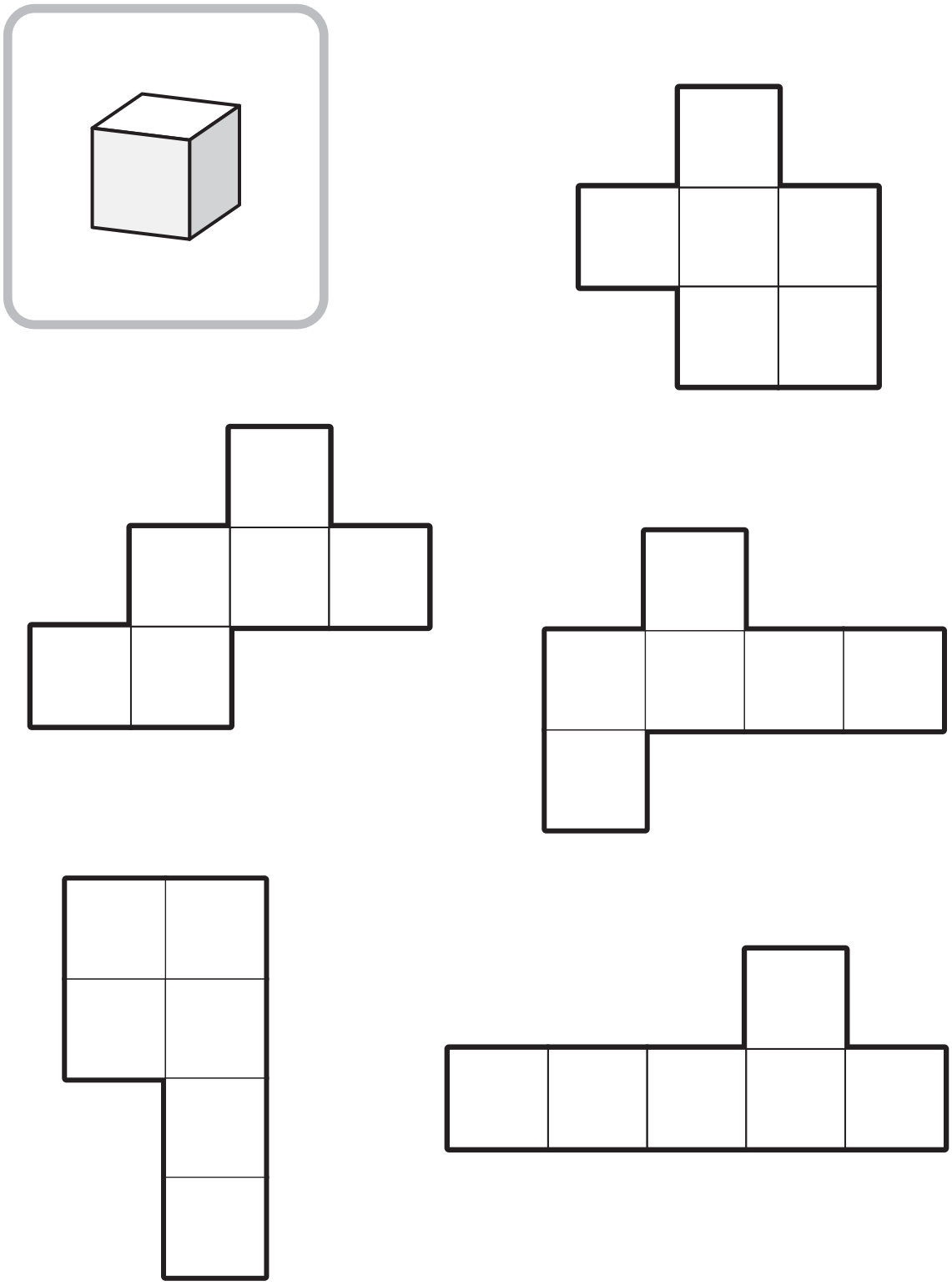

分野別くりかえし
さいころの展開図・SAMPLE

わくの中にあるような、さいころをつくることができるかたちはどれですか。
２つ探して◯をつけてください。

問題 2

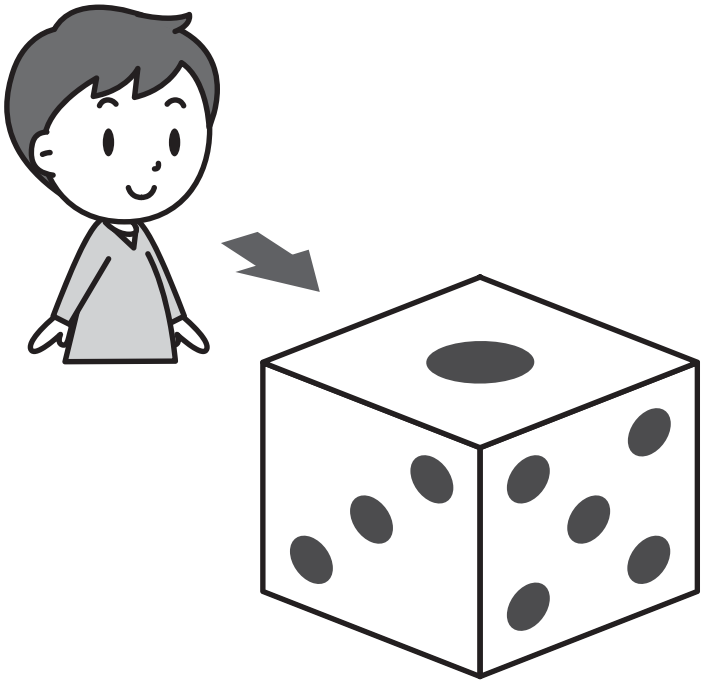

分野別くりかえし
さいころの展開図・SAMPLE

男の子のほうからさいころを見ると、どの面が見えますか。
下の４つから選んで、その下のわくの中に◯をつけてください。

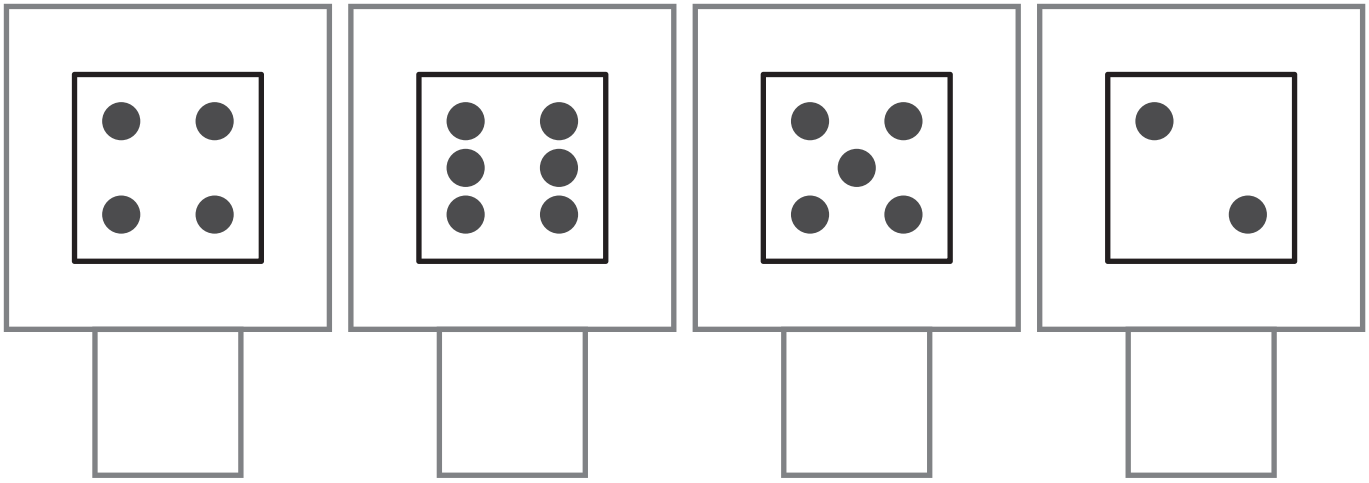

問題 3

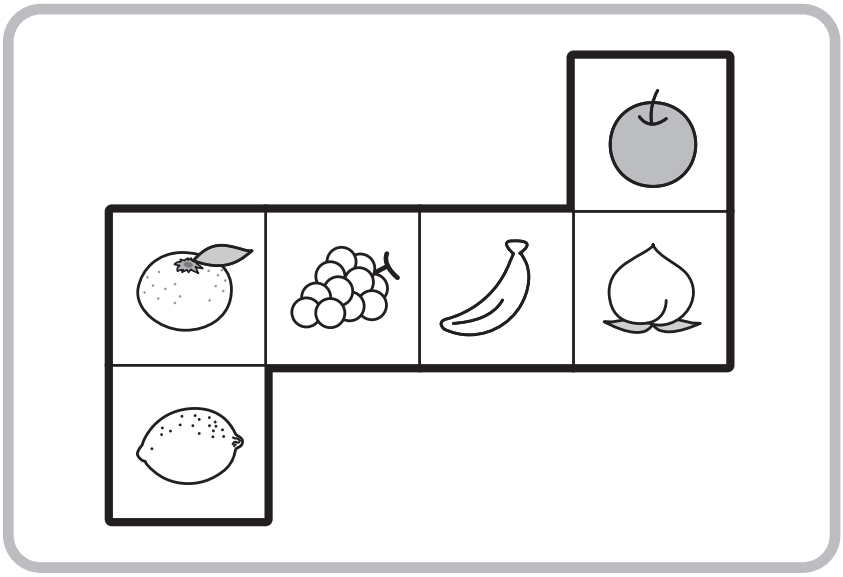

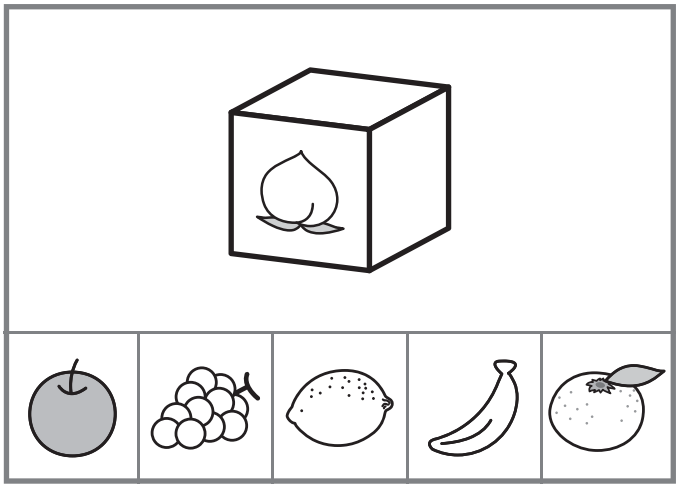

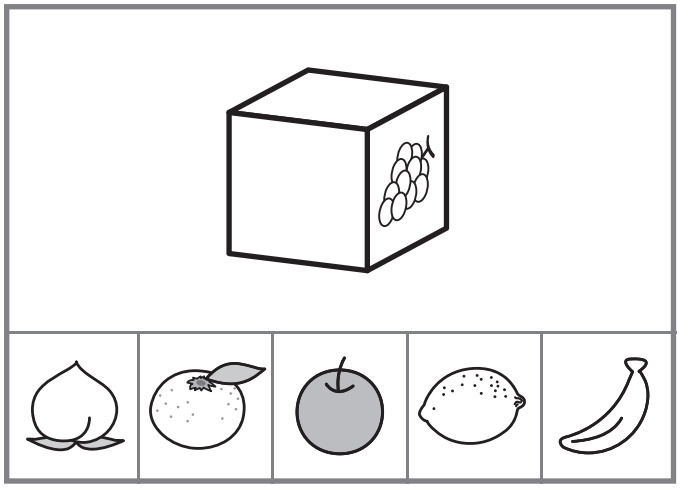

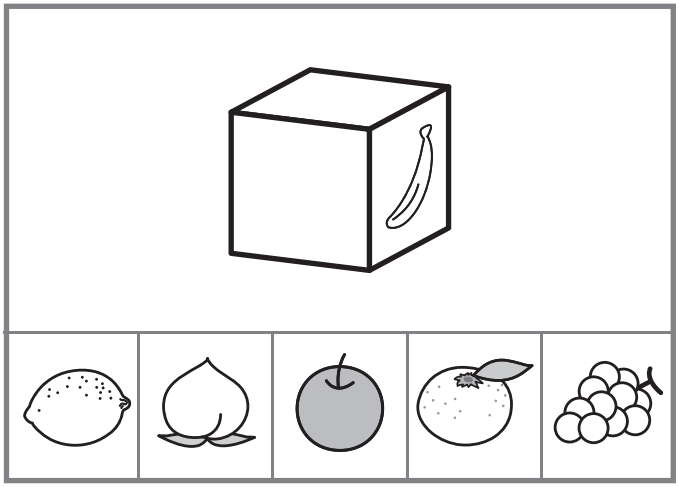

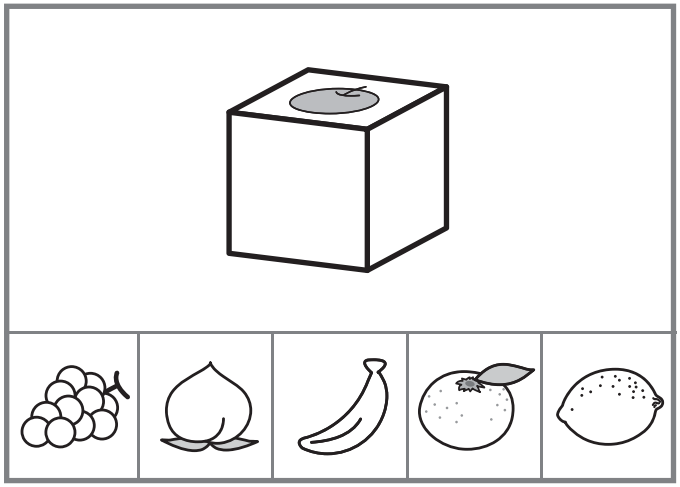

分野別くりかえし
さいころの展開図・SAMPLE

上のわくの中にあるかたちを組み立てて、さいころをつくりました。
そのさいころをそれぞれ下のようにおいたとき、もようが見えている面のうら側はどのもようですか。その下から選んで◯をつけてください。

問題 1

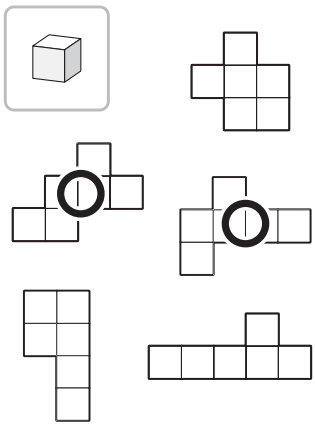

問題 2

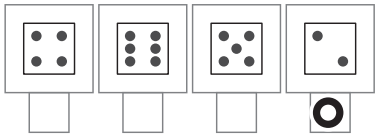

問題 3

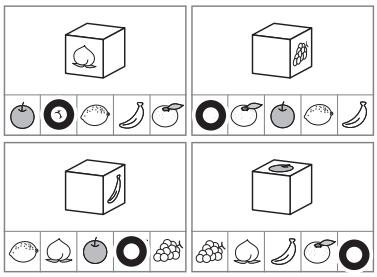

※解答例は簡略表記のため、わかりやすく大きめに表記しています。

もっとやろう！
製品版のご購入はこちら
のびラボ!
http://nobilabo.com

よろしければ facebook にいいね！をお願いします♪
http://www.facebook.com/nobilabo

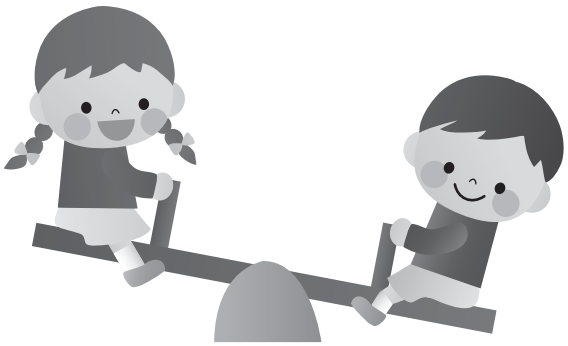