StepOne KidS

学習塾ステップワン オリジナル教材 幼児向けシリーズ

無料サンプル
ダイジェスト版

分野別くりかえし

数の構成

この教材は
「分野別くりかえし　数の構成」シリーズから
一部を抜き出したものです。

［収録教材］

- 問題 1 ～ 5　… Step.1
- 問題 6 ～ 10　… Step.2
- 問題 11 ～ 15 … Step.3

※解答つき

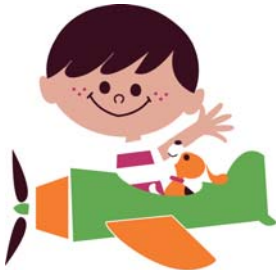

・教材の購入はこちら・

のびラボ！

http://nobilabo.com

ステップワン
StepOne

※当教材データの複製、配布、譲渡、転売等を禁じます。
※当教材の記載内容の一切について無断転載や複写、引用等を禁じます。
©2012 Step One All Rights Reserved.

問題 1

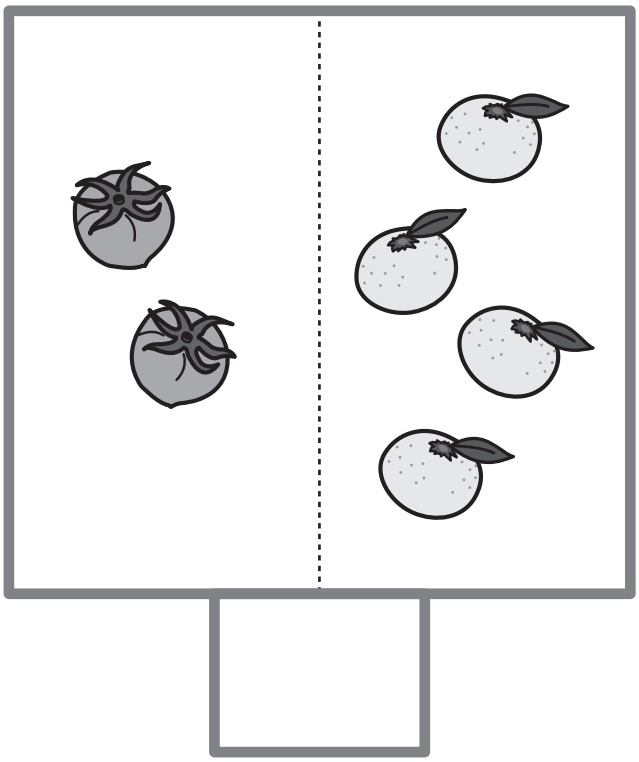

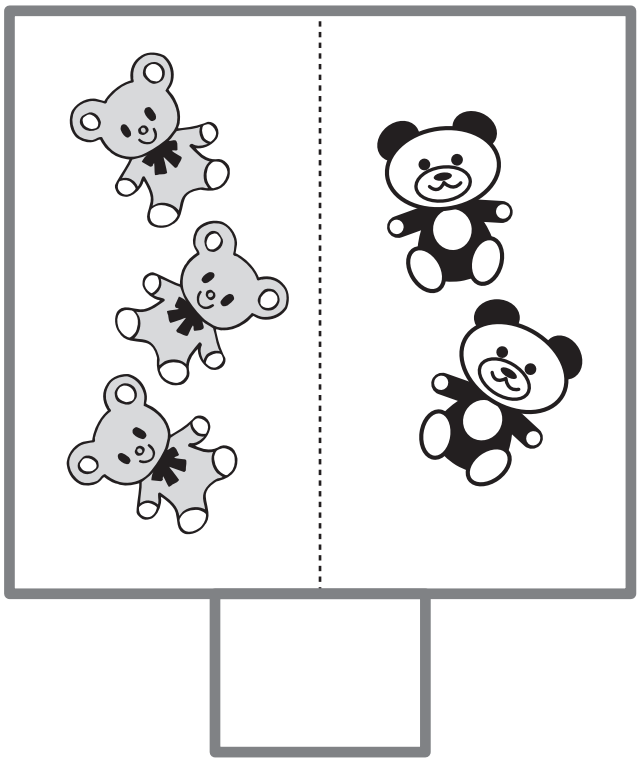

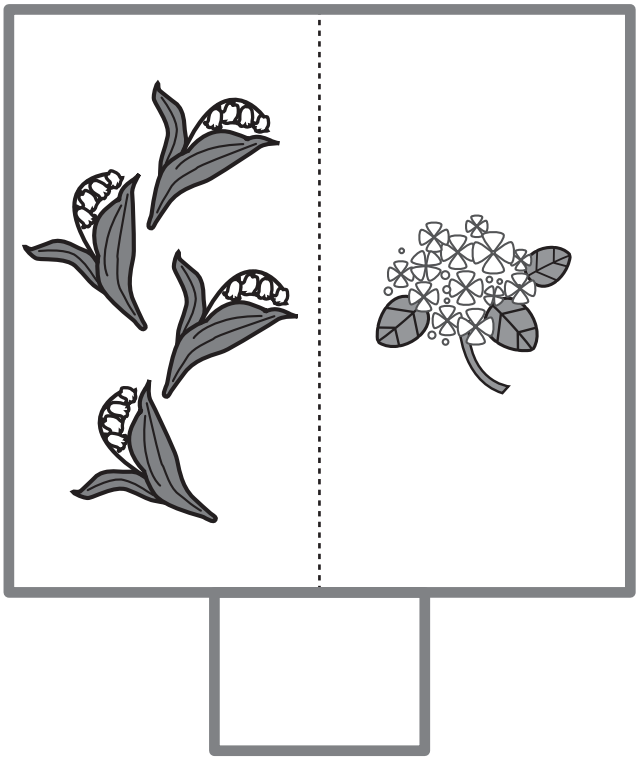

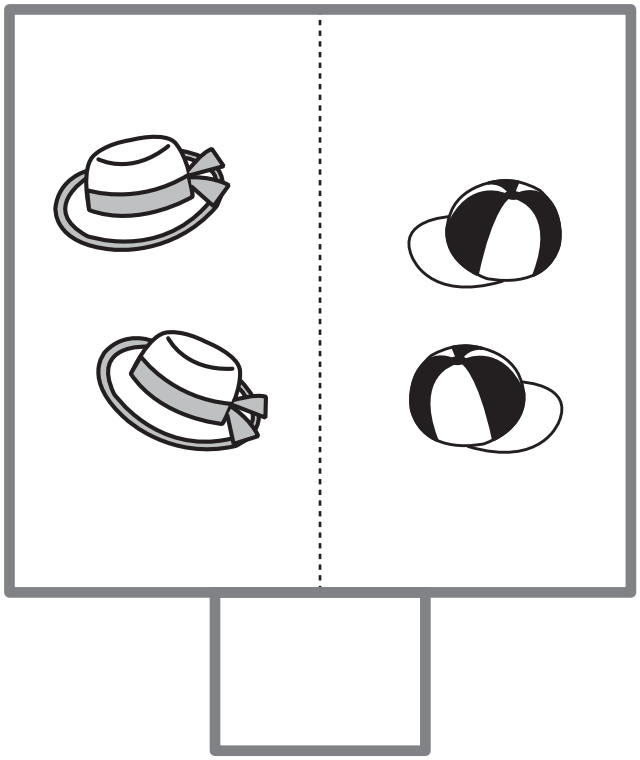

左と右のものの数が、合わせて５になるものに○をつけましょう。

問題 2

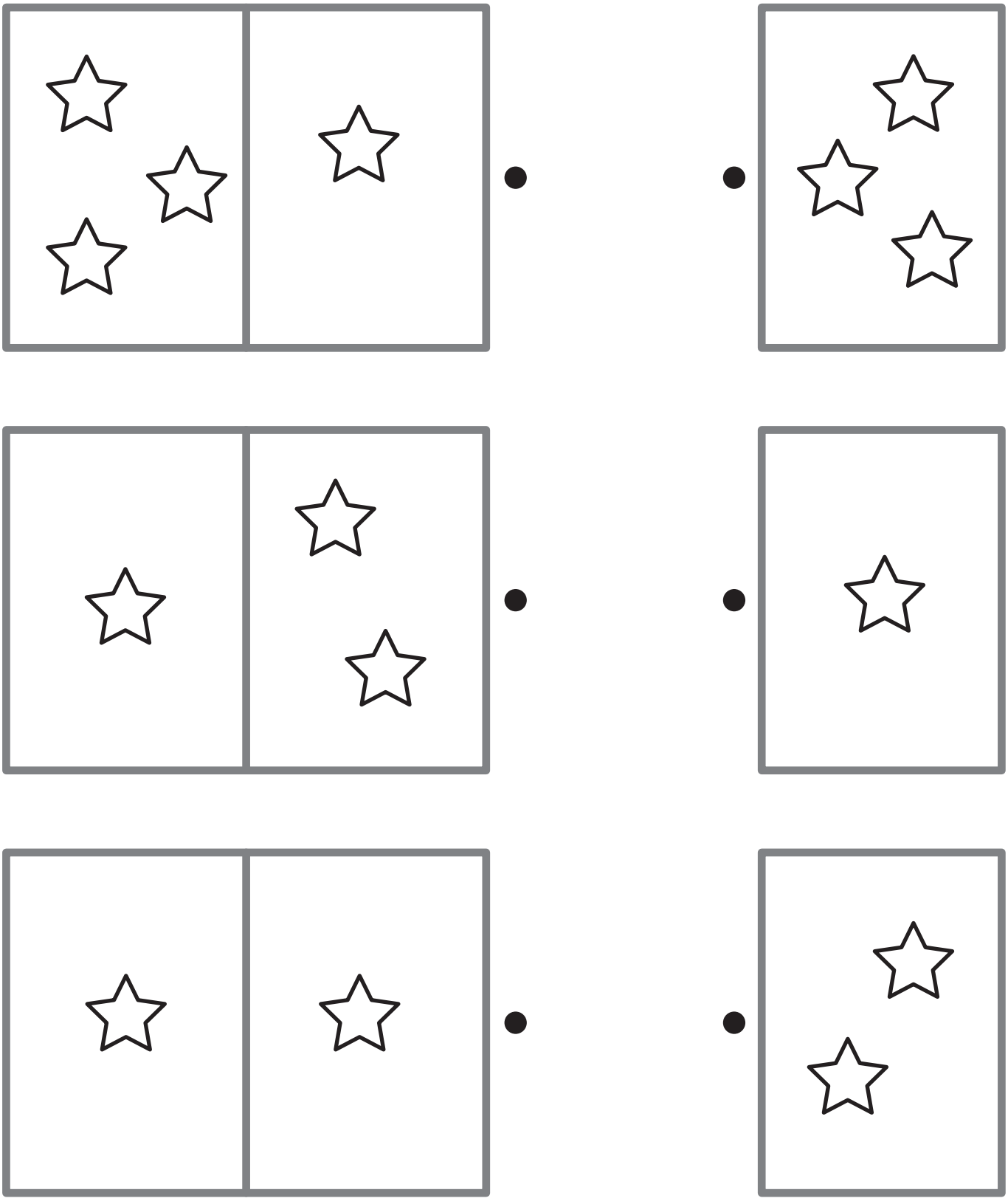

左の２つのものを合わせた数に、あといくつ合わせると５になりますか。
正しいものを右から選び、線で結びましょう。

問題 3

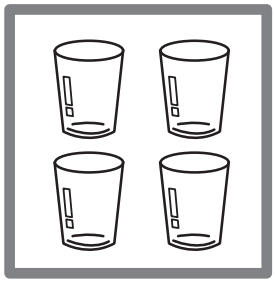

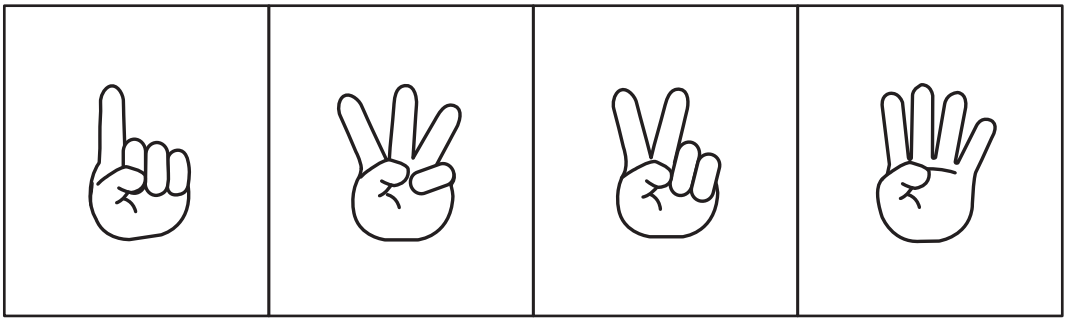

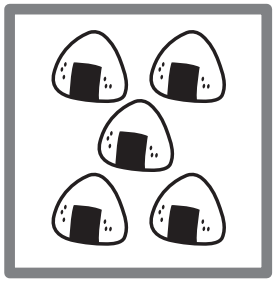

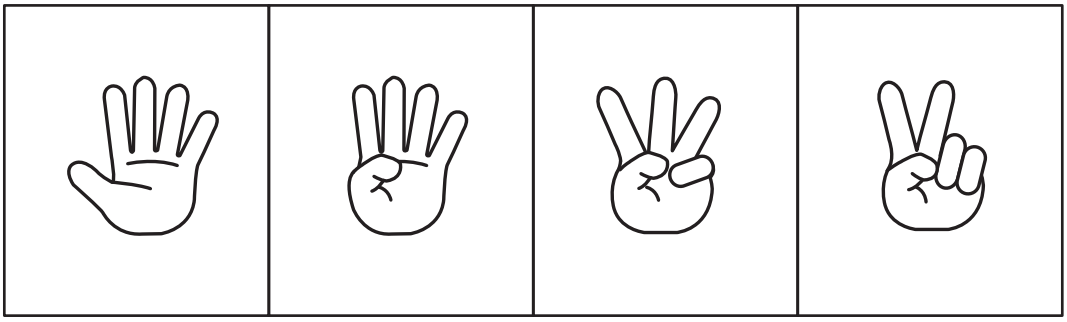

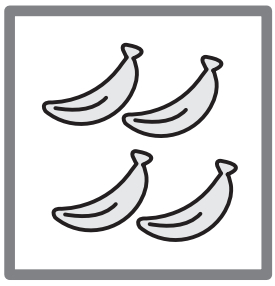

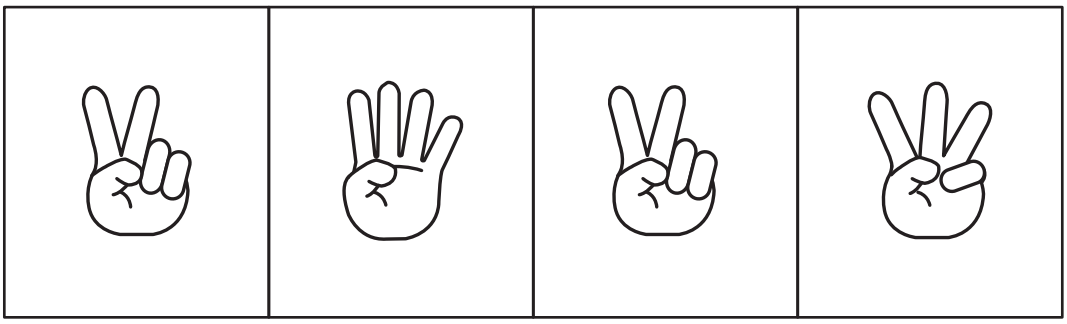

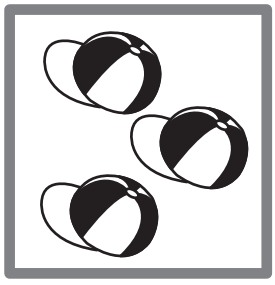

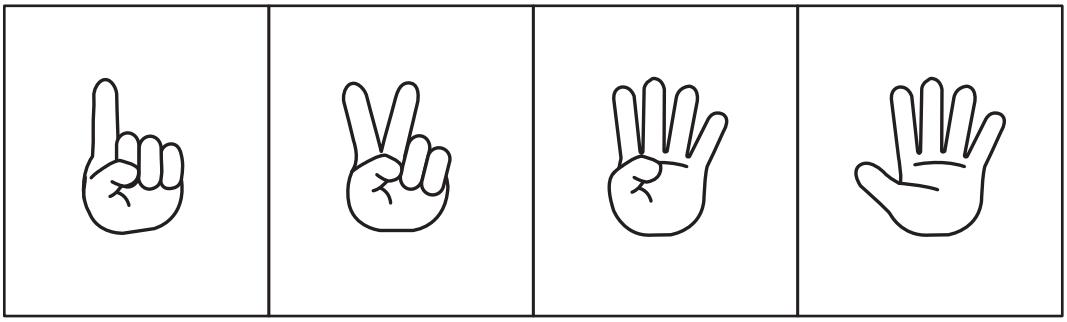

左はしの絵の数にするには、右のどれとどれを合わせればよいでしょうか。
２つずつ選んで○をつけましょう。

問題 4

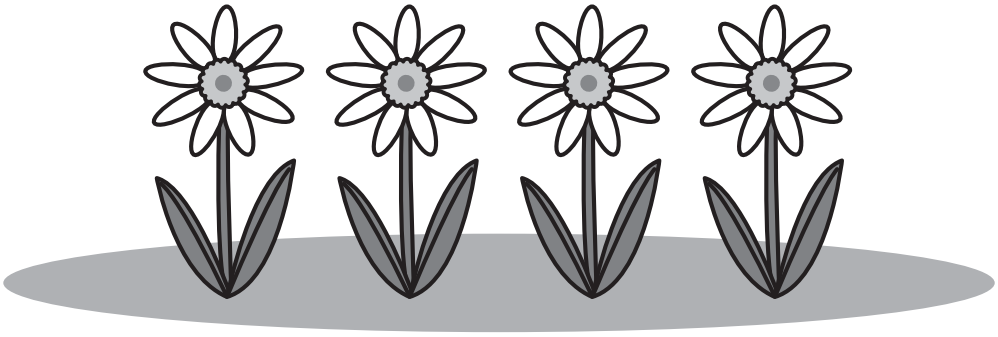

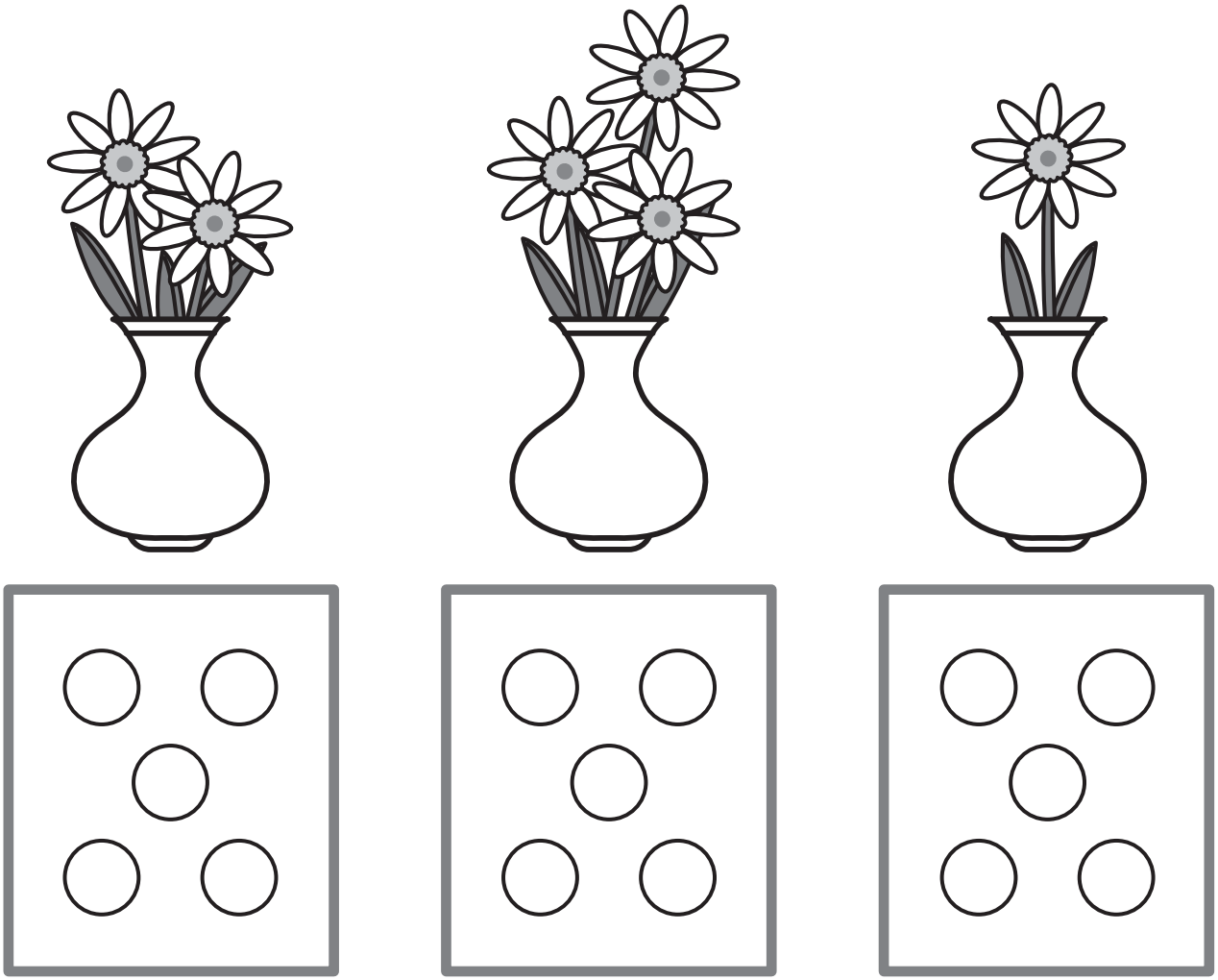

お花が、道ばたに 4 本 咲いています。そのお花を、下の絵の数だけつんで花びんにいけました。すると、お花は道ばたに何本 残っていますか。
その数だけ○をえんぴつでぬりましょう。

問題 5

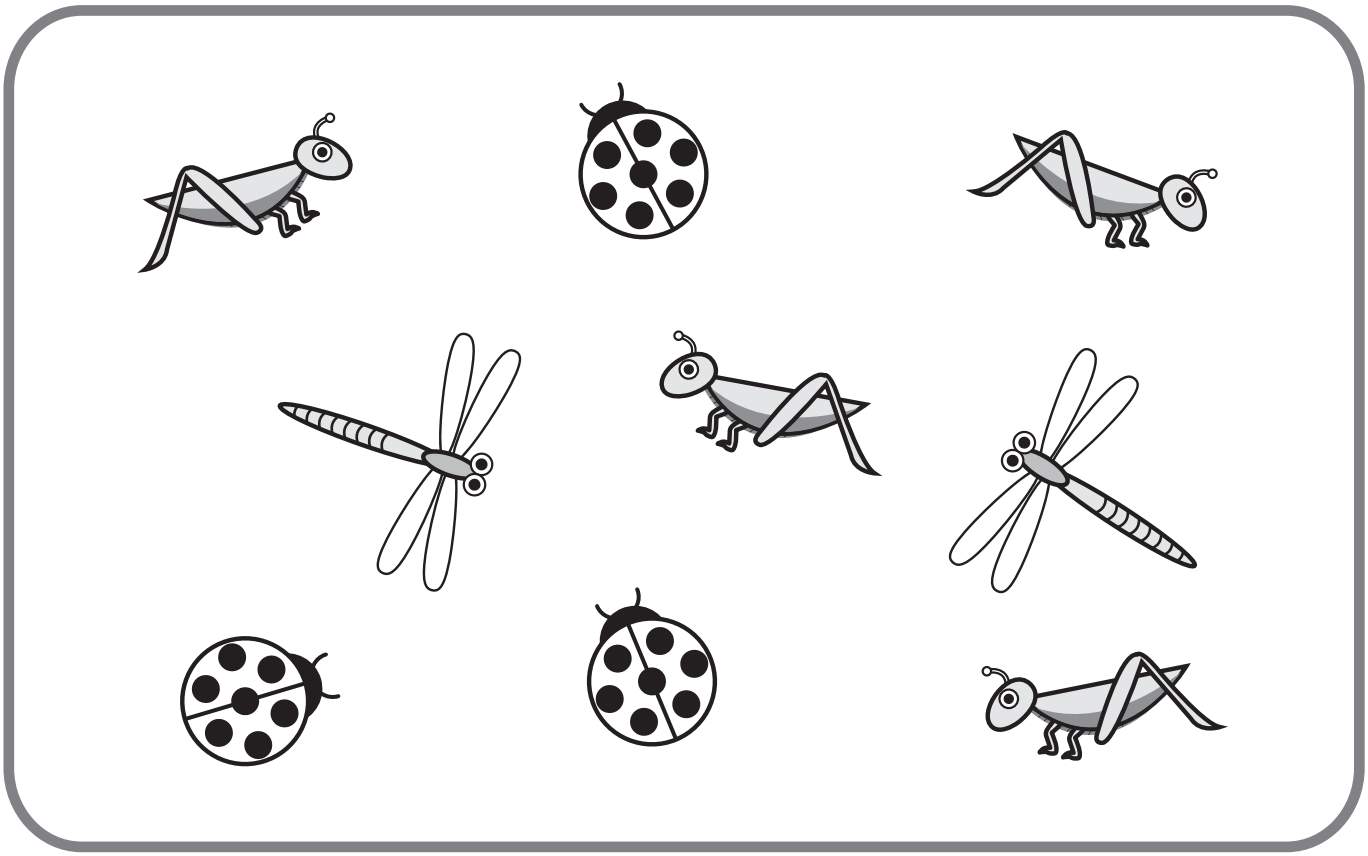

トンボ、バッタ、テントウムシが下の絵の数だけいます。
それぞれあと何匹で５匹になりますか。
その数だけ下の枠に○をかきましょう。

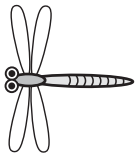	
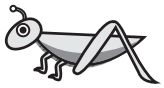	
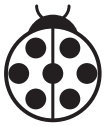	

問題 6

⚀ 左と右のものの数が、合わせて６になるものに◯をつけましょう。

⚂ 左と右のものの数が、合わせて７になるものに◯をつけましょう。

⚀

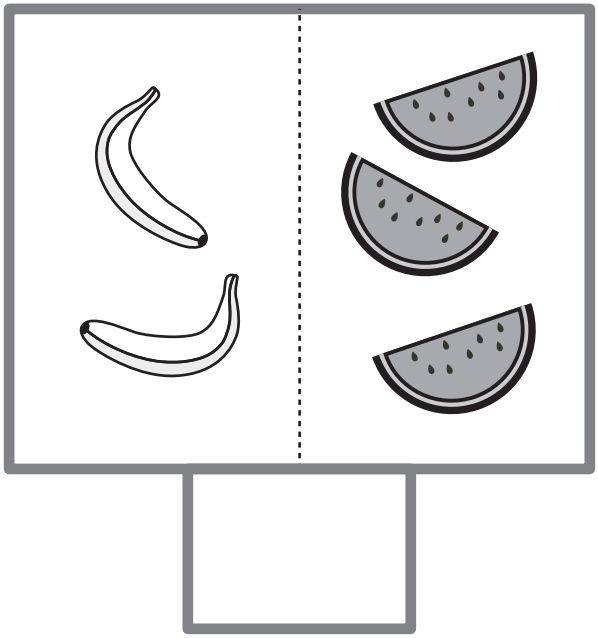

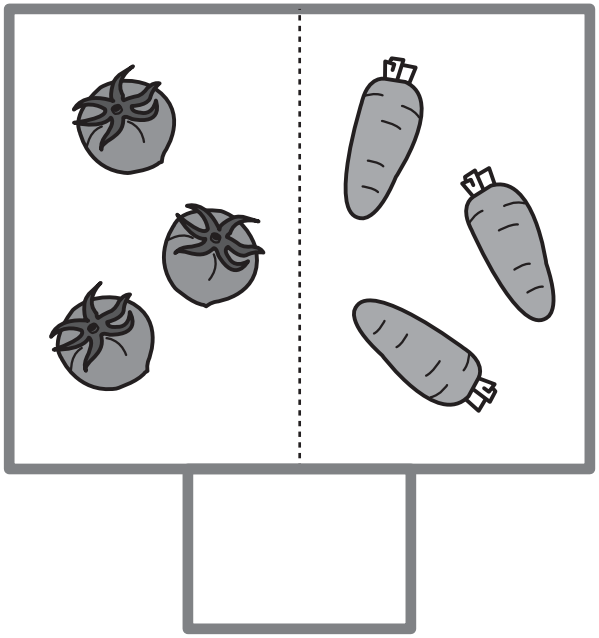

⚂

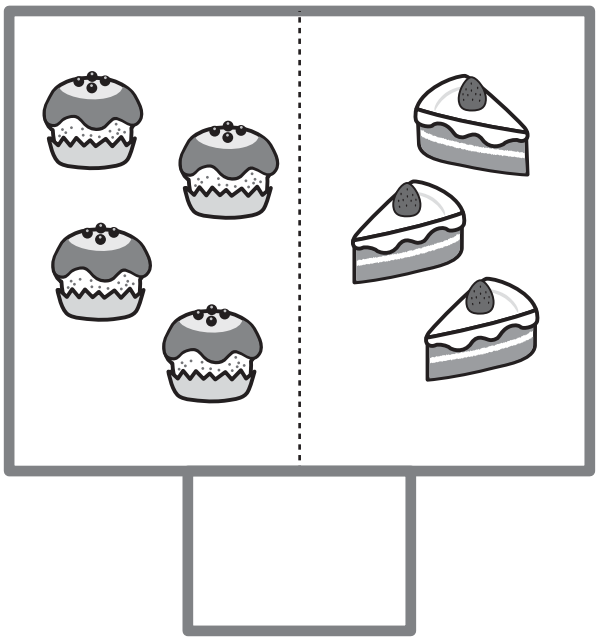

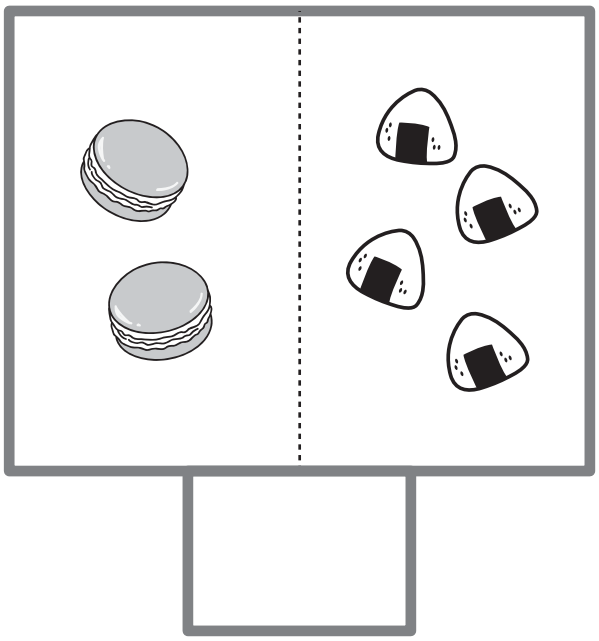

問題 7

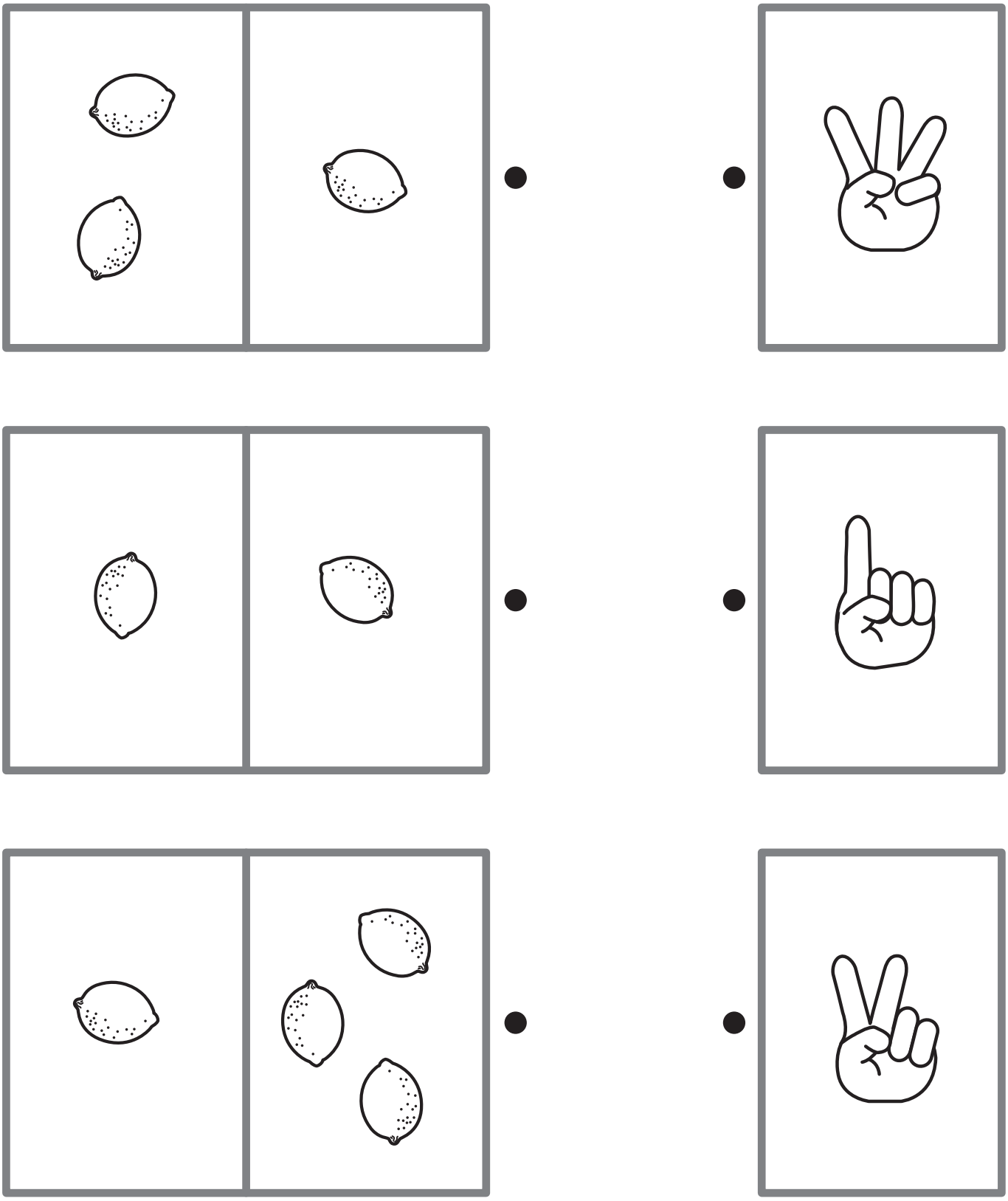

左の２つのものを合わせた数と、右の指の数を合わせて、
５になるように線で結びましょう。

問題 8

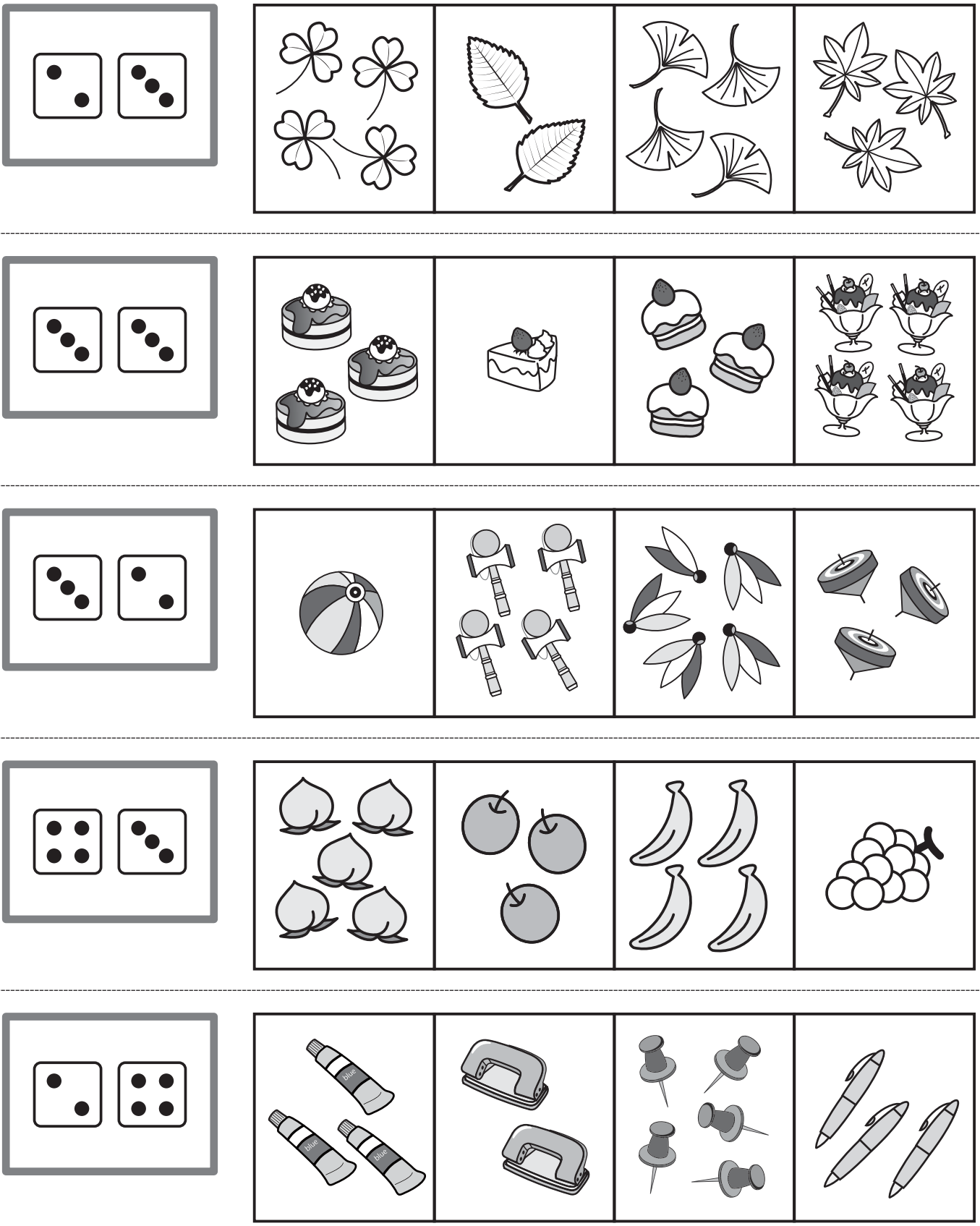

左のサイコロの目の数にするには、右のどれとどれを合わせればよいでしょうか。２つずつ選んで○をつけましょう。

問題 9

⚀ たて、よこに並んでいる３つの四角い枠の中の ● を合わせると、どちらも６になるようにします。あいている枠にその数だけ○をかきましょう。

⚁ たて、よこに並んでいる３つの四角い枠の中の ● を合わせると、どちらも７になるようにします。あいている枠にその数だけ○をかきましょう。

⚀

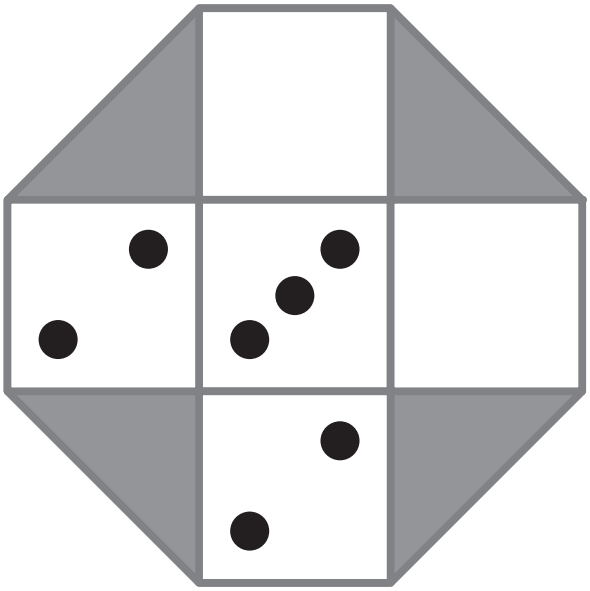

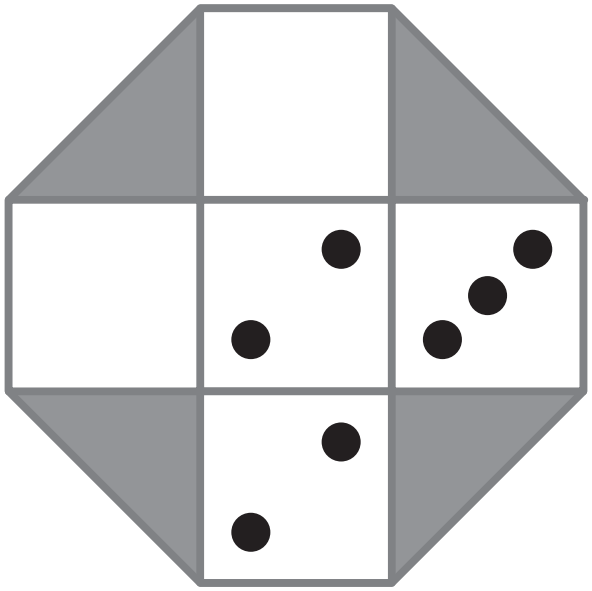

⚁

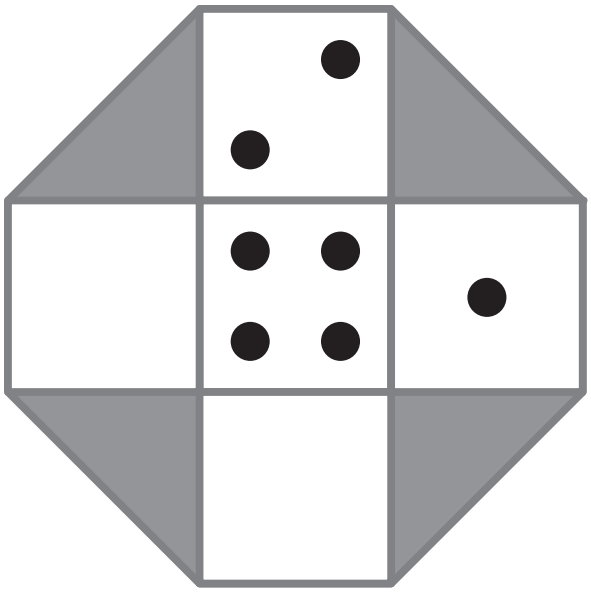

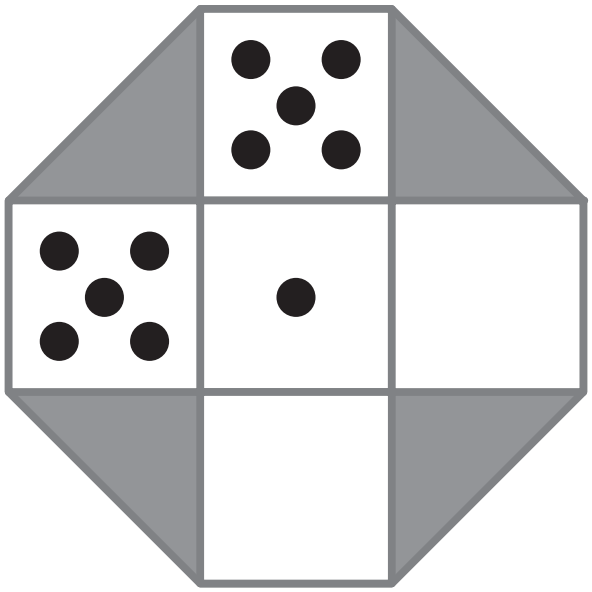

問題 10

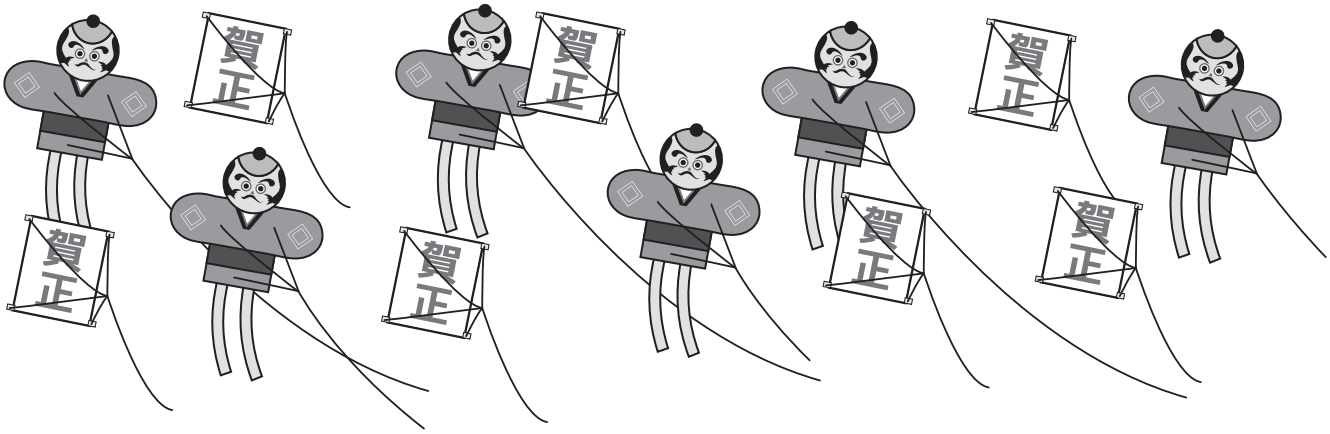

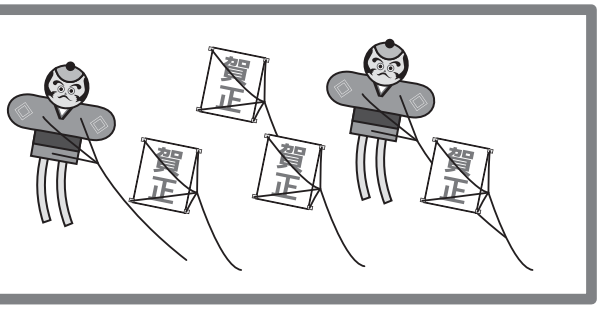

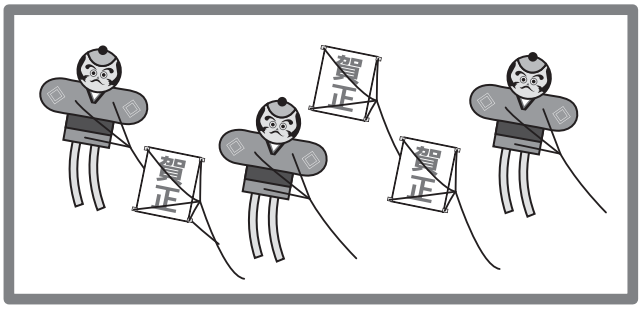

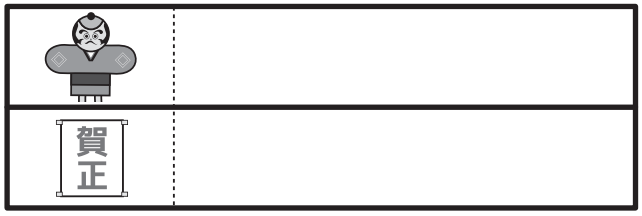

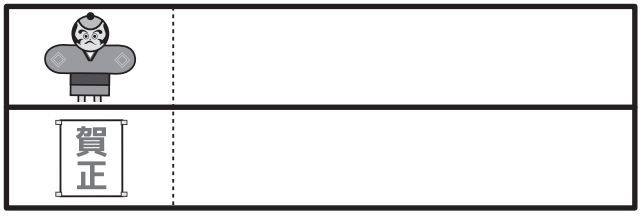

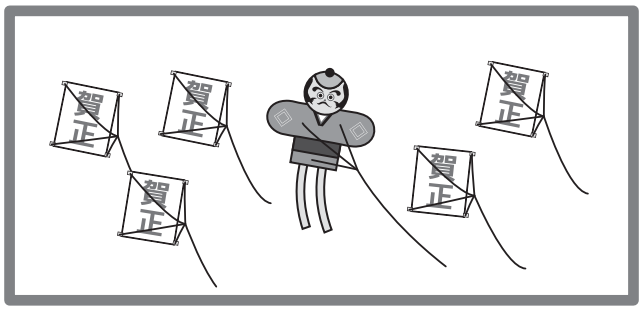

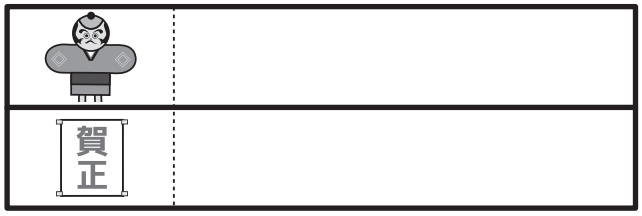

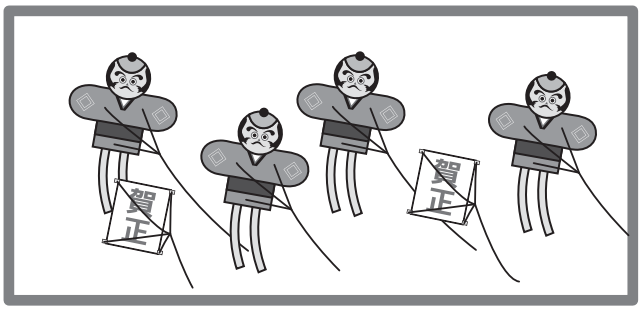

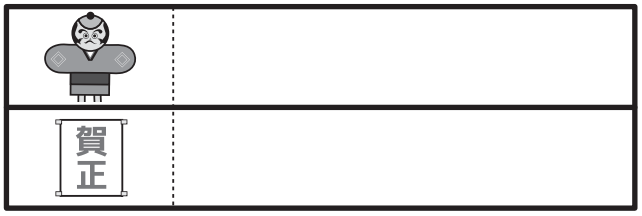

２種類のたこが下の絵の数だけあります。いま、□の中にある数だけ、たこがあがっています。このとき、まだあがっていないたこはそれぞれいくつありますか。その数だけ、下の枠に○をかきましょう。

問題 11

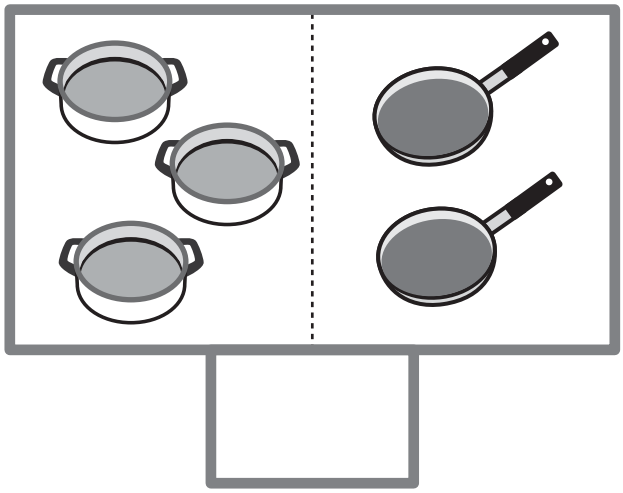

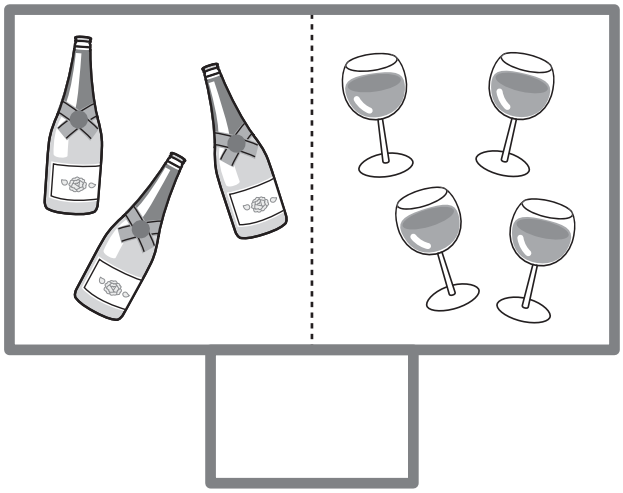

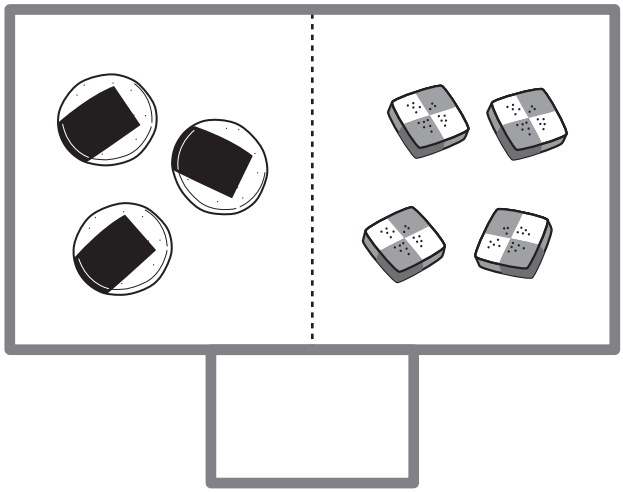

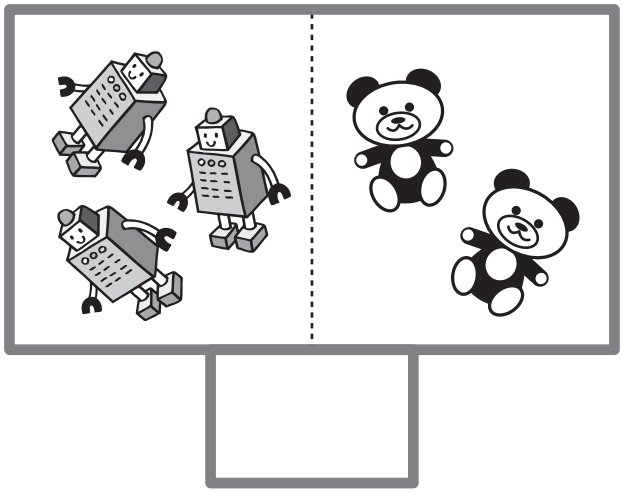

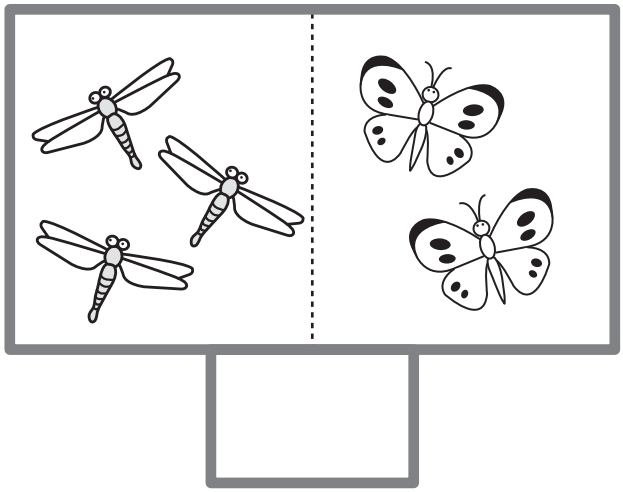

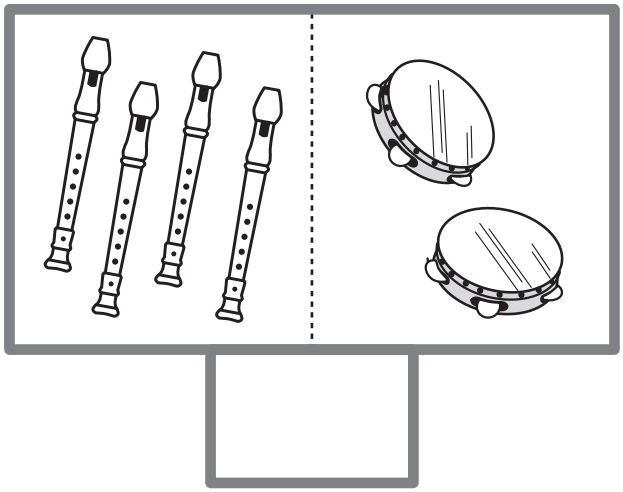

左と右のものの数が、合わせて５になるものに○をつけましょう。

また、６になるものには△を、７になるものには×をつけましょう。

問題 12

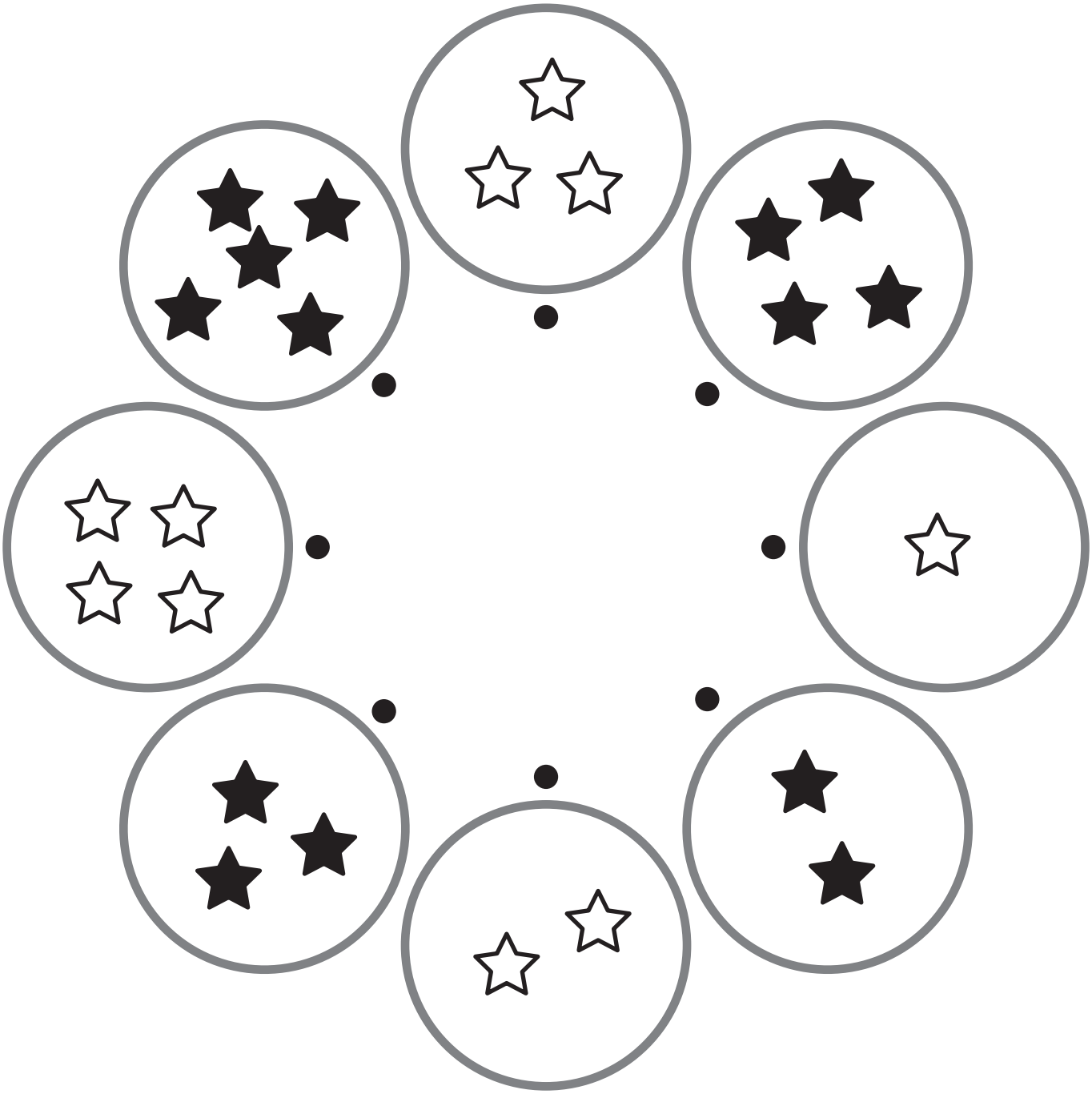

☆の入った○と、★の入った○を組み合わせて、
数を合わせると６になるように、線で結びましょう。

問題 13

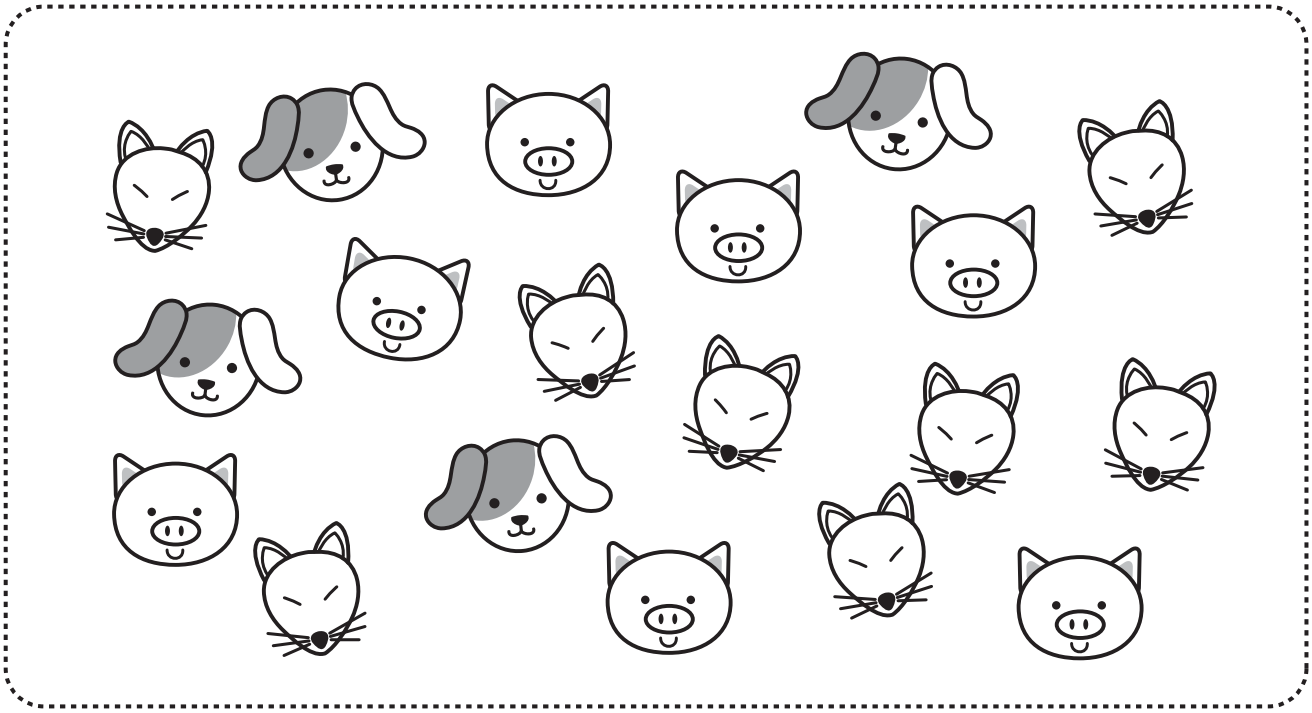

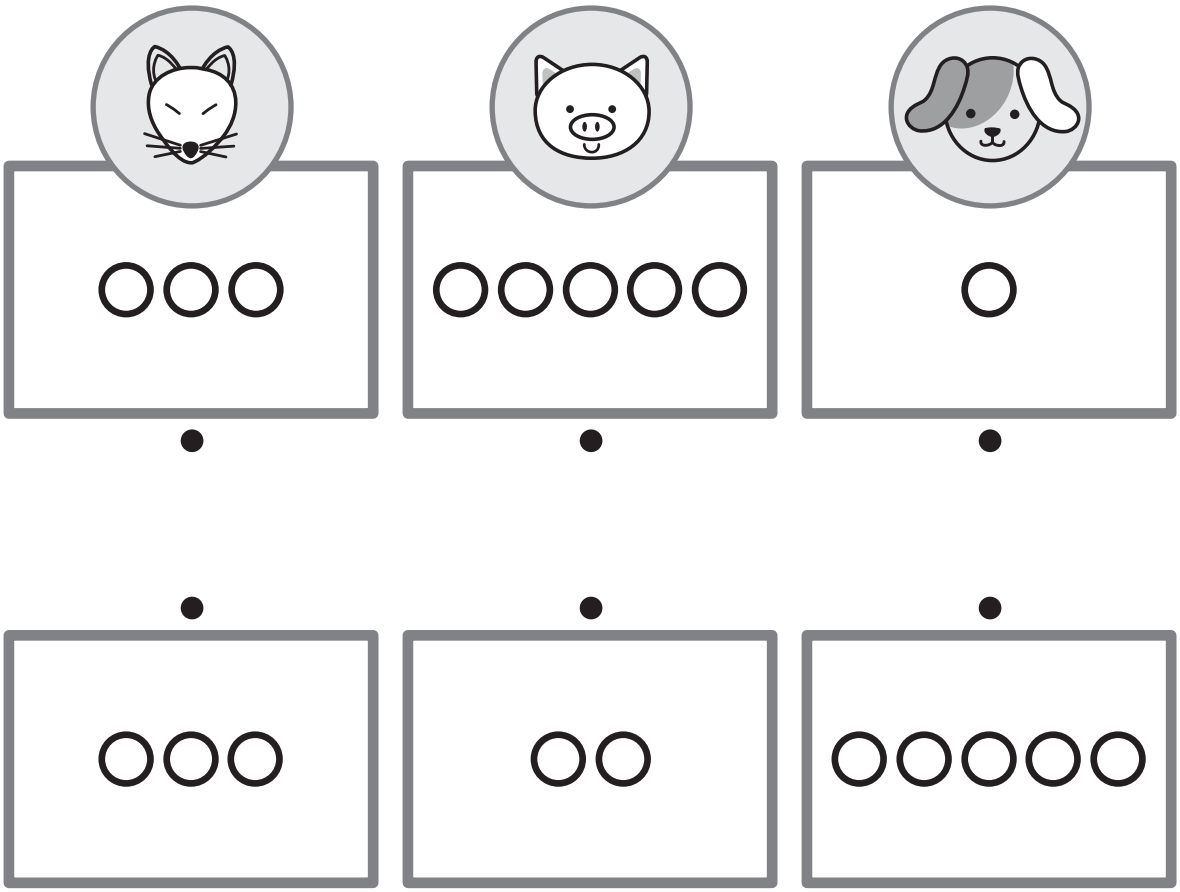

キツネ、ブタ、イヌが ⬚ の絵の数だけいます。
上の □ と、下の □ にある○の数を合わせると
絵と同じ数になるように、線で結びましょう。

問題 14

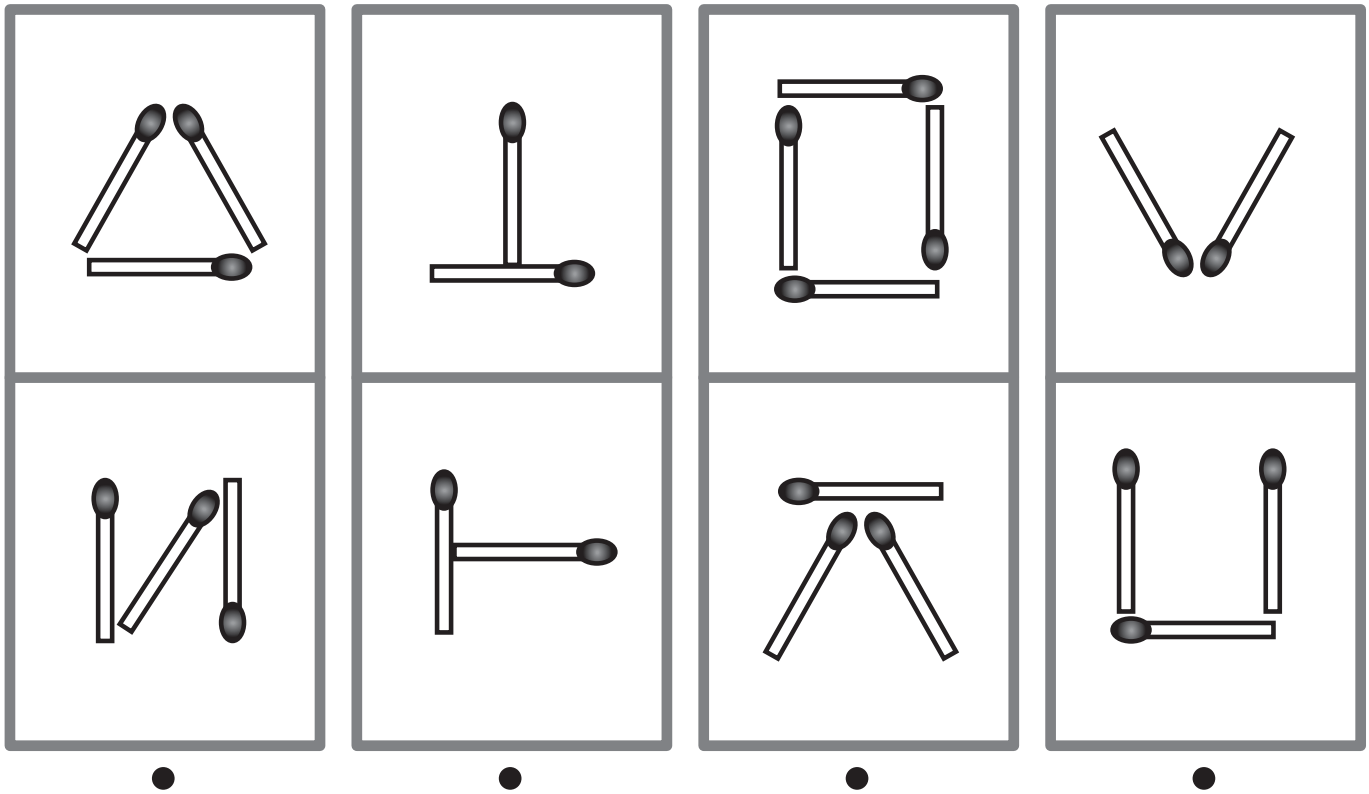

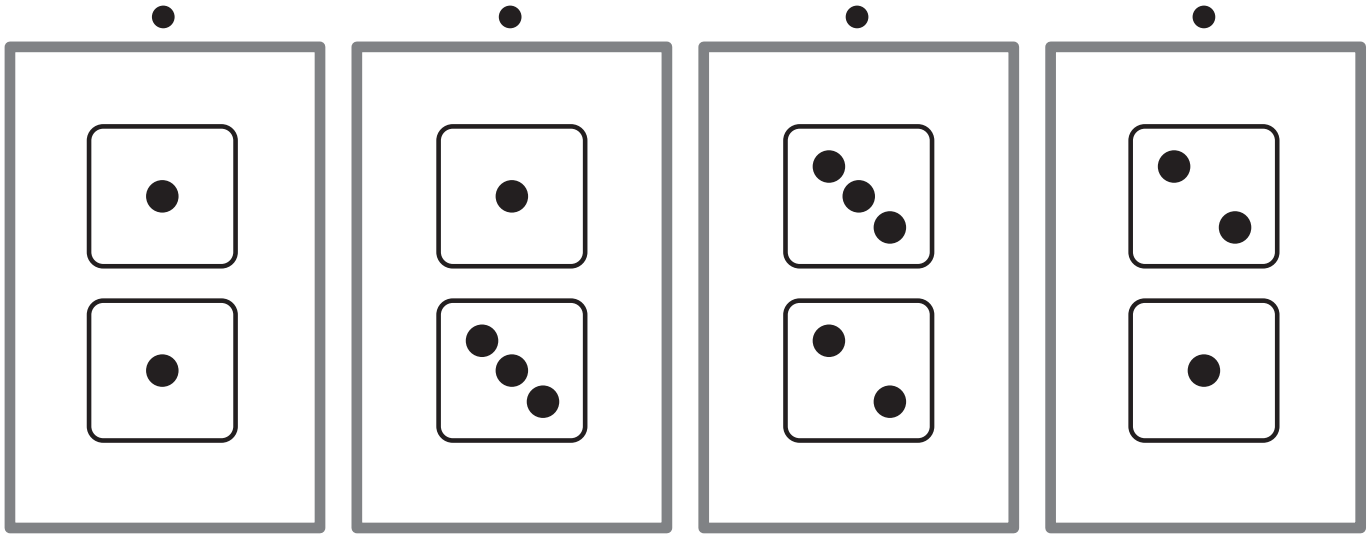

上の２つの□にあるマッチ棒と、下の□のサイコロの目を合わせた数が９になるように線で結びましょう。

問題 15

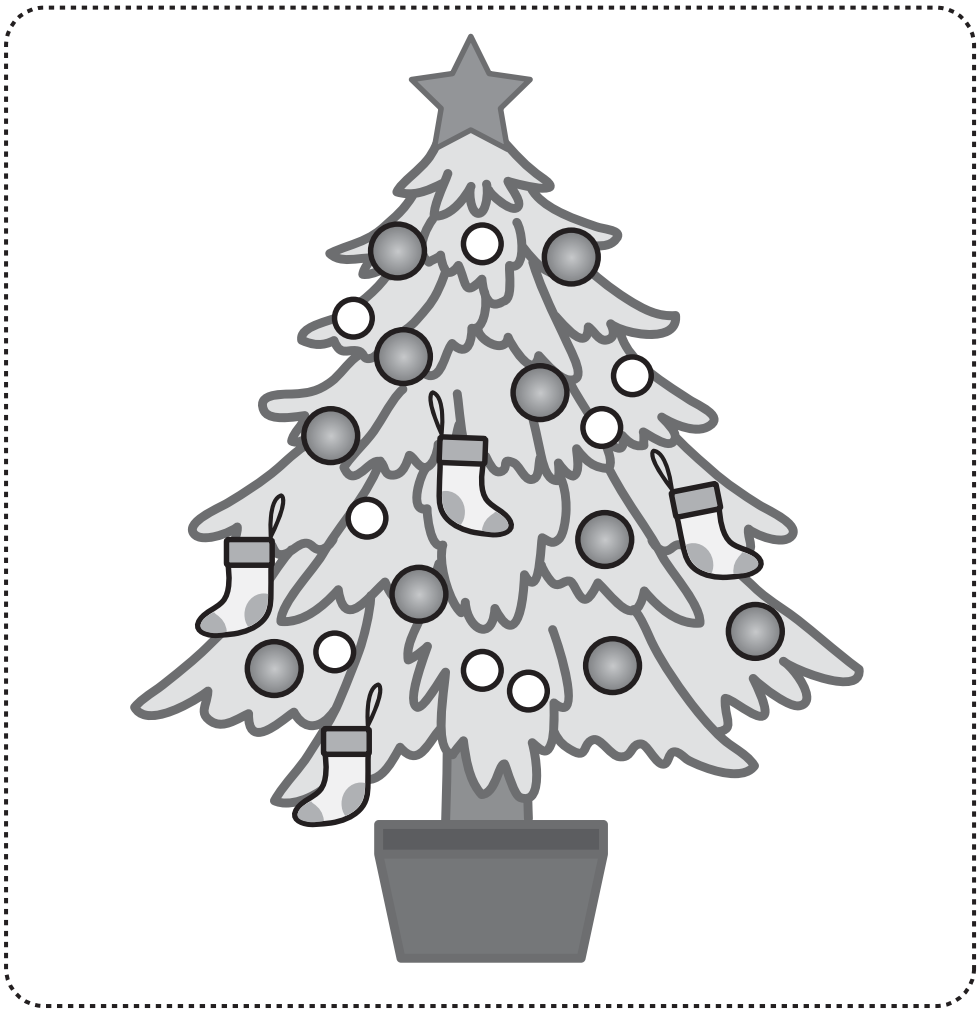

クリスマスツリーに、かざりを□の見本のようにつけたいと思います。
いま、下の絵の数だけ、かざりをツリーにつけました。残っているかざりは、
それぞれあといくつですか。右の枠にその数だけ○をかきましょう。

●●●●	
○○○○○	
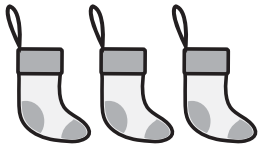	

解答

問題 1

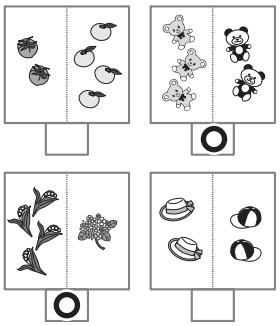

問題 2

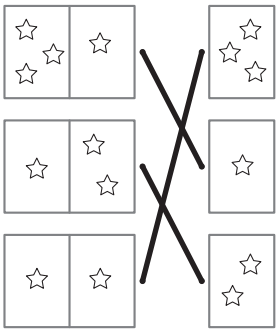

問題 3

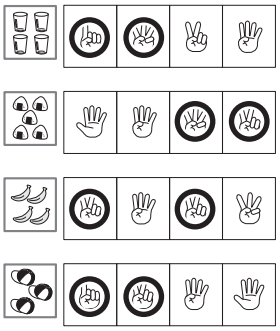

問題 4

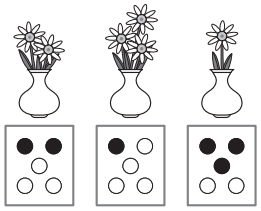

※解答例

問題 5

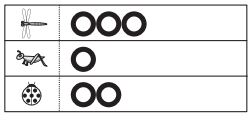

問題 6

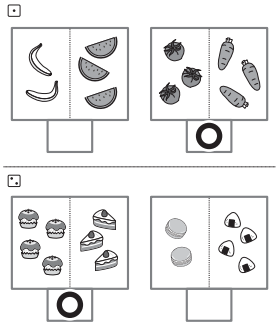

問題 7

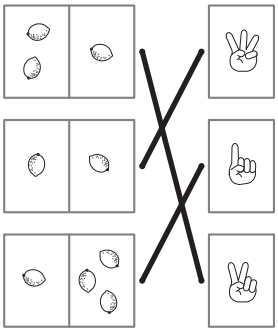

問題 8

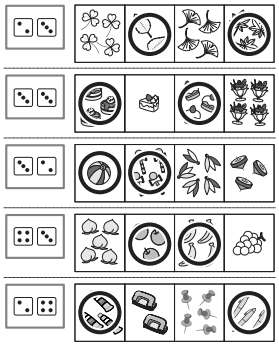

問題 9

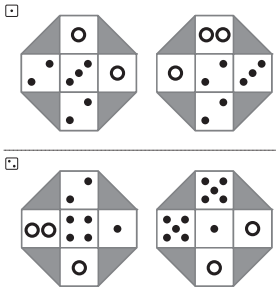

問題 10

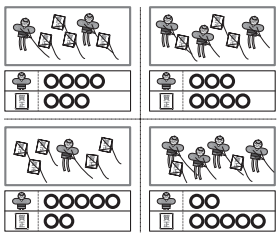

問題 11

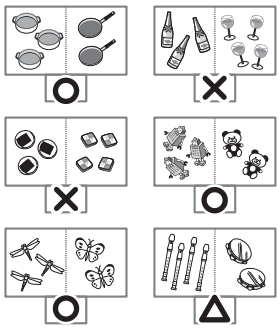

問題 12

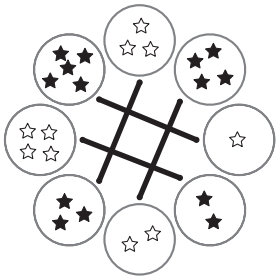

問題 13

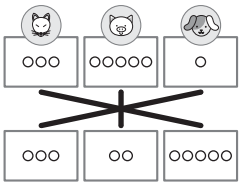

問題 14

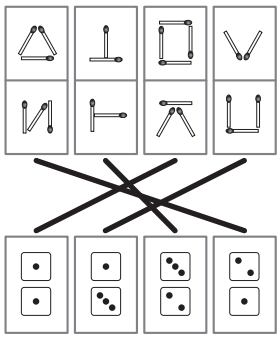

問題 15

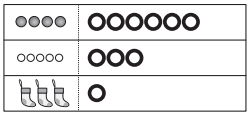

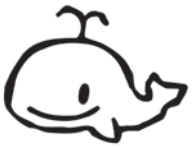