StepOne KidS

学習塾ステップワン オリジナル教材 幼児向けシリーズ

無料サンプル
ダイジェスト版

分野別くりかえし

さんかくパズル

この教材は
「分野別くりかえし　さんかくパズル」シリーズから
一部を抜き出したものです。

［収録教材］

- 問題 1 ～ 3 …… A
- 問題 4 ～ 6 …… B
- 問題 7 ～ 9 …… C

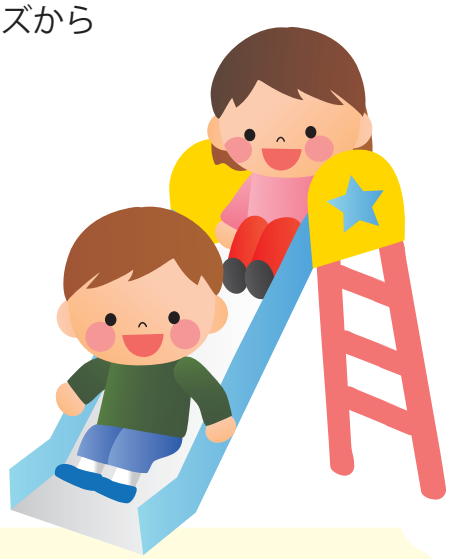

・教材の購入はこちら・

のびラボ！

https://nobilabo.com

ステップワン
StepOne

※当教材データの複製、配布、譲渡、転売等を禁じます。
※当教材の記載内容の一切について無断転載や複写、引用等を禁じます。
©2014 Step One All Rights Reserved.

問題 1

［分野別くりかえし］
さんかくパズルシリーズ・SAMPLE

左上のピースを２枚並べて、下にあるような形をそれぞれつくりました。
どのように並べたかわかるように、えんぴつで線をかきいれましょう。

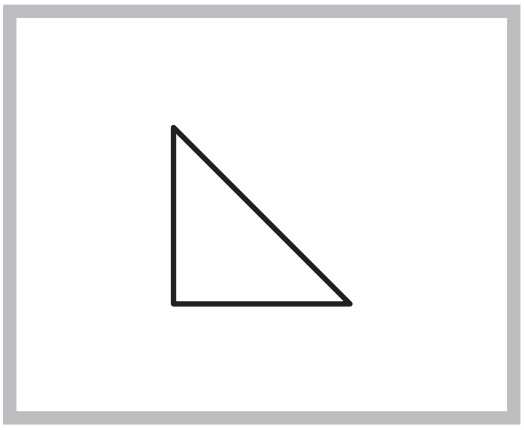

こたえのかきかた

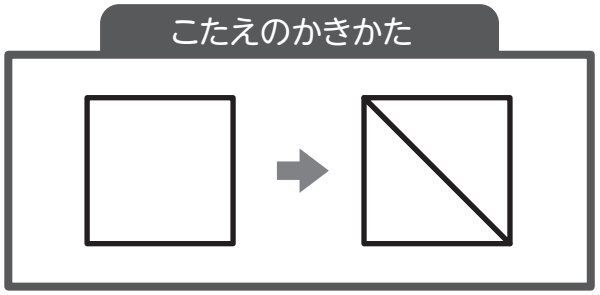

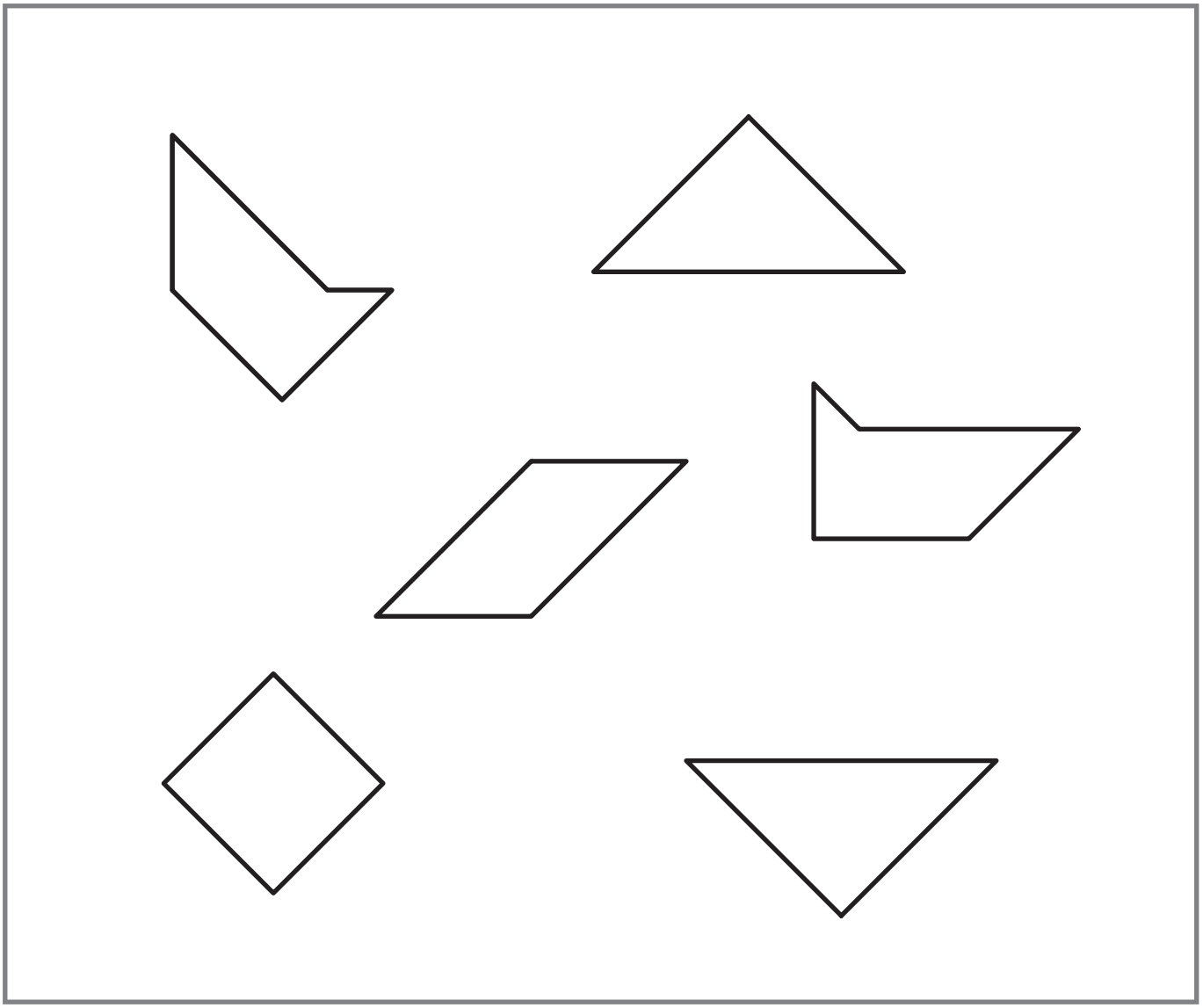

問題 2

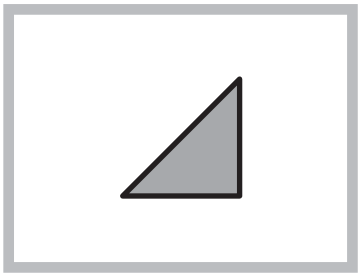

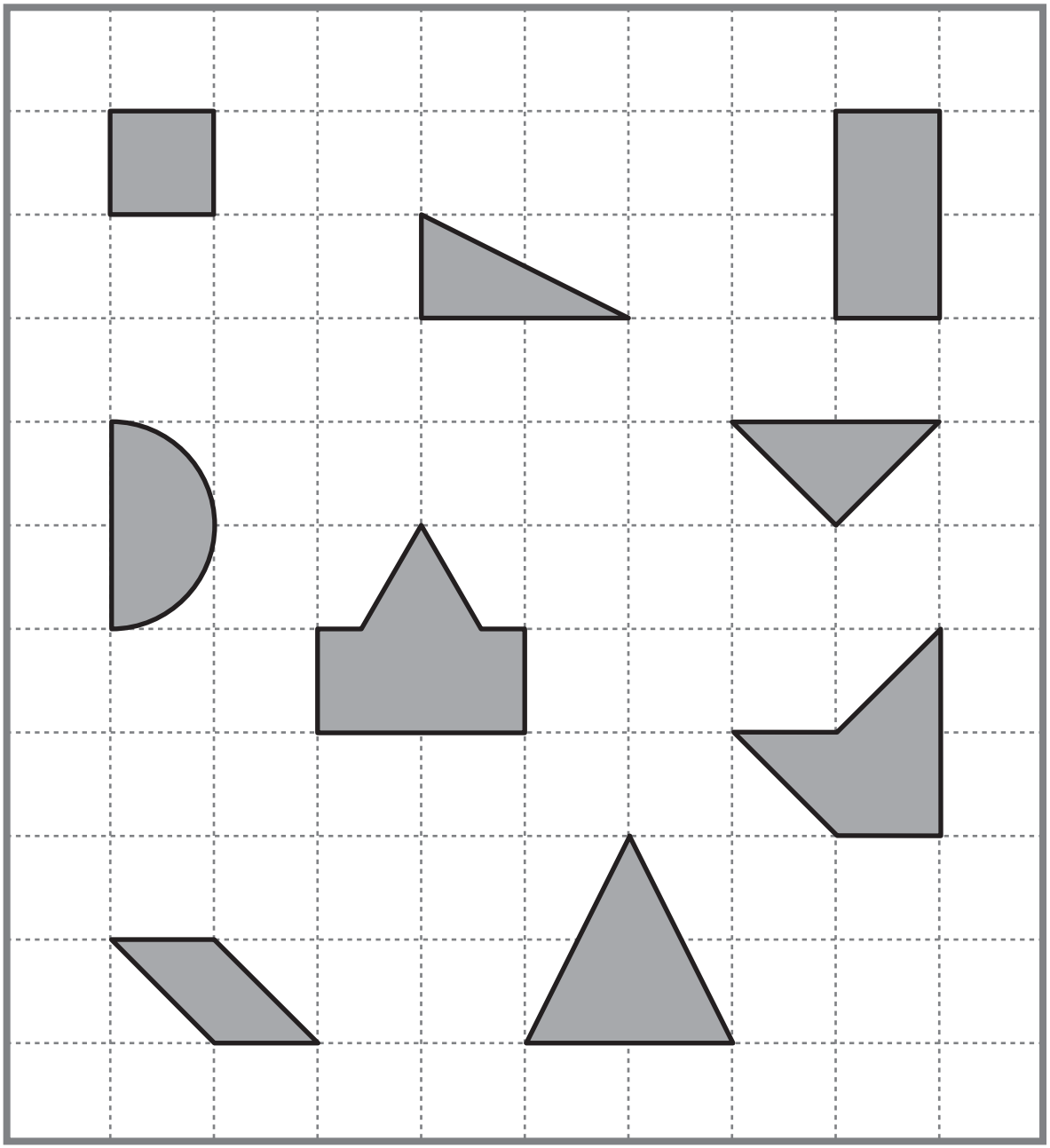

［分野別くりかえし］
さんかくパズルシリーズ・SAMPLE

上のピースを何枚か使って、いろいろな形をつくりました。
このなかで、作ることのできないものがいくつかあります。
それをさがして×をつけましょう。

問題 3

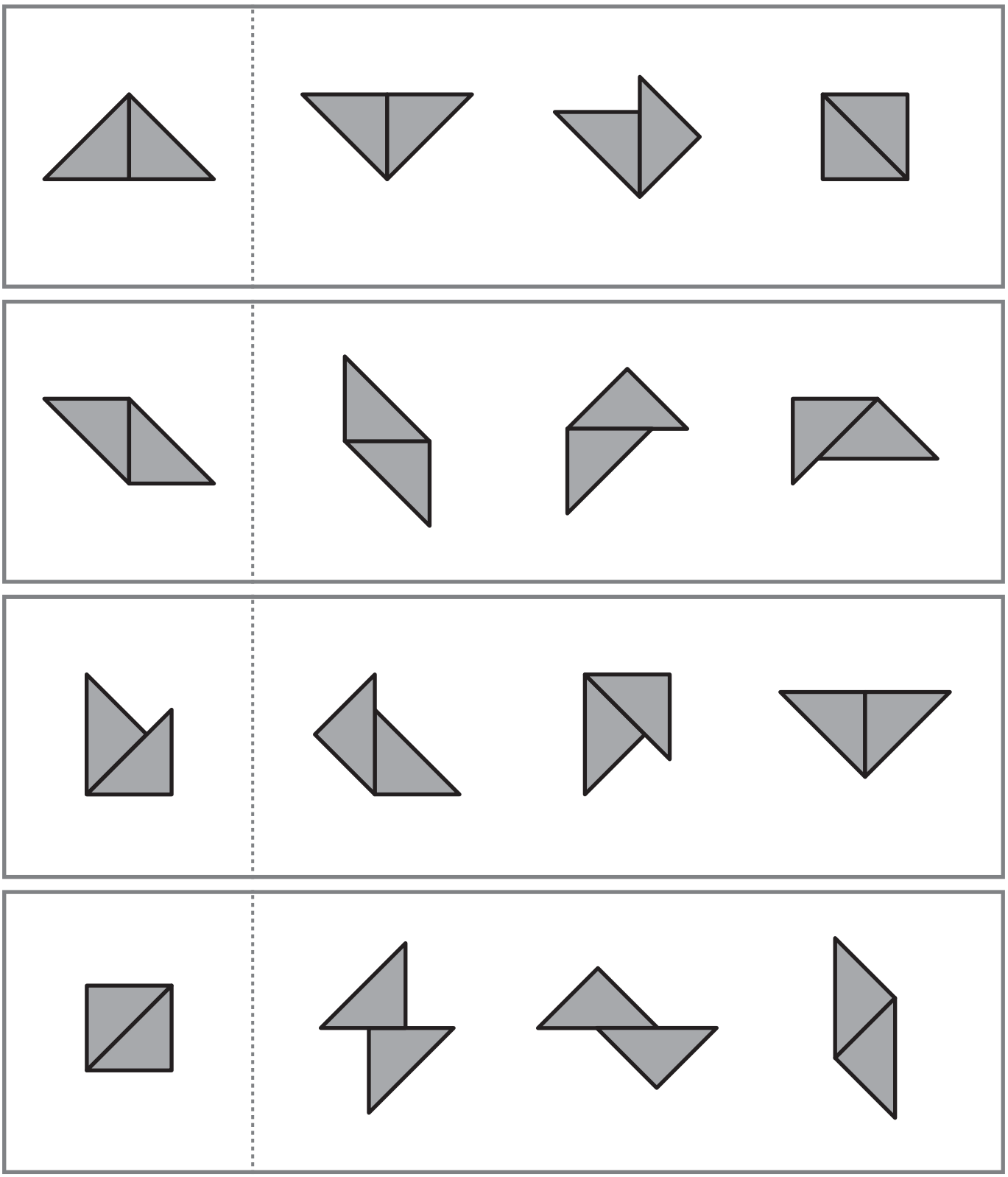

［分野別くりかえし］
さんかくパズルシリーズ・SAMPLE

左はしの形から、ピースを１枚だけ動かしてできる形は、
右にあるもののうちどれですか。

それをさがして◯をつけましょう。

問題 4

［分野別くりかえし］
さんかくパズルシリーズ・SAMPLE

左上のピースを５枚並べて、下にあるような形をそれぞれつくりました。
どのように並べたかわかるように、えんぴつで線をかきいれましょう。

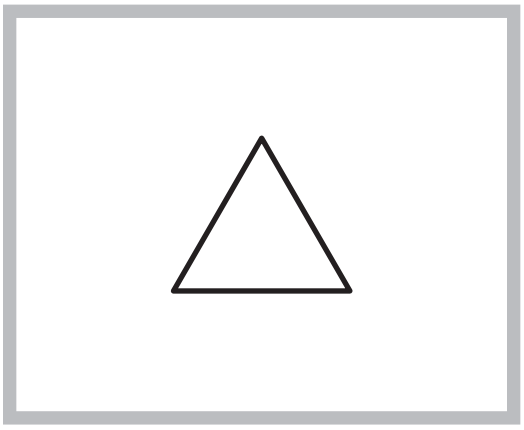

こたえのかきかた

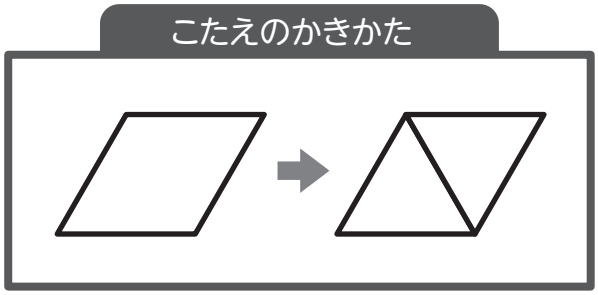

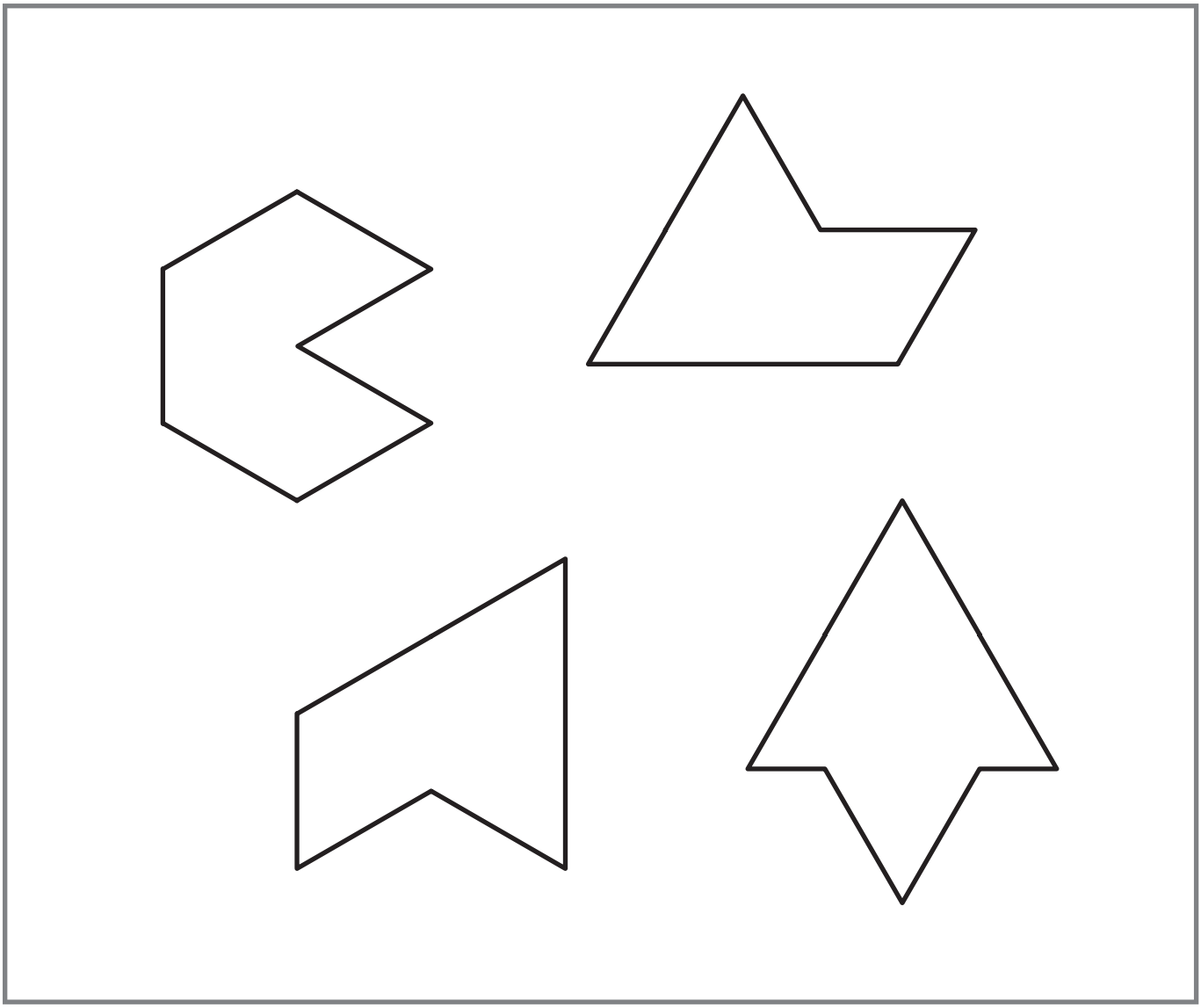

問題 5

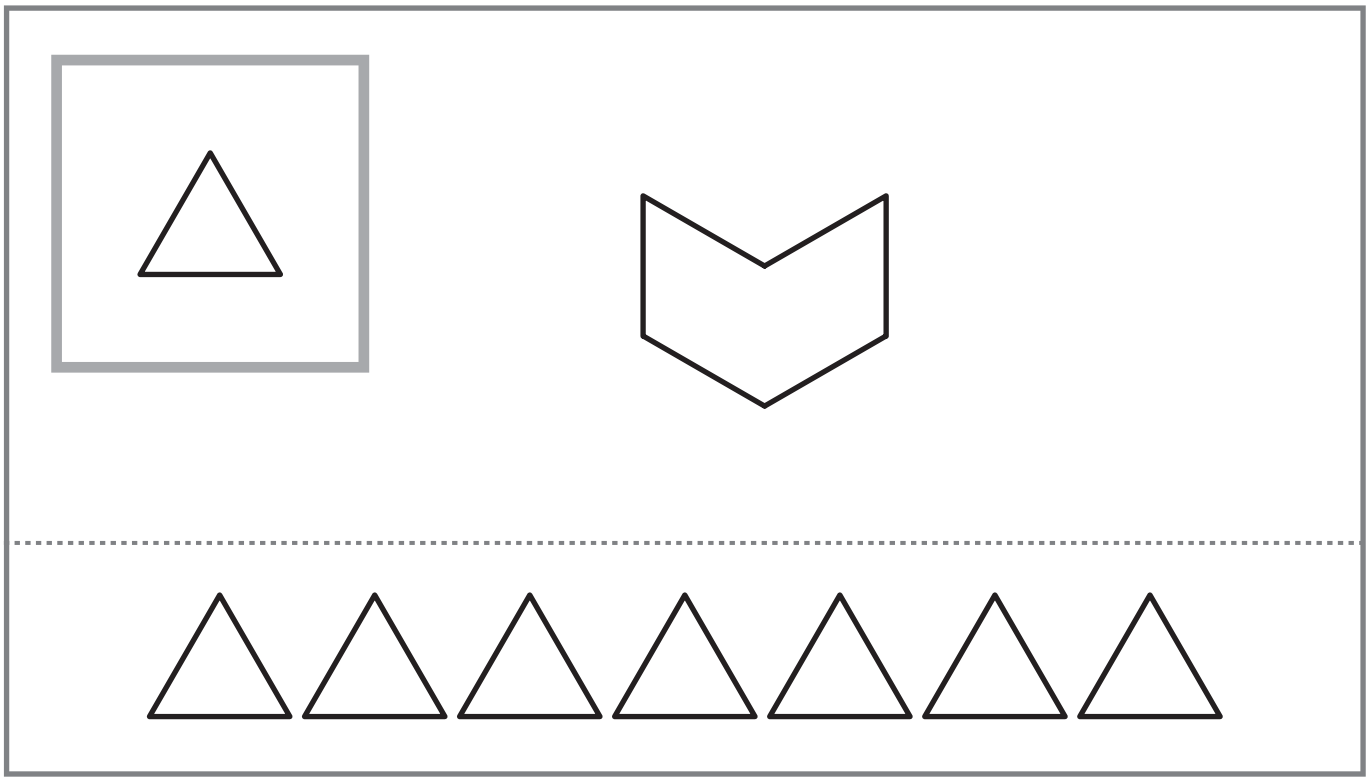

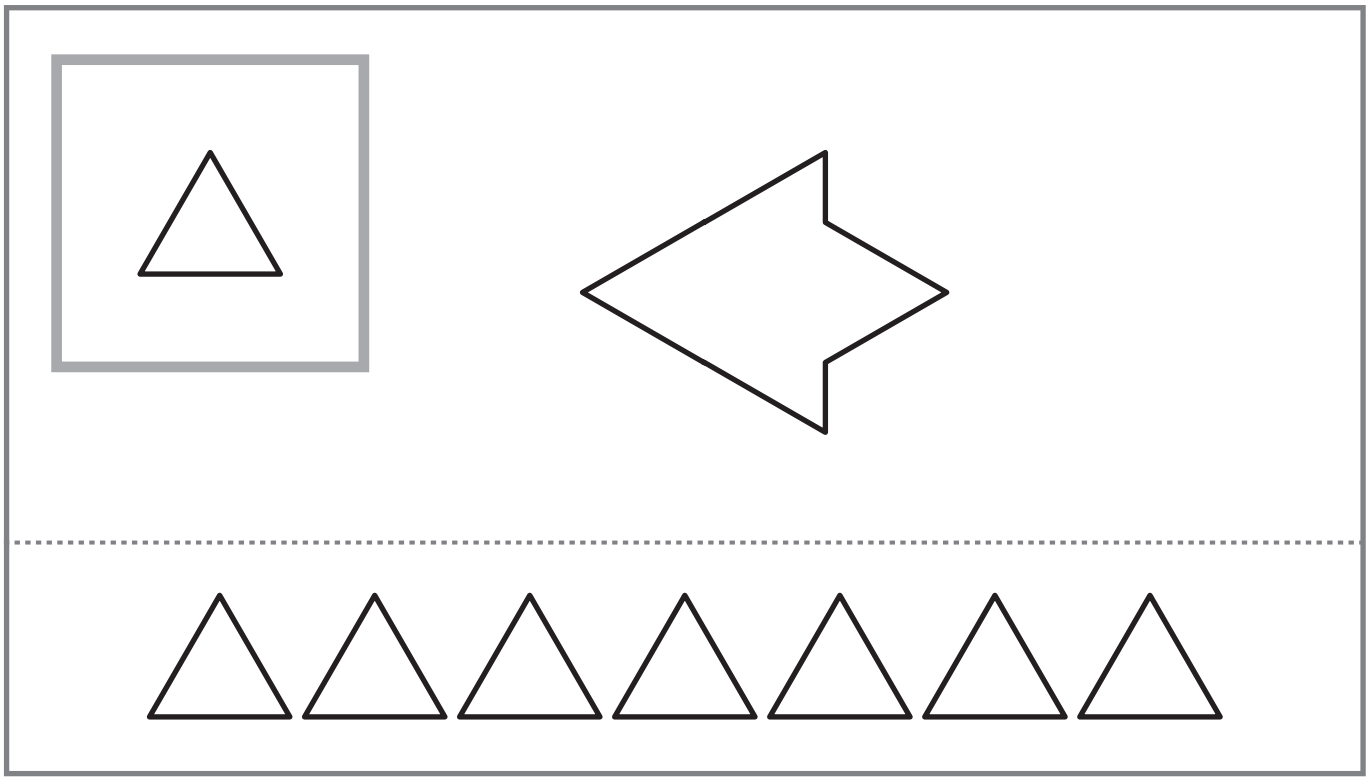

［分野別くりかえし］
さんかくパズルシリーズ・SAMPLE

左上のピースを何枚か使って、右の形をつくりました。
ピースを何枚使っていますか。
その数だけ、下のピースに色をぬりましょう。

問題 6

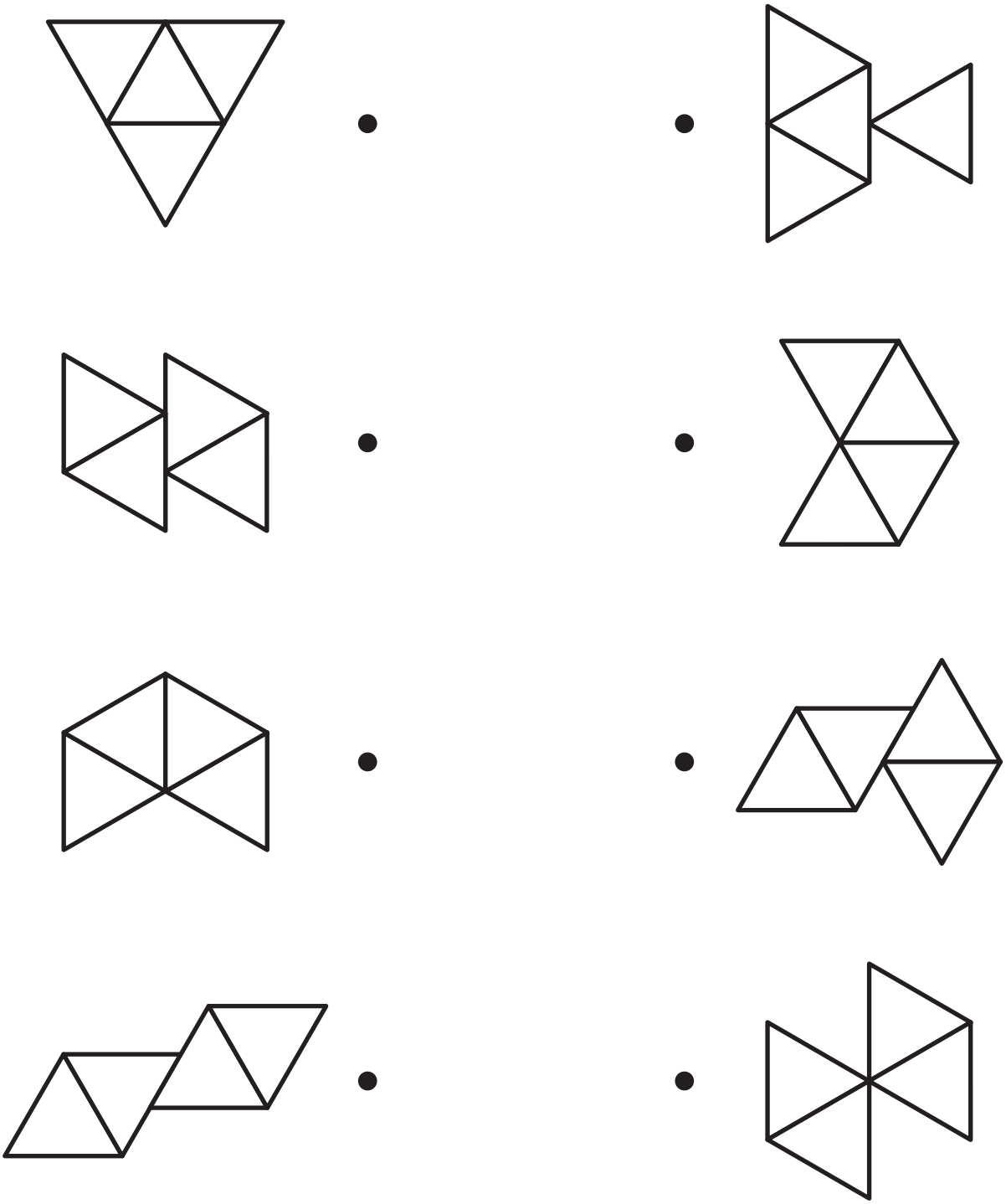

［分野別くりかえし］
さんかくパズルシリーズ・SAMPLE

左の形から、ピースを１枚だけ動かしてできる形を、
右の形からそれぞれ見つけて、線でむすびましょう。

問題 7

［分野別くりかえし］
さんかくパズルシリーズ・SAMPLE

左上のピースを何枚か使って、いろいろな形をつくりました。
どのように並べているのでしょうか。えんぴつで線をかきいれましょう。

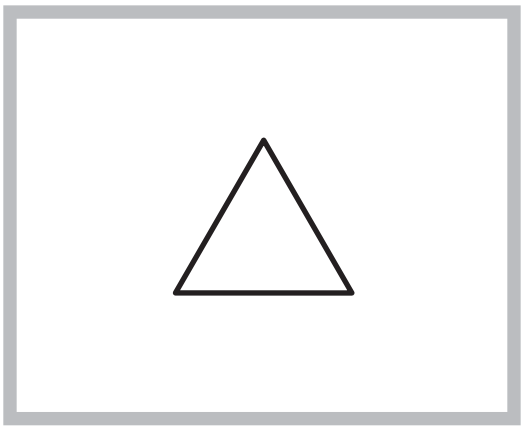

こたえのかきかた

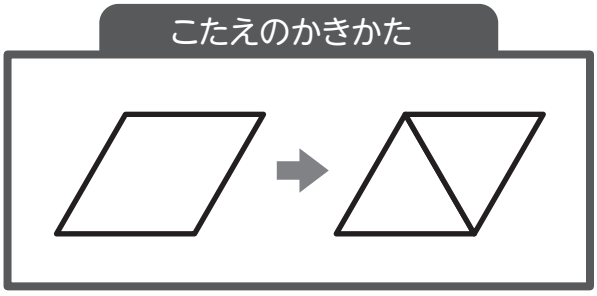

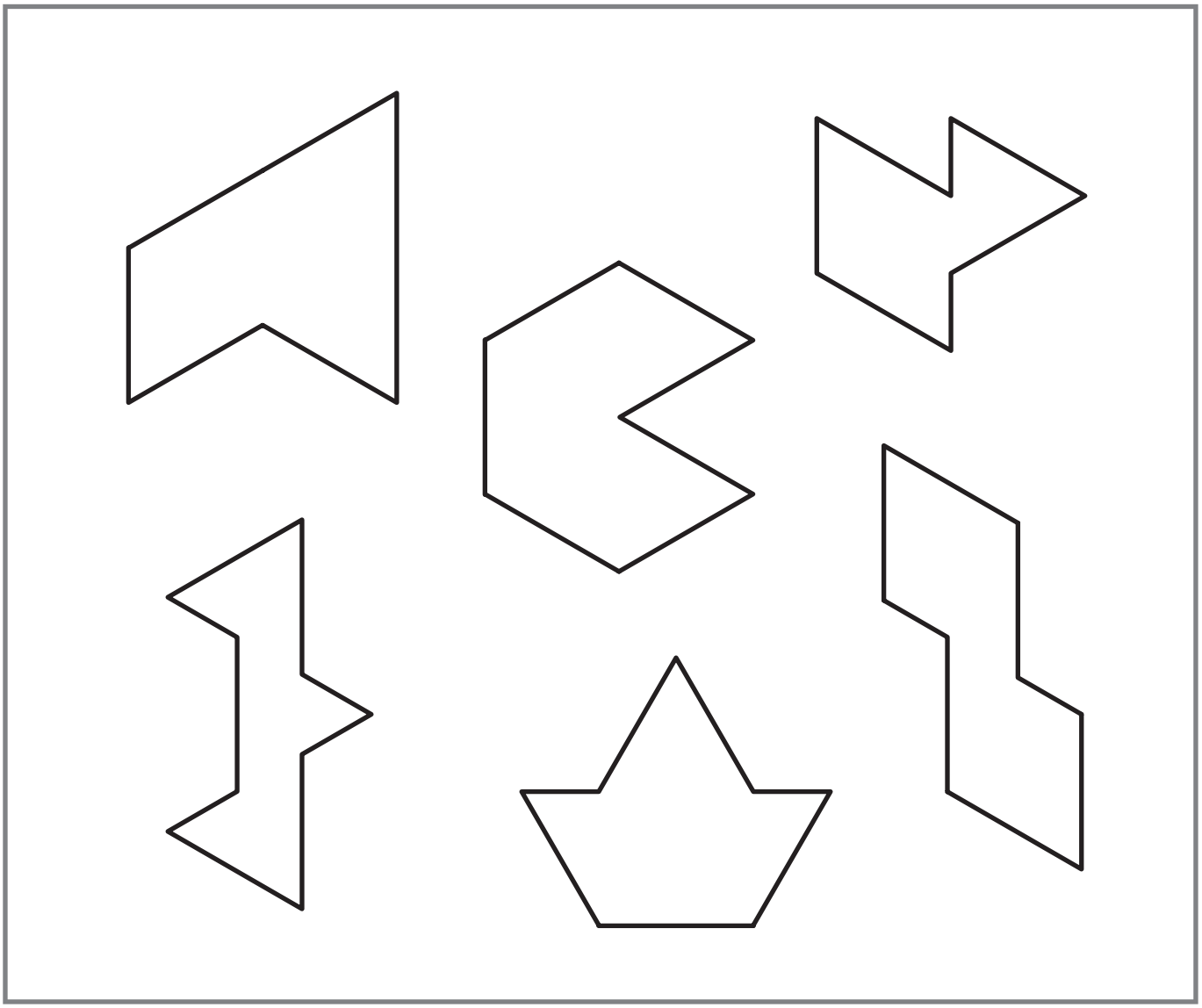

問題 8

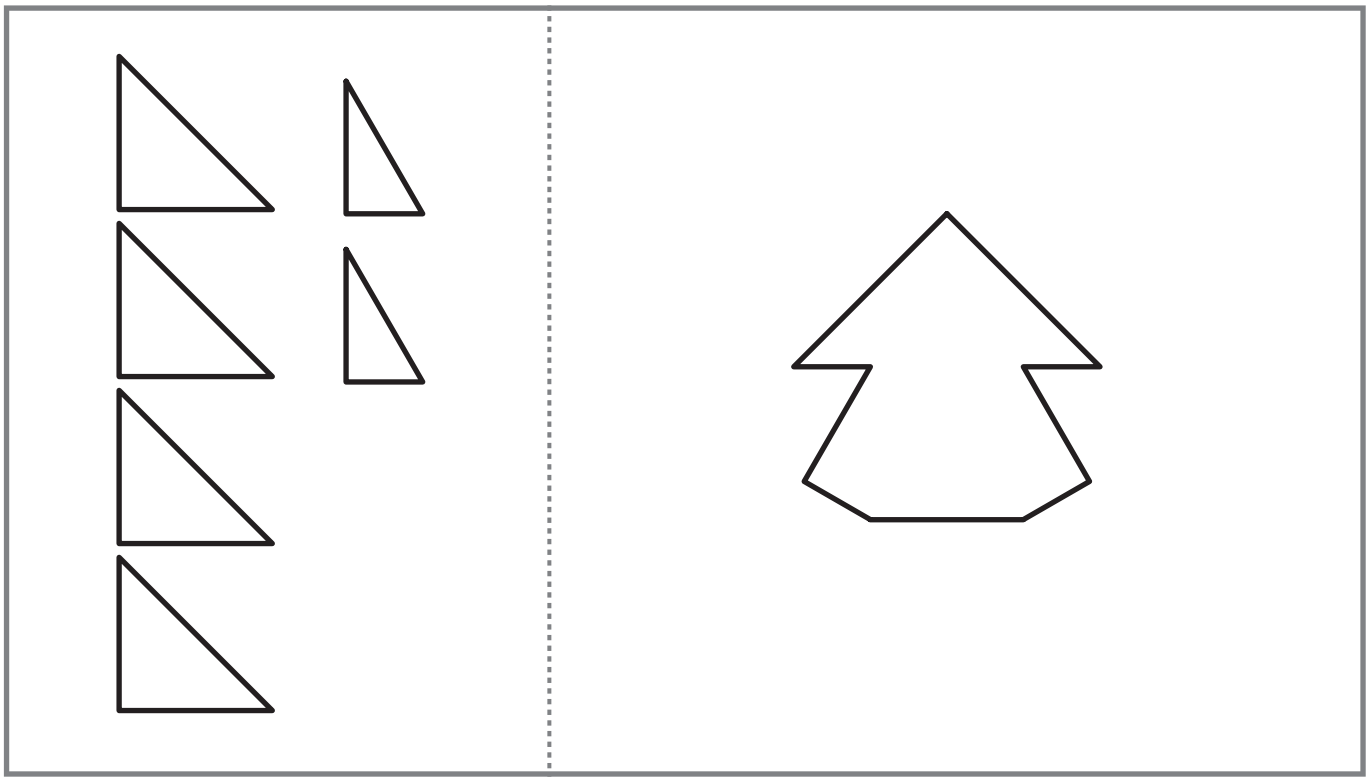

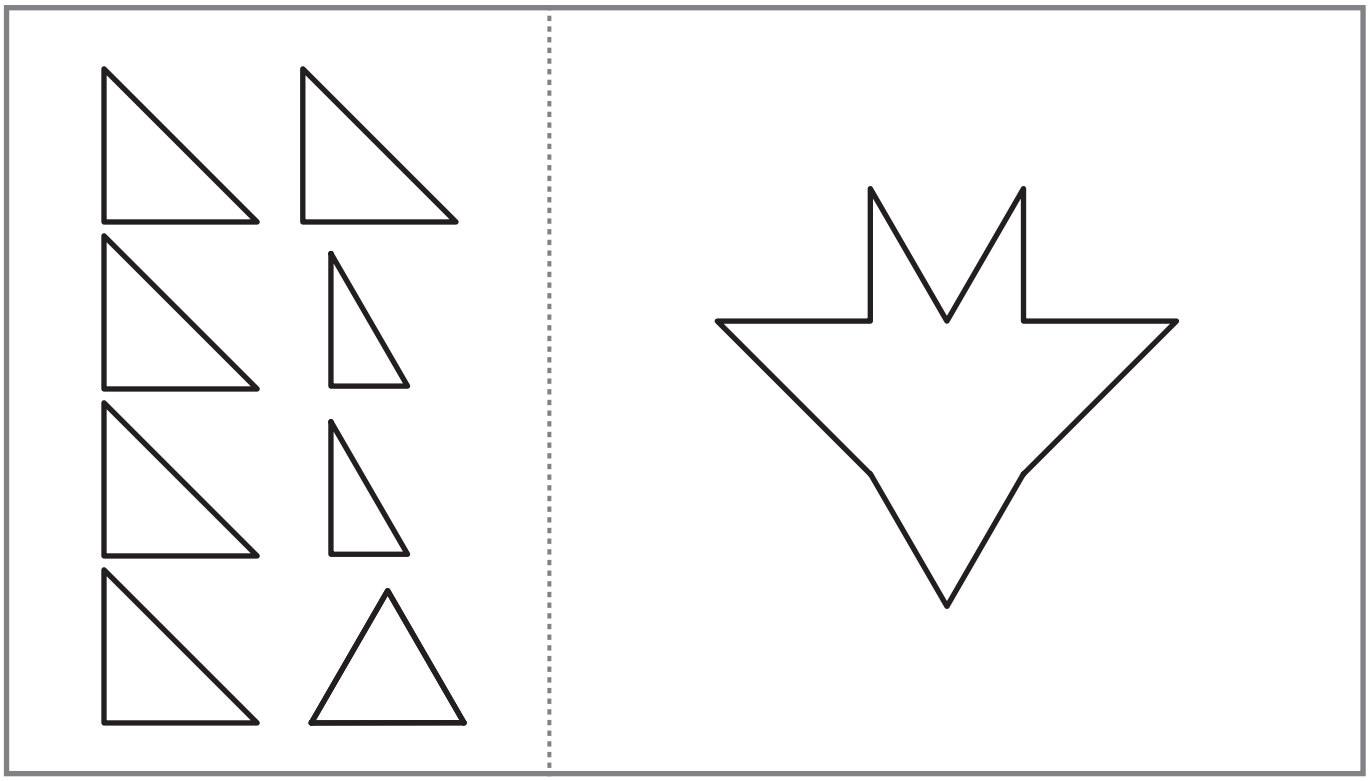

［分野別くりかえし］
さんかくパズルシリーズ・SAMPLE

左のピースをぜんぶ使って、右の形をつくりました。
どのように並べているのでしょうか。えんぴつで線をかきいれましょう。

問題 9

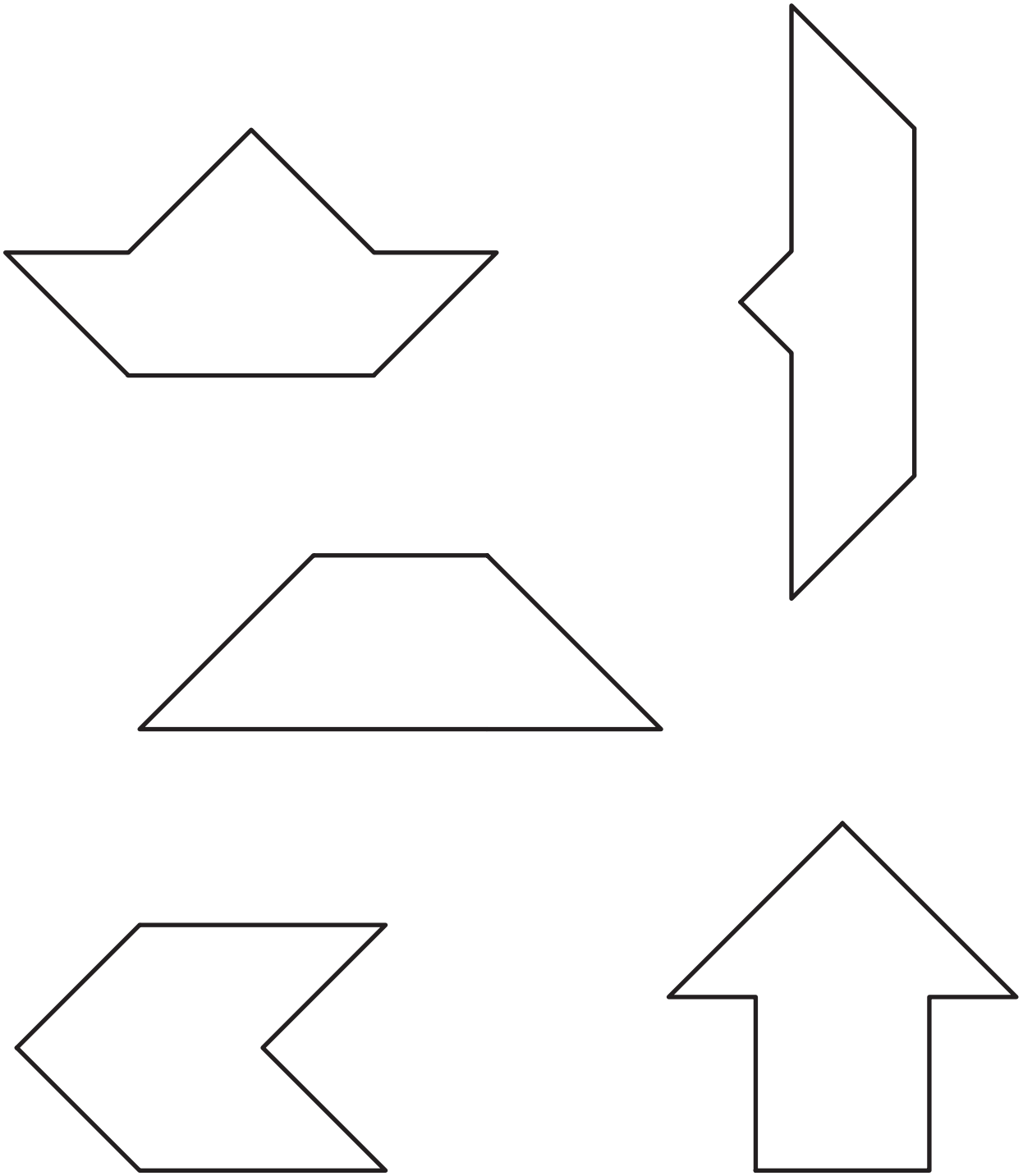

［分野別くりかえし］
さんかくパズルシリーズ・SAMPLE

ここにある形は、同じピースを４つ並べてつくっています。
どのように並べているのでしょうか。えんぴつで線をかきいれましょう。

問題 1

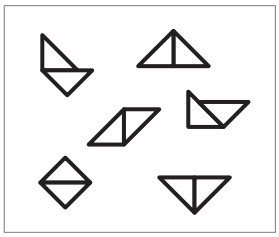

問題 2

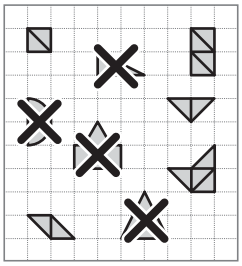

(図の中の線は考え方)

問題 3

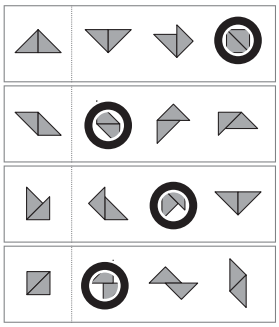

問題 4

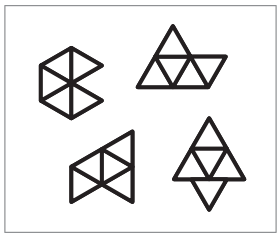

問題 5

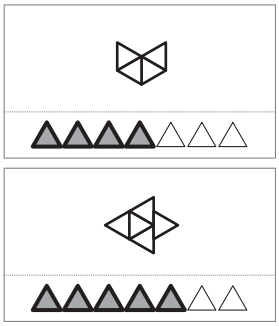

(図の中の線は考え方)

問題 6

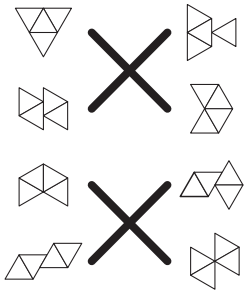

問題 7

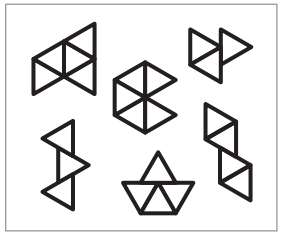

問題 8

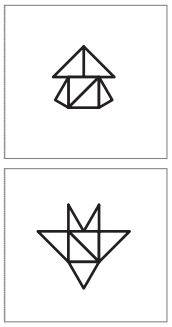

問題 9

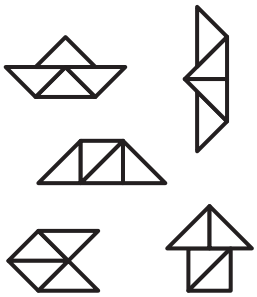

※解答例は簡略表記のため、わかりやすく大きめに表記しています。
※ピースの並べ方は、ここに記載している以外にも正解がある場合があります。

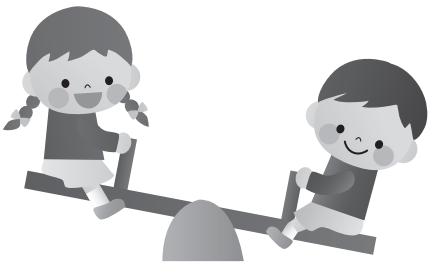

もっとやろう！
製品版のご購入はこちら
のびラボ！
https://nobilabo.com

よろしければ facebook にいいね！をお願いします
http://www.facebook.com/nobilabo